CM4: Connaitre les compléments à 5

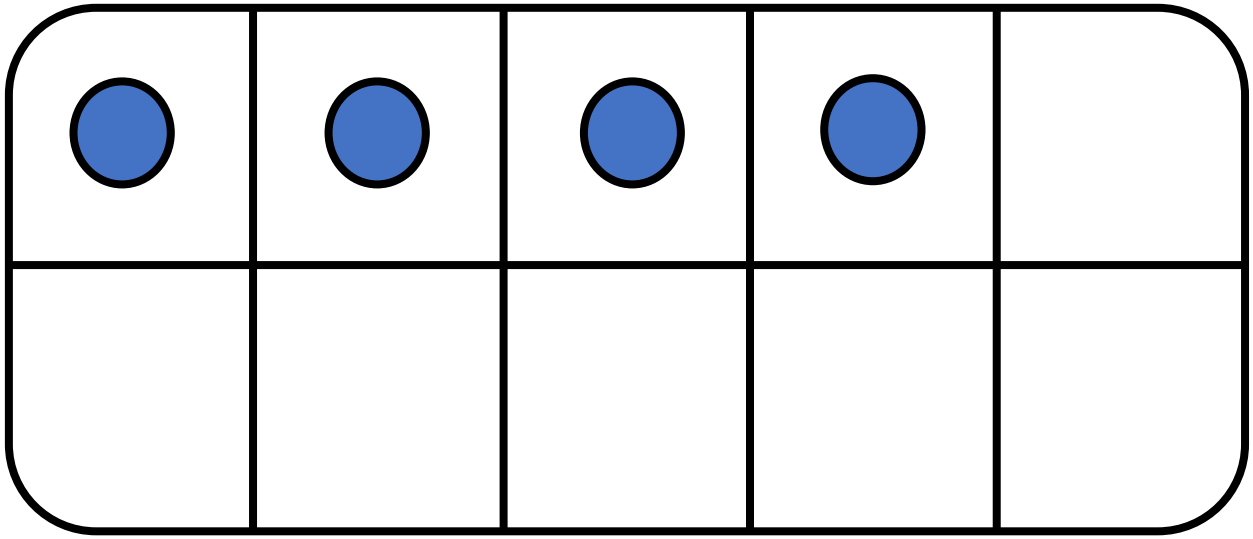

Combien manque-t-il pour faire 5 ?

4 + _____ = 5

CM4: Connaitre les compléments à 5

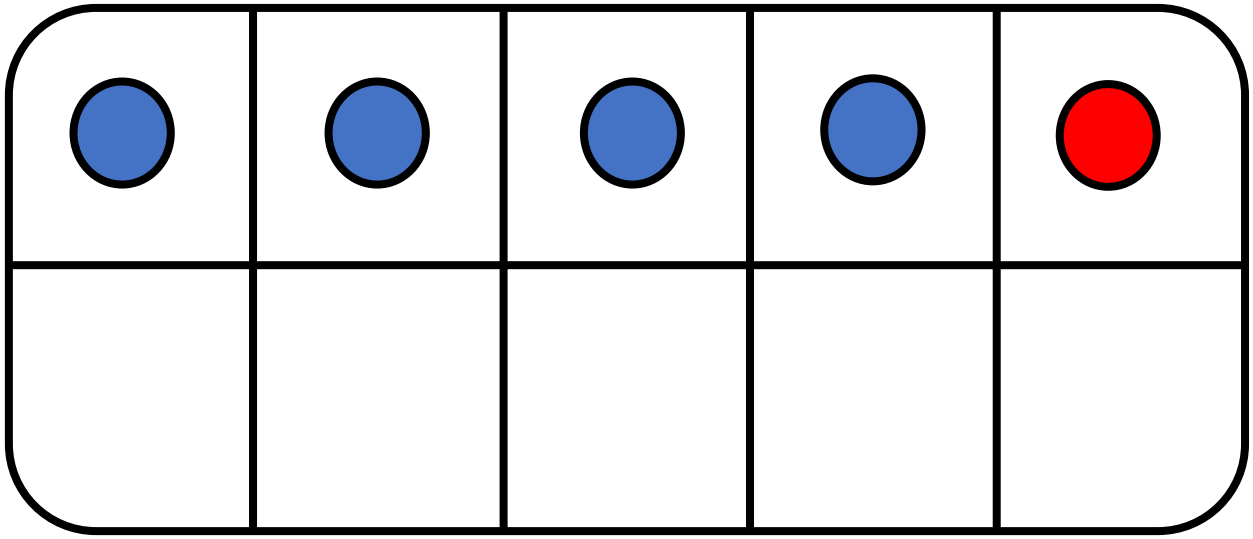

Combien manque-t-il pour faire 5 ?

4 + _____ = 5

CM4: Connaitre les compléments à 5

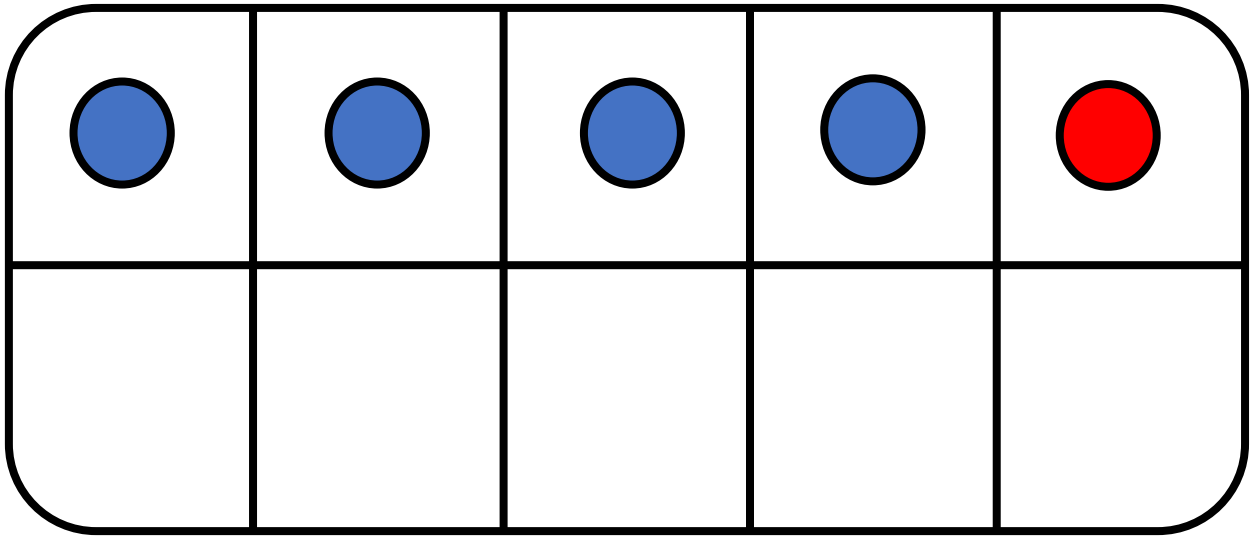

Combien manque-t-il pour faire 5 ?

4 + _____ = 5

1

CM4: Connaitre les compléments à 5

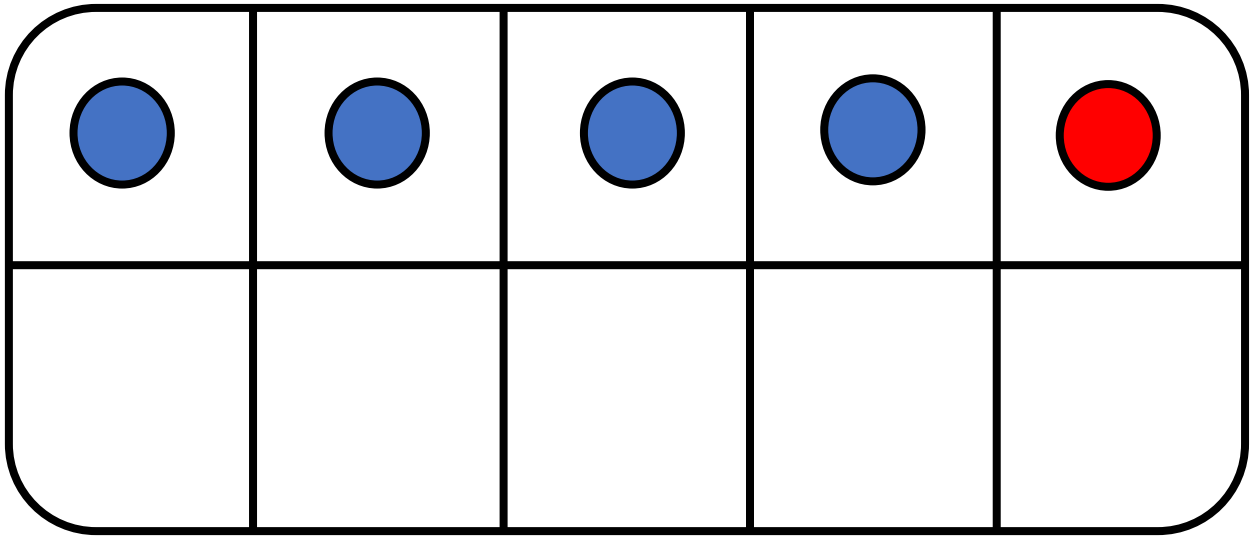

Combien manque-t-il pour faire 5 ?

4 + 1 = 5

1

CM4: Connaitre les compléments à 5

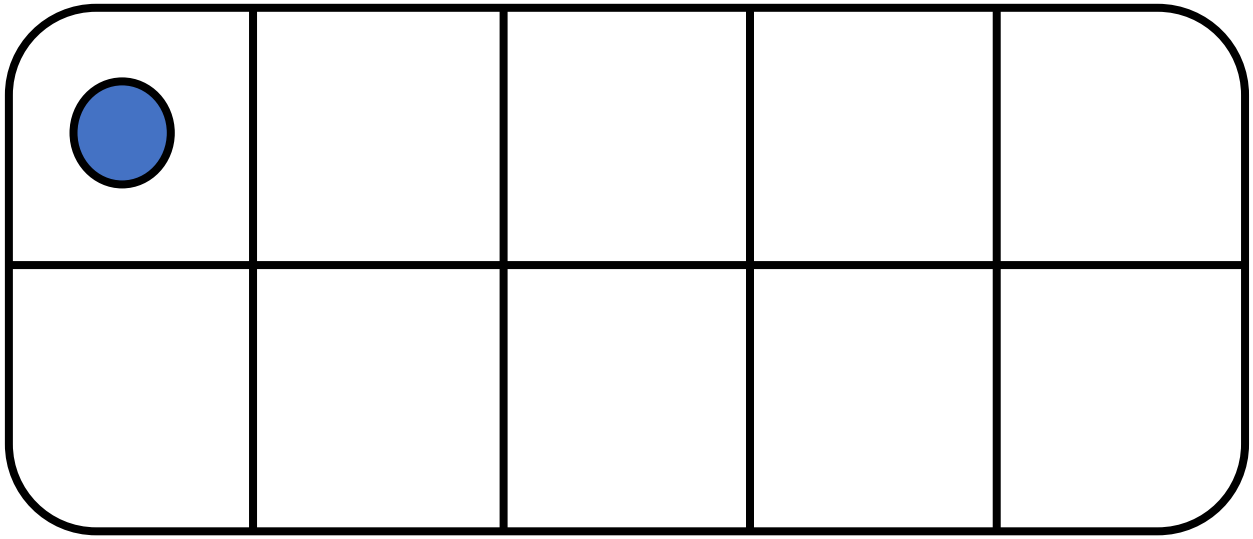

Combien manque-t-il pour faire 5 ?

1 + _____ = 5

CM4: Connaitre les compléments à 5

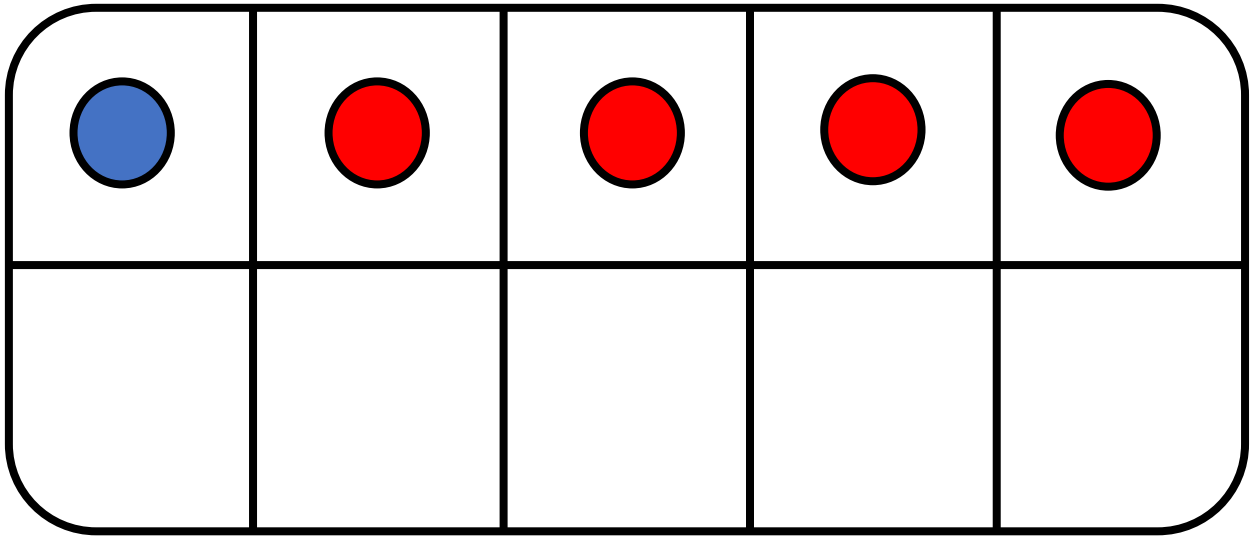

Combien manque-t-il pour faire 5 ?

1 + _____ = 5

CM4: Connaitre les compléments à 5

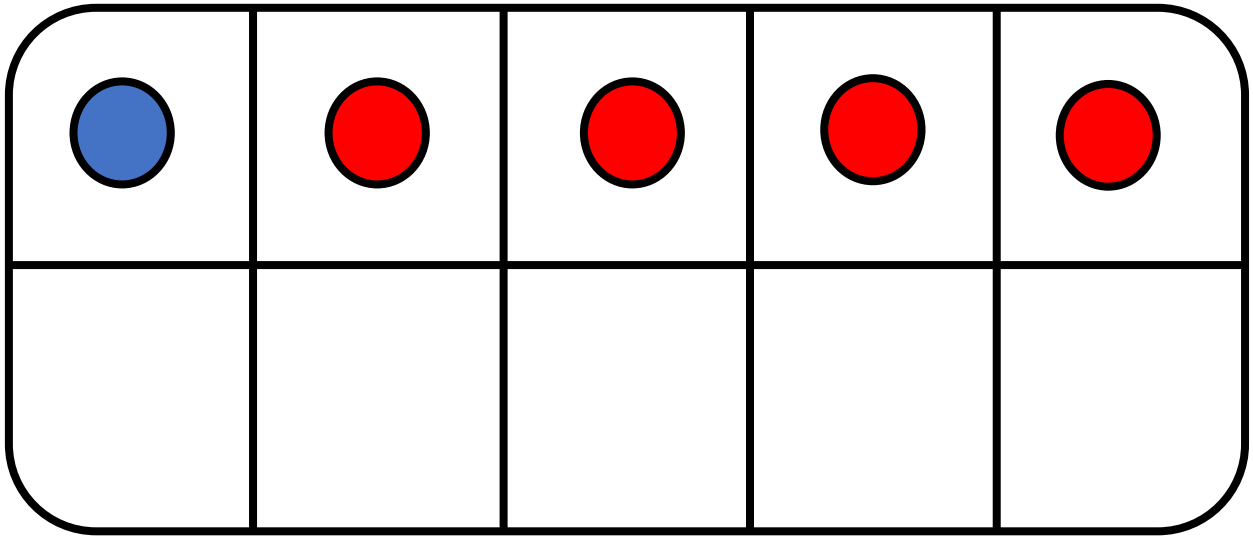

Combien manque-t-il pour faire 5 ?

1 + _____ = 5

4

CM4: Connaitre les compléments à 5

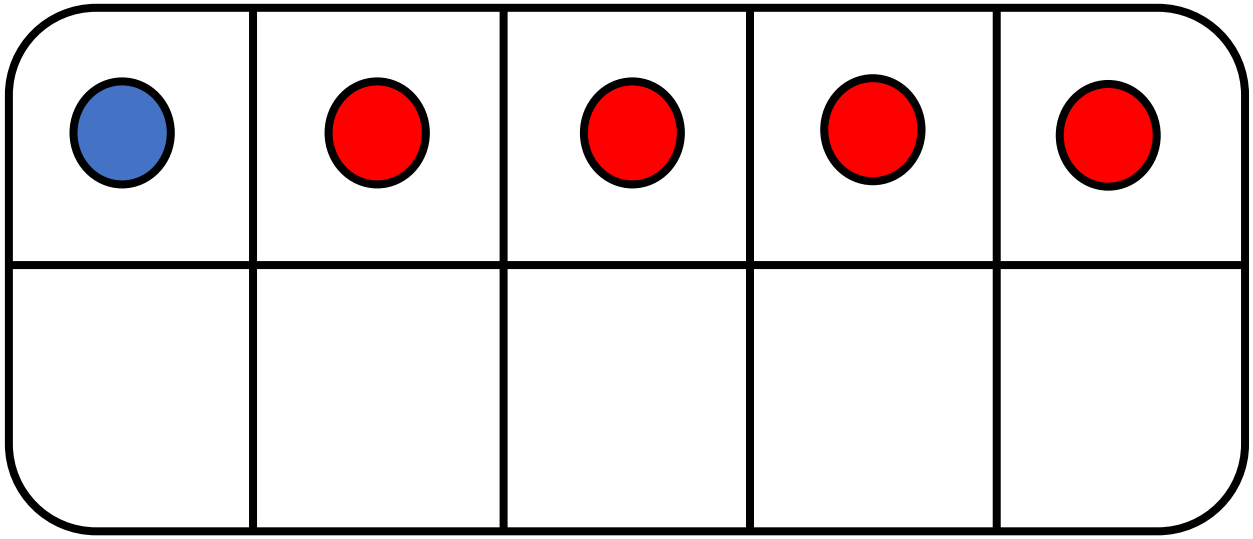

Combien manque-t-il pour faire 5 ?

1 + 4 = 5

4

CM4: Connaitre les compléments à 5

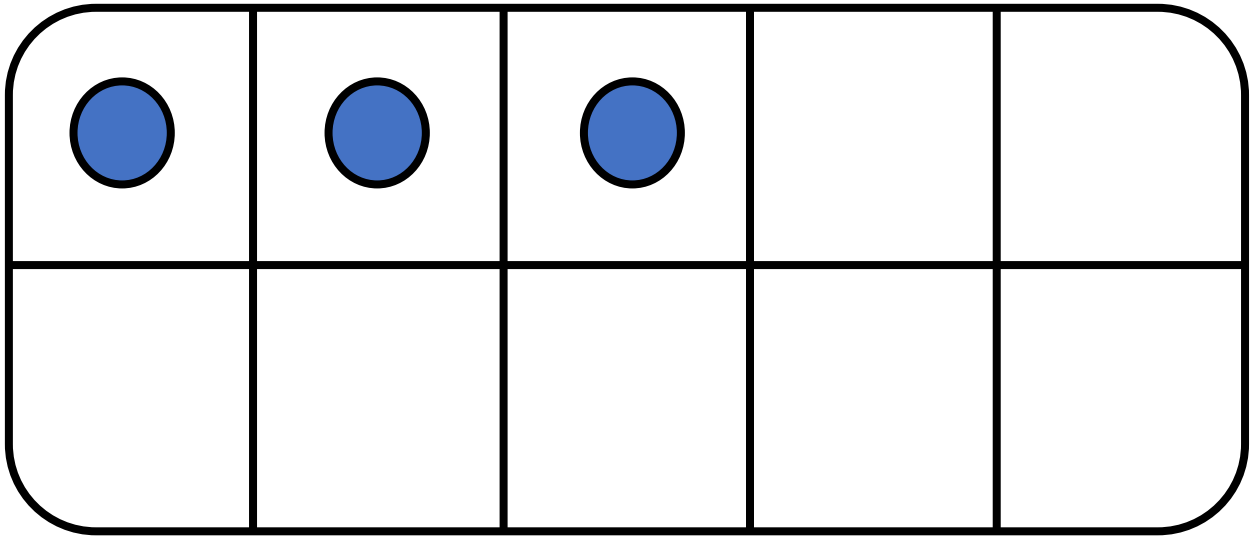

Combien manque-t-il pour faire 5 ?

3 + _____ = 5

CM4: Connaitre les compléments à 5

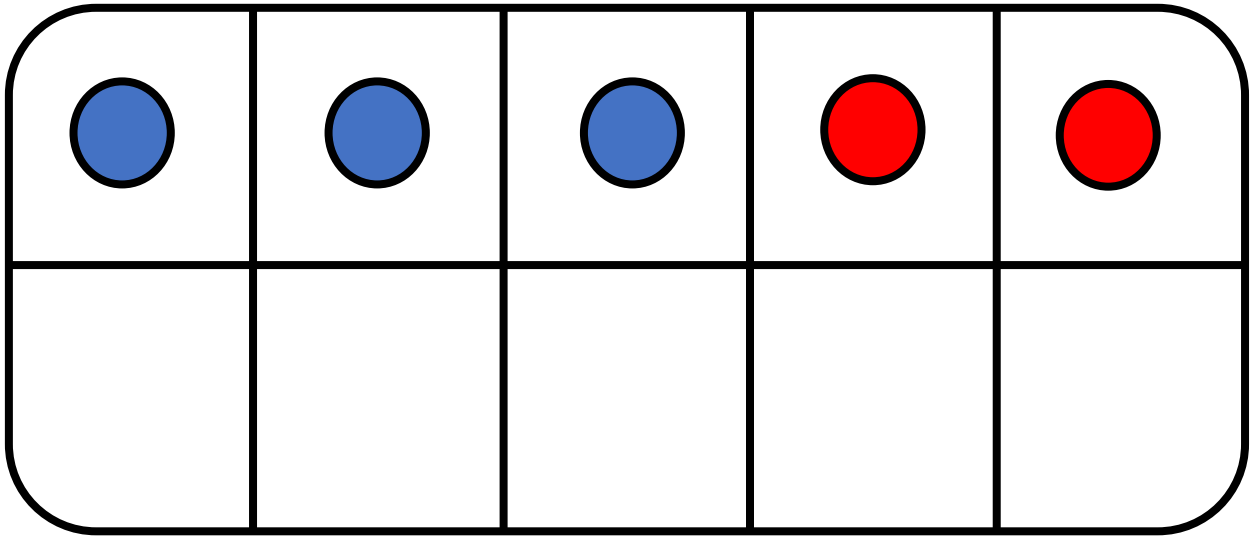

Combien manque-t-il pour faire 5 ?

3 + _____ = 5

CM4: Connaitre les compléments à 5

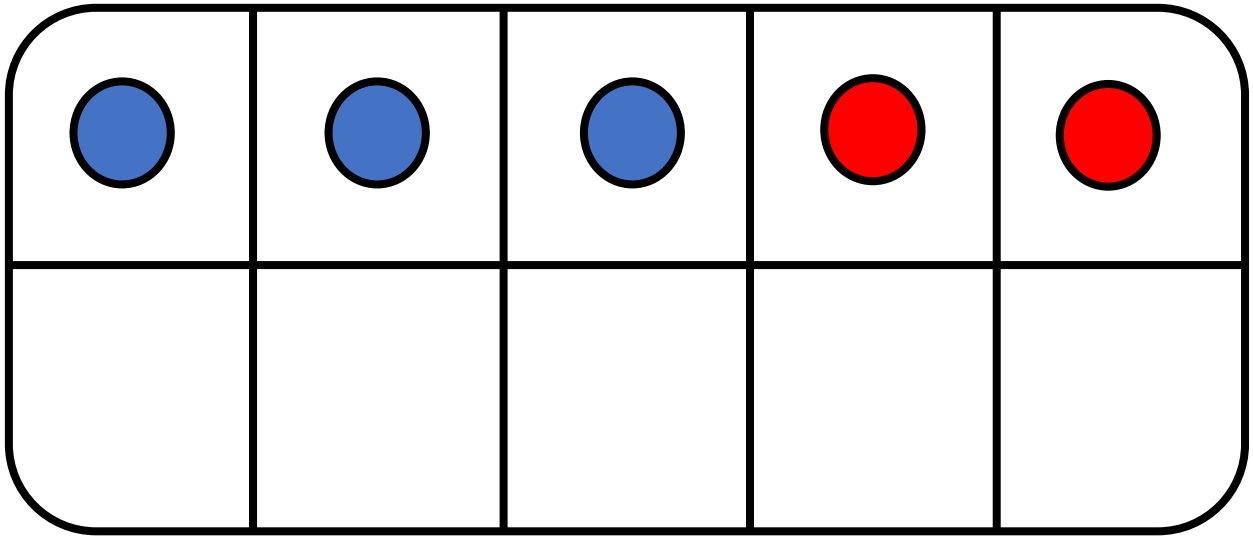

Combien manque-t-il pour faire 5 ?

3 + _____ = 5

2

CM4: Connaitre les compléments à 5

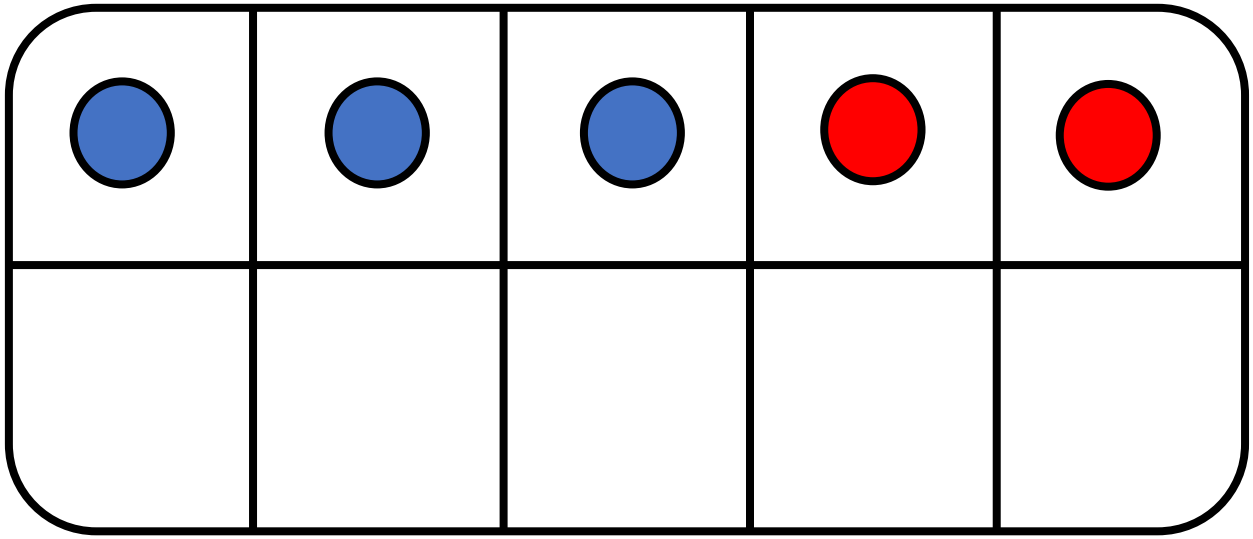

Combien manque-t-il pour faire 5 ?

3 + 2 = 5

2

CM4: Connaitre les compléments à 5

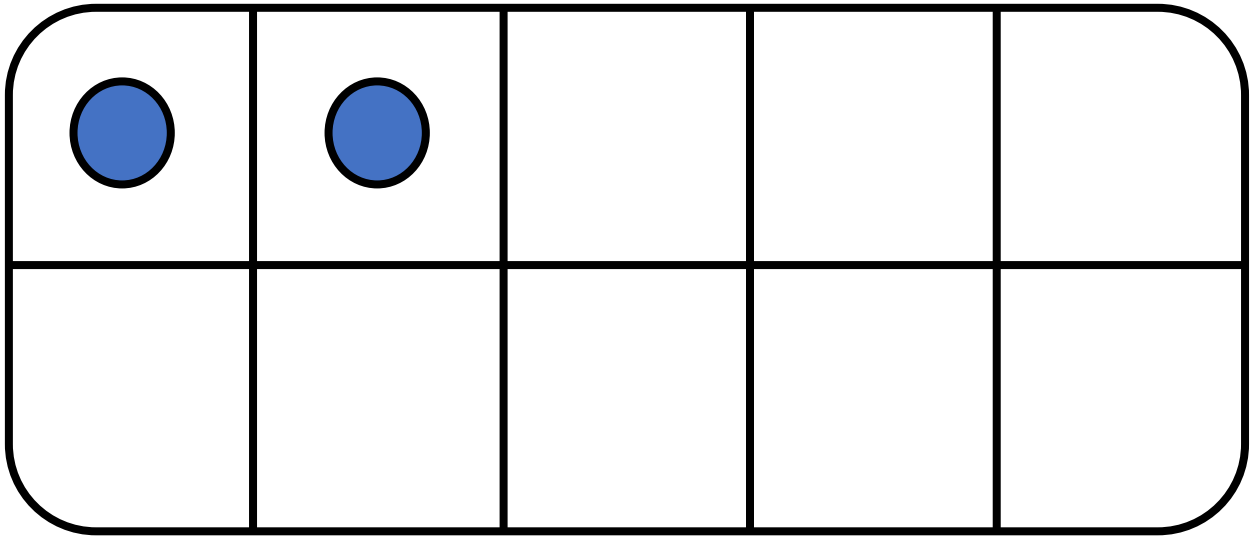

Combien manque-t-il pour faire 5 ?

2 + _____ = 5

CM4: Connaitre les compléments à 5

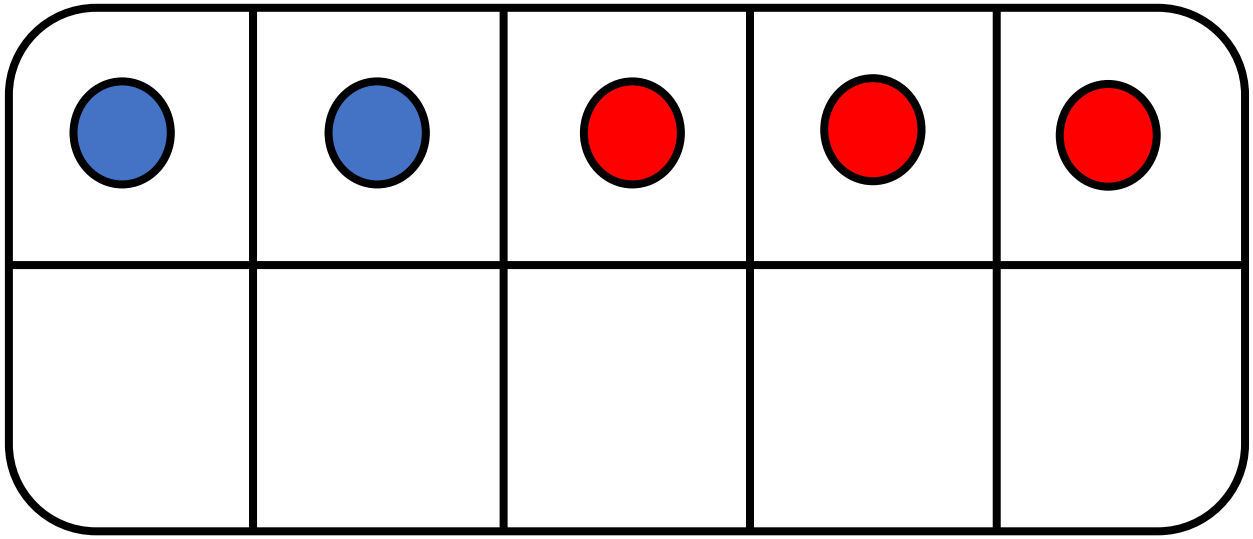

Combien manque-t-il pour faire 5 ?

2 + _____ = 5

CM4: Connaitre les compléments à 5

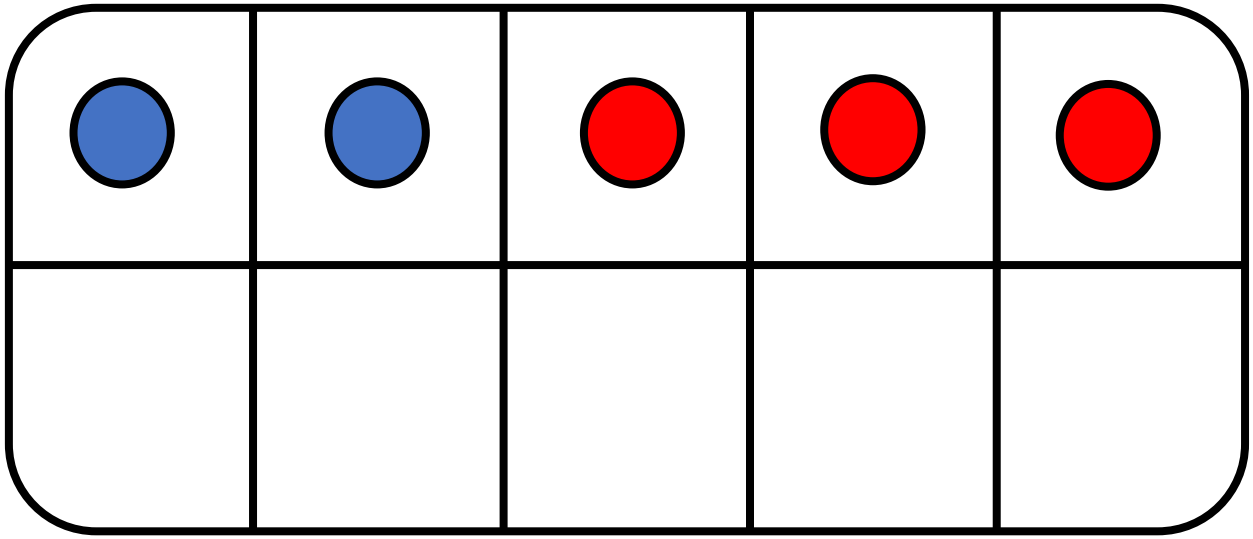

Combien manque-t-il pour faire 5 ?

2 + _____ = 5

3

CM4: Connaitre les compléments à 5

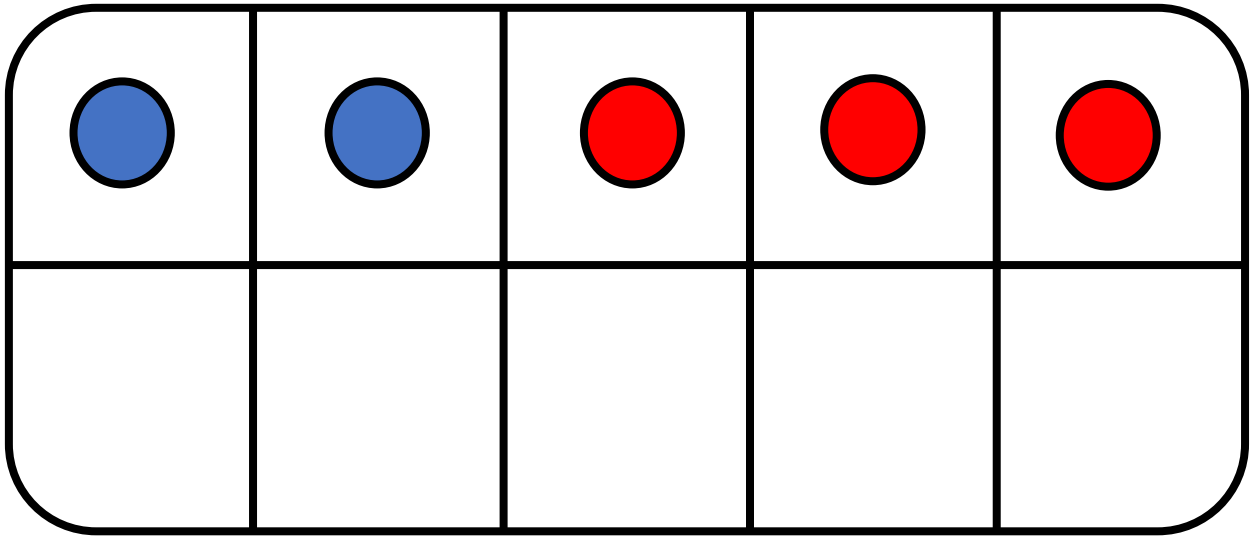

Combien manque-t-il pour faire 5 ?

2 + 3 = 5

3

CM4: Connaitre les compléments à 5

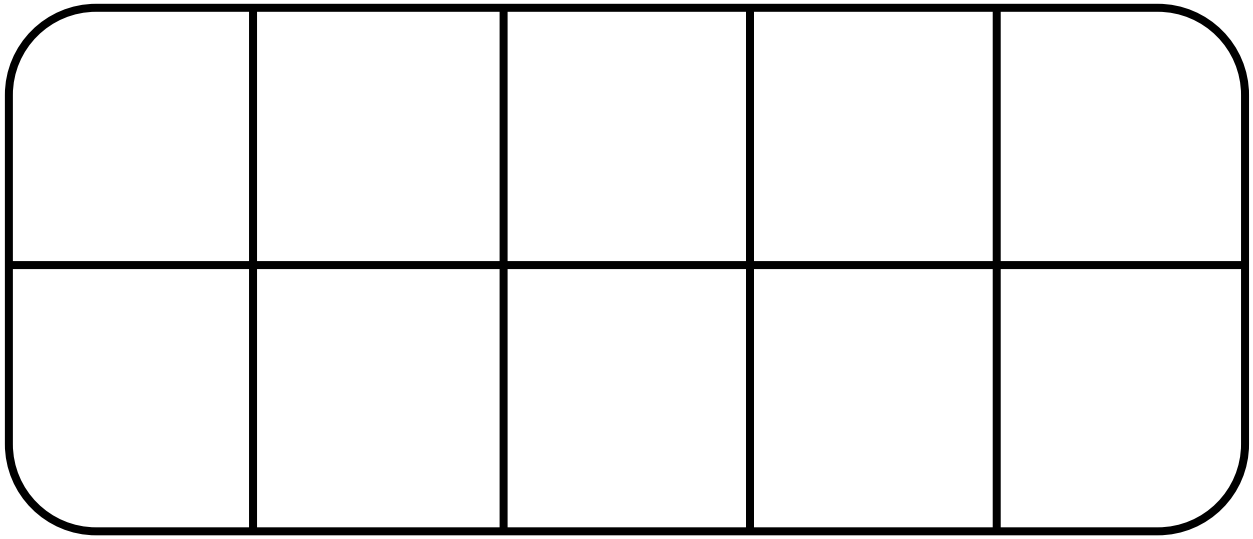

Combien manque-t-il pour faire 5 ?

0 + _____ = 5

CM4: Connaitre les compléments à 5

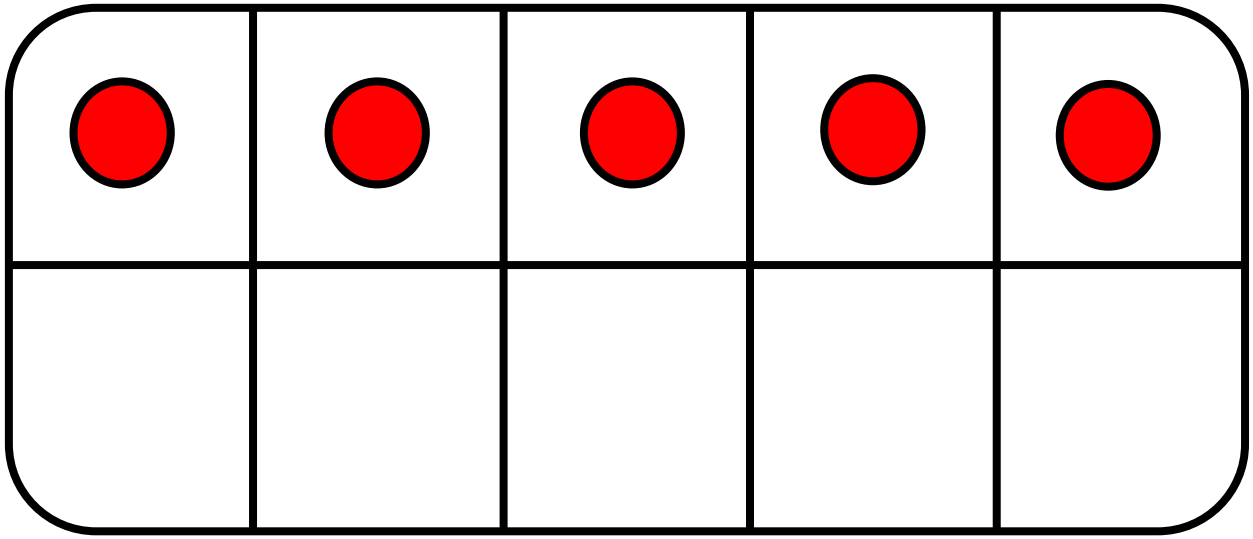

Combien manque-t-il pour faire 5 ?

0 + _____ = 5

CM4: Connaitre les compléments à 5

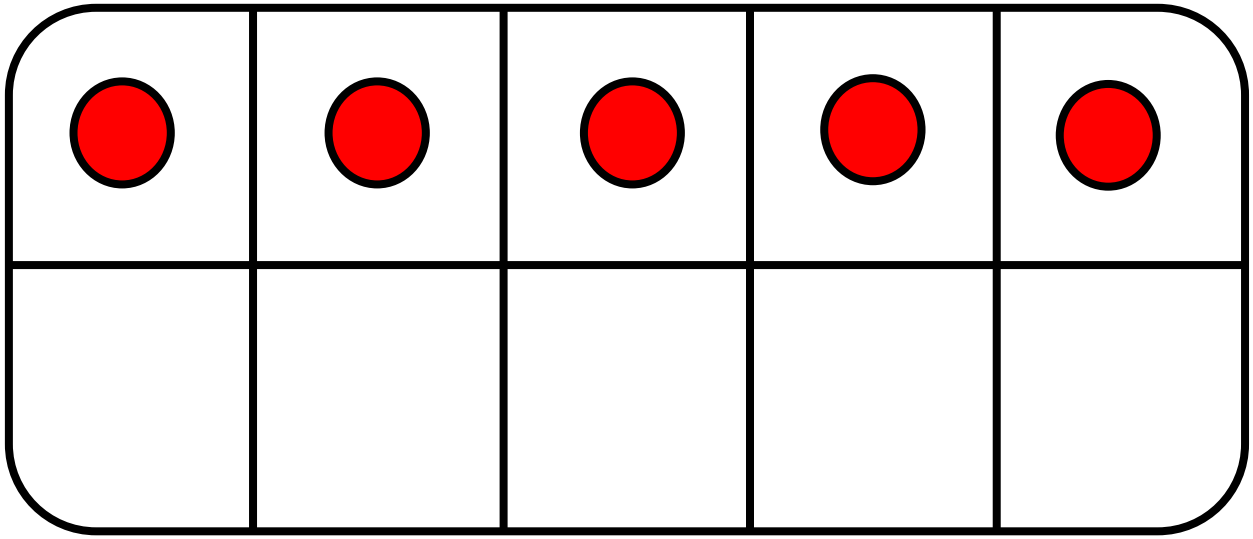

Combien manque-t-il pour faire 5 ?

0 + _____ = 5

5

CM4: Connaitre les compléments à 5

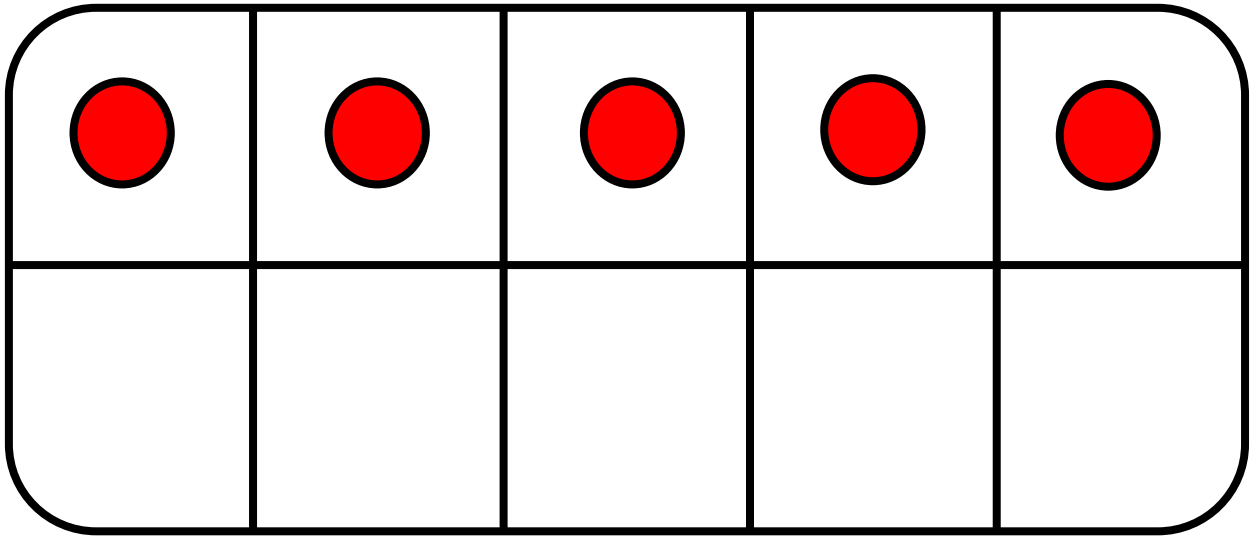

Combien manque-t-il pour faire 5 ?

0 + 5 = 5

5

CM4: Connaitre les compléments à 5

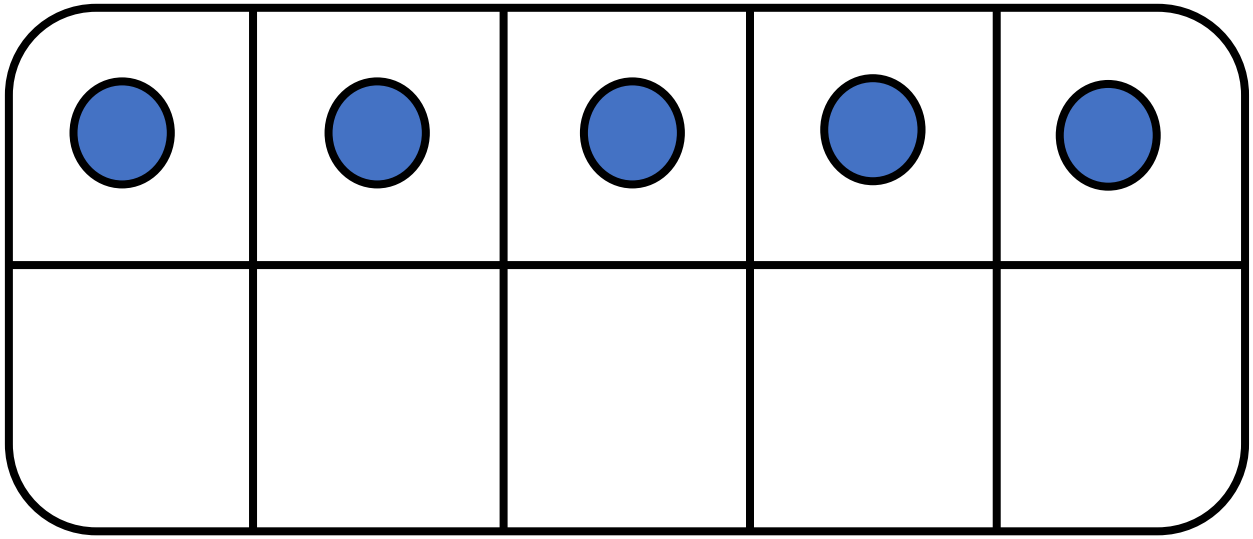

Combien manque-t-il pour faire 5 ?

5 + _____ = 5

CM4: Connaitre les compléments à 5

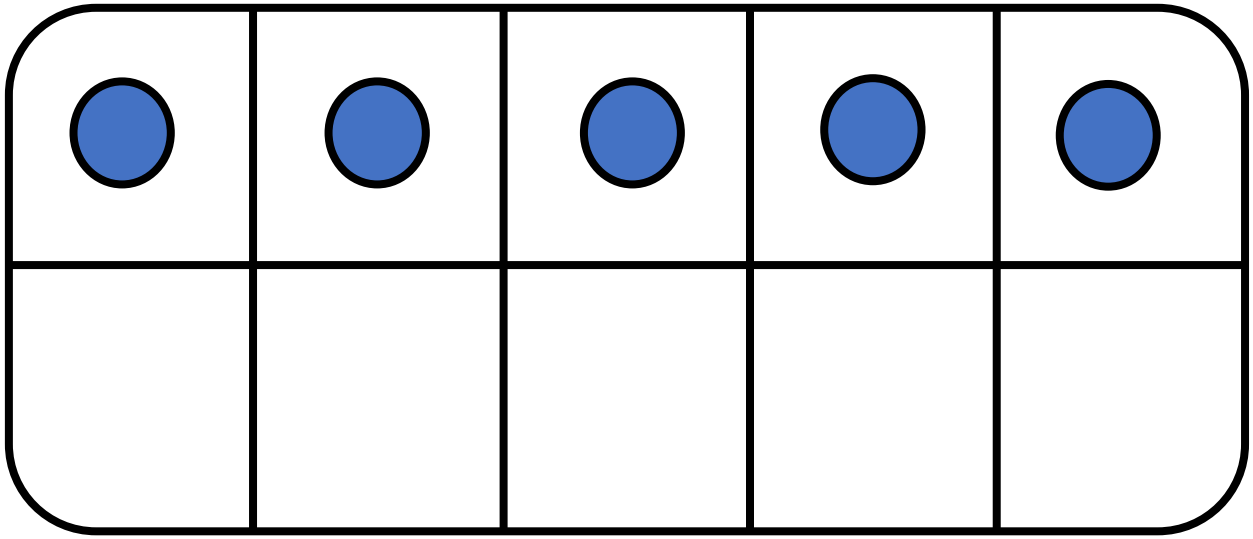

Combien manque-t-il pour faire 5 ?

5 + _____ = 5

0

CM4: Connaitre les compléments à 5

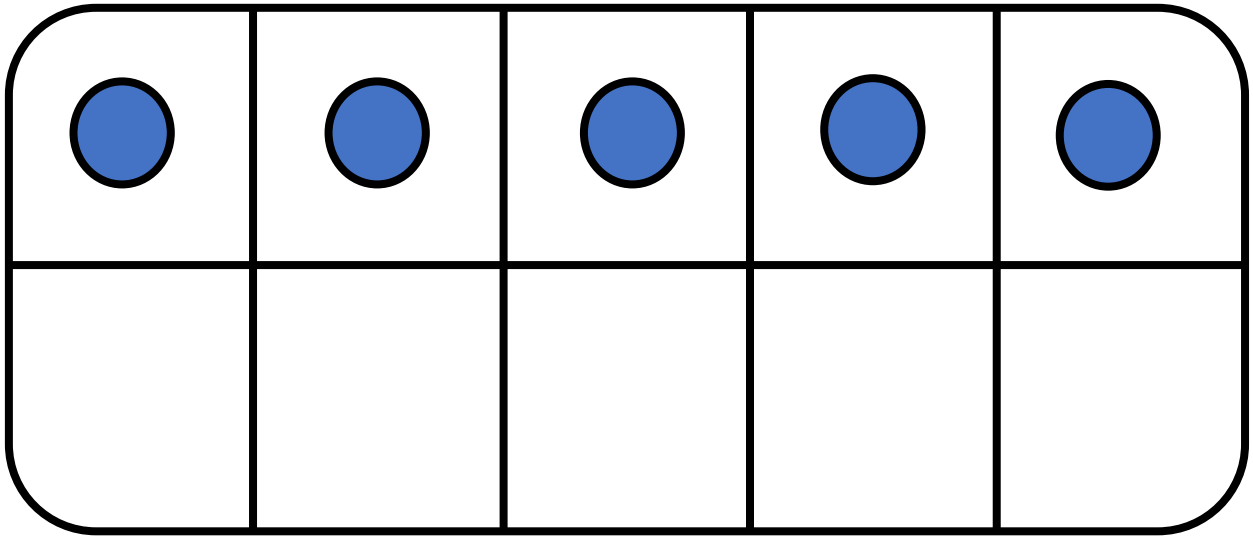

Combien manque-t-il pour faire 5 ?

5 + 0 = 5

0

CM4: Connaitre les compléments à 5

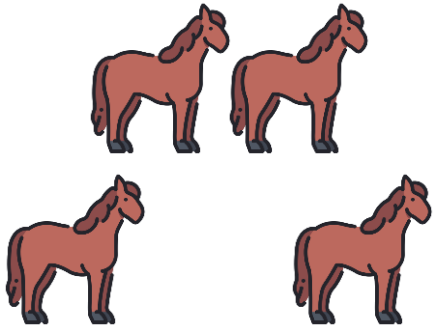

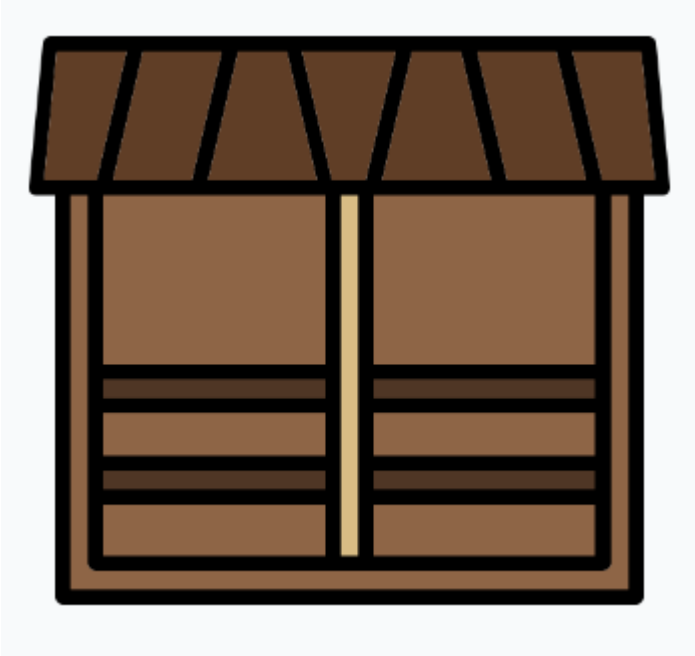

Il y a 5 chevaux en tout. Combien sont dans l'écurie ?

4 + _____ = 5

CM4: Connaitre les compléments à 5

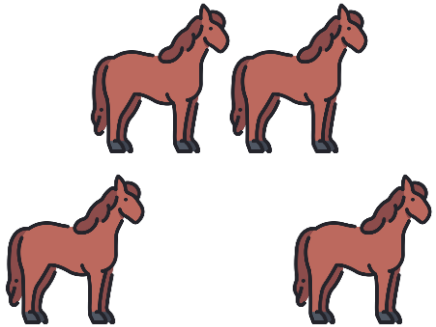

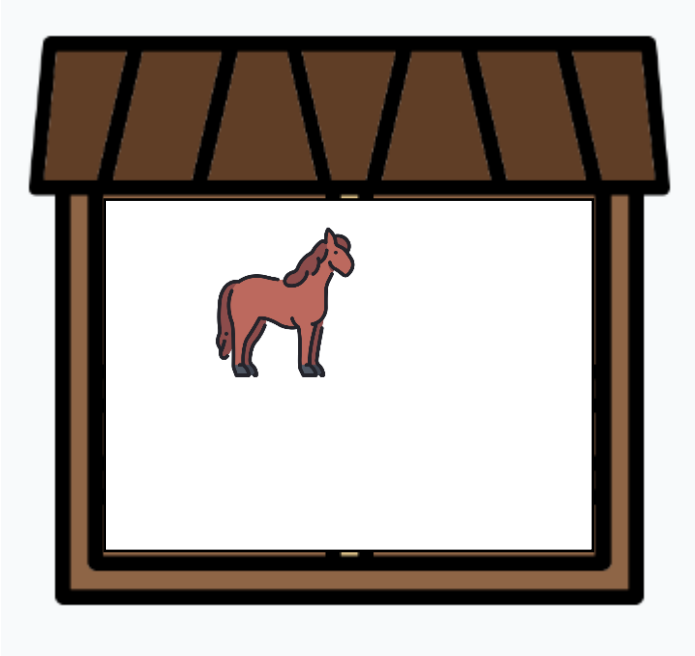

Il y a 5 chevaux en tout. Combien sont dans l'écurie ?

4 + _____ = 5

CM4: Connaitre les compléments à 5

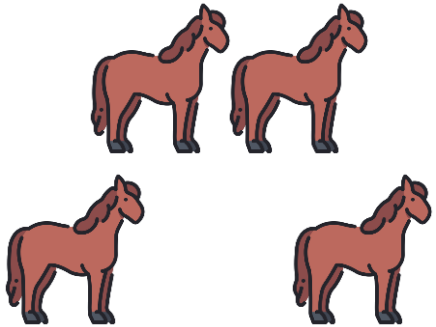

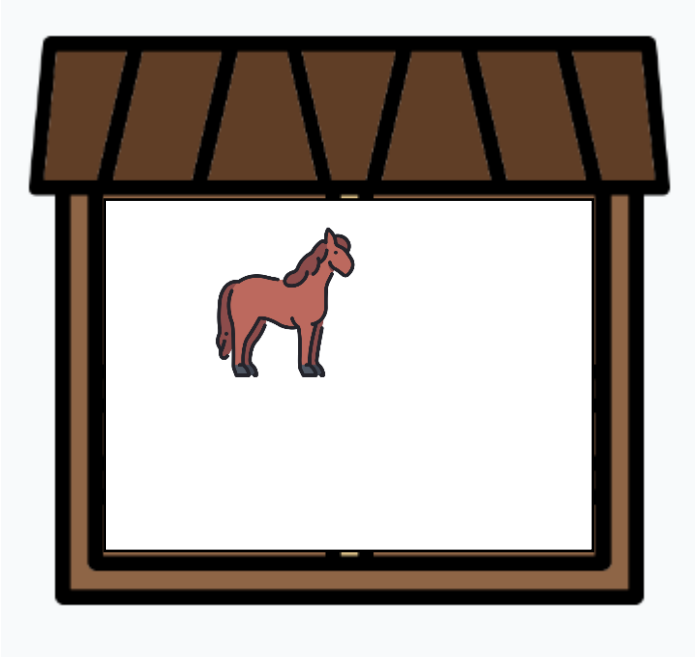

Il y a 5 chevaux en tout. Combien sont dans l'écurie ?

4 + _____ = 5

1

CM4: Connaitre les compléments à 5

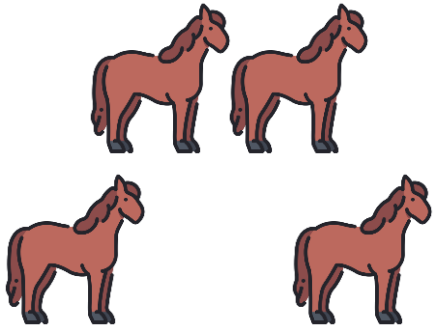

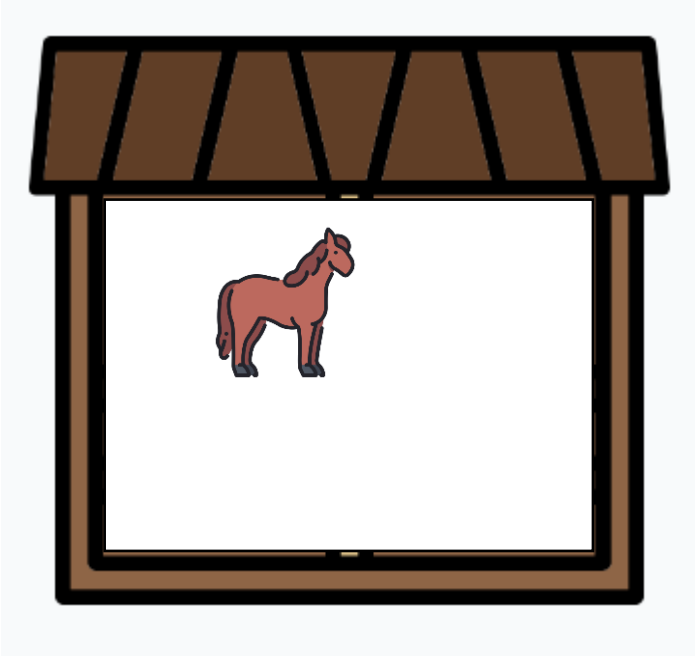

Il y a 5 chevaux en tout. Combien sont dans l'écurie ?

4 + 1 = 5

1

CM4: Connaitre les compléments à 5

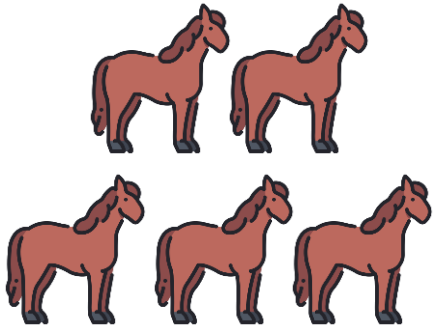

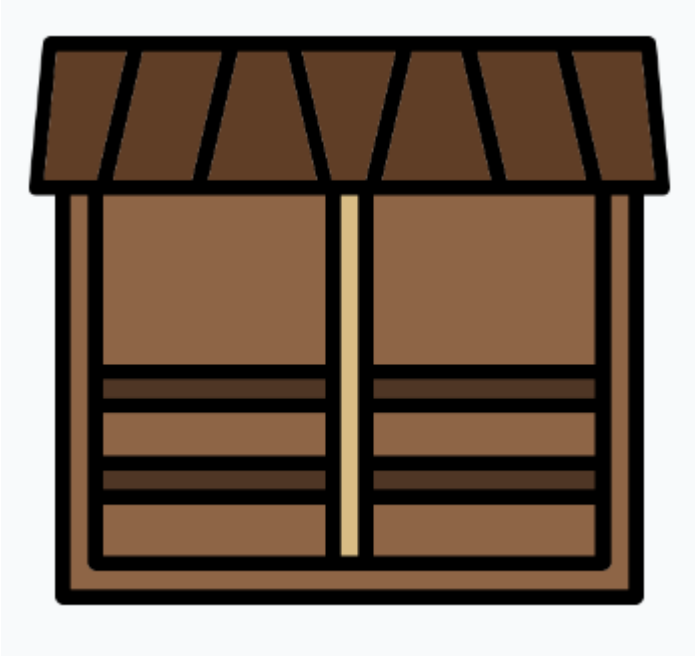

Il y a 5 chevaux en tout. Combien sont dans l'écurie ?

5 + _____ = 5

CM4: Connaitre les compléments à 5

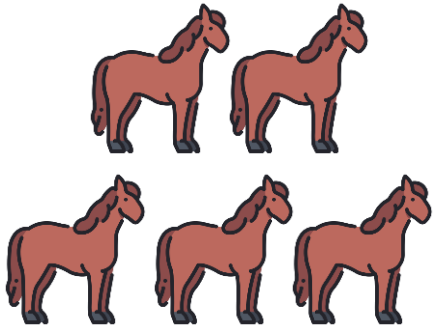

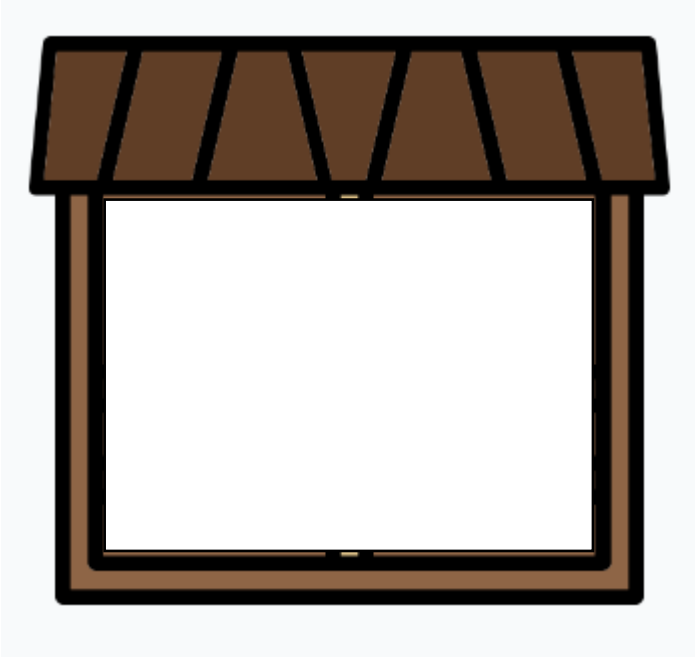

Il y a 5 chevaux en tout. Combien sont dans l'écurie ?

5 + _____ = 5

CM4: Connaitre les compléments à 5

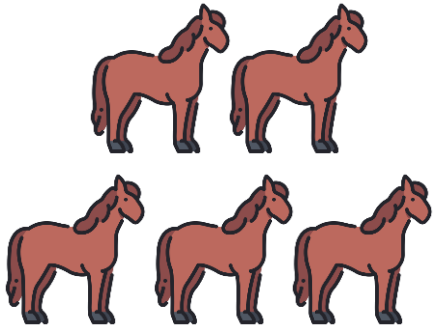

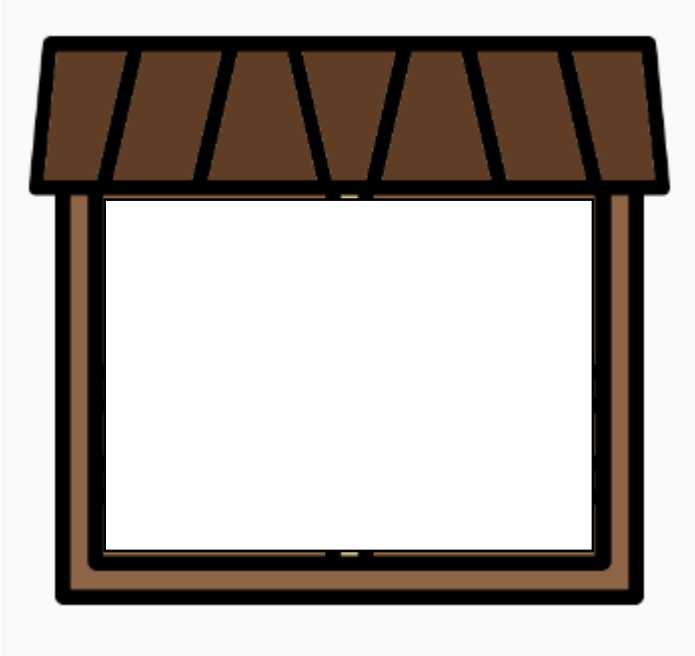

Il y a 5 chevaux en tout. Combien sont dans l'écurie ?

5 + _____ = 5

0

CM4: Connaitre les compléments à 5

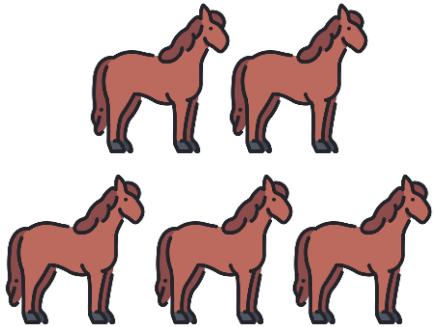

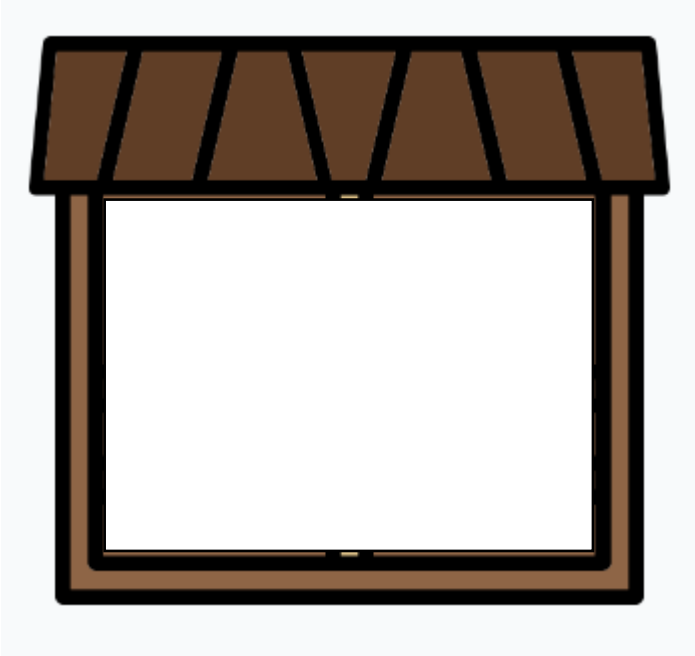

Il y a 5 chevaux en tout. Combien sont dans l'écurie ?

5 + 0 = 5

0

CM4: Connaitre les compléments à 5

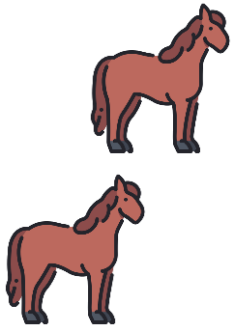

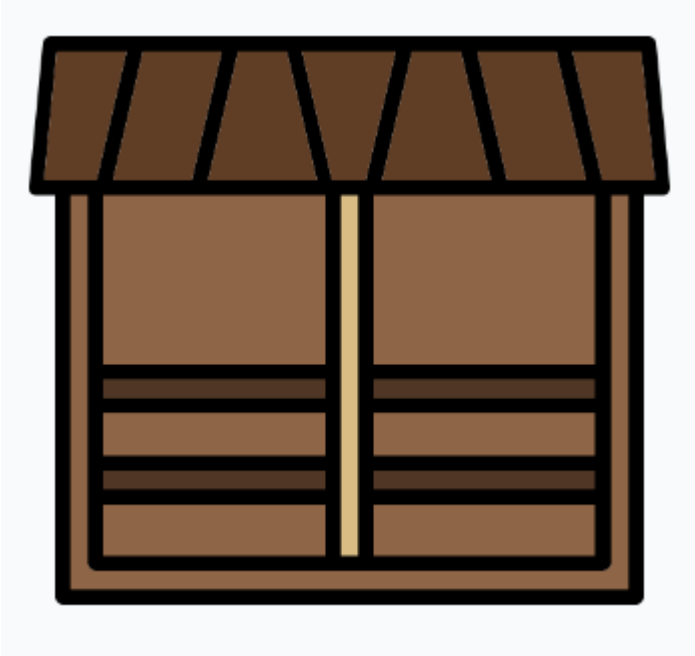

Il y a 5 chevaux en tout. Combien sont dans l'écurie ?

2 + _____ = 5

CM4: Connaitre les compléments à 5

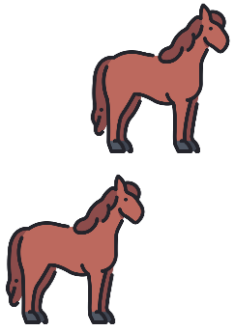

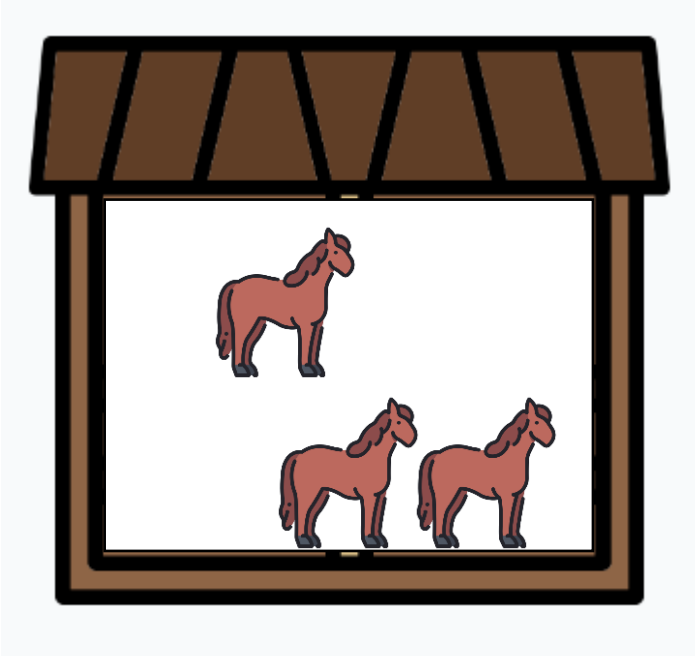

Il y a 5 chevaux en tout. Combien sont dans l'écurie ?

2 + _____ = 5

CM4: Connaitre les compléments à 5

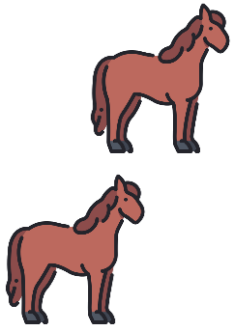

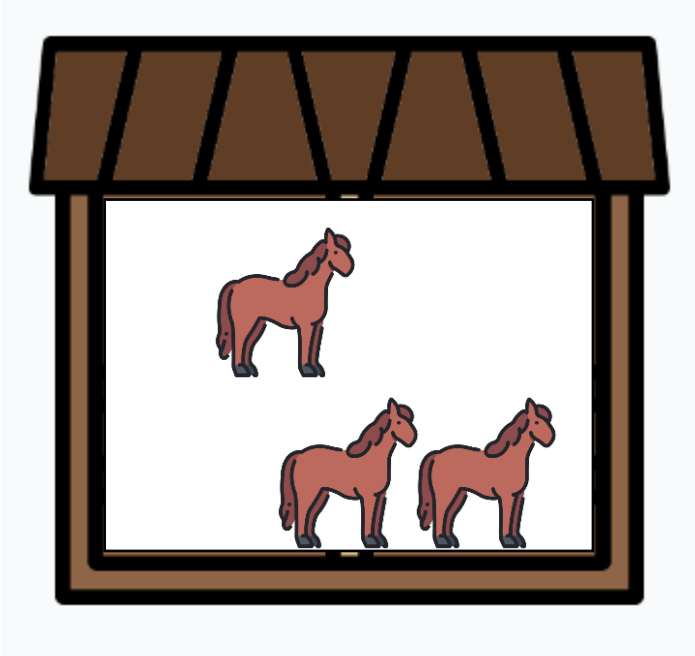

Il y a 5 chevaux en tout. Combien sont dans l'écurie ?

2 + _____ = 5

3

CM4: Connaitre les compléments à 5

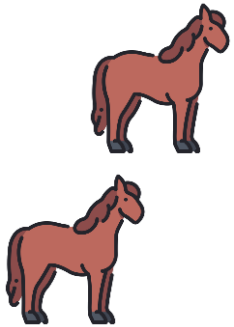

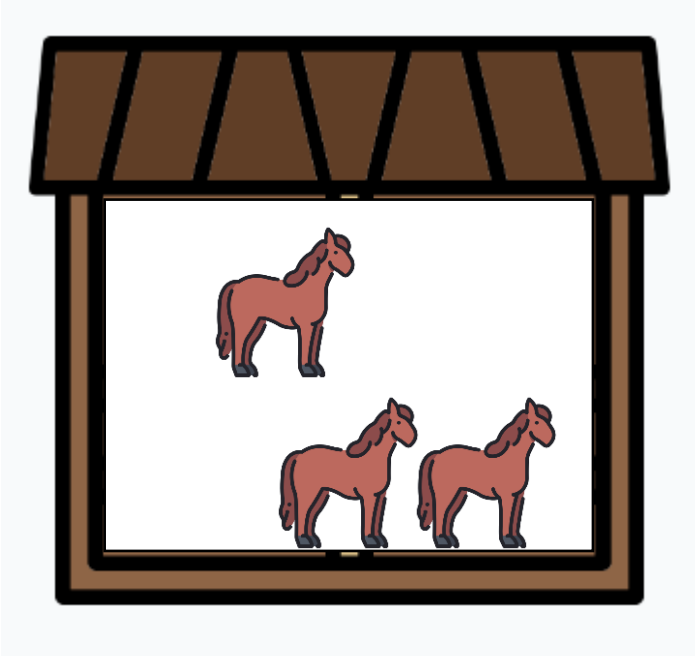

Il y a 5 chevaux en tout. Combien sont dans l'écurie ?

2 + 3 = 5

3

CM4: Connaitre les compléments à 5

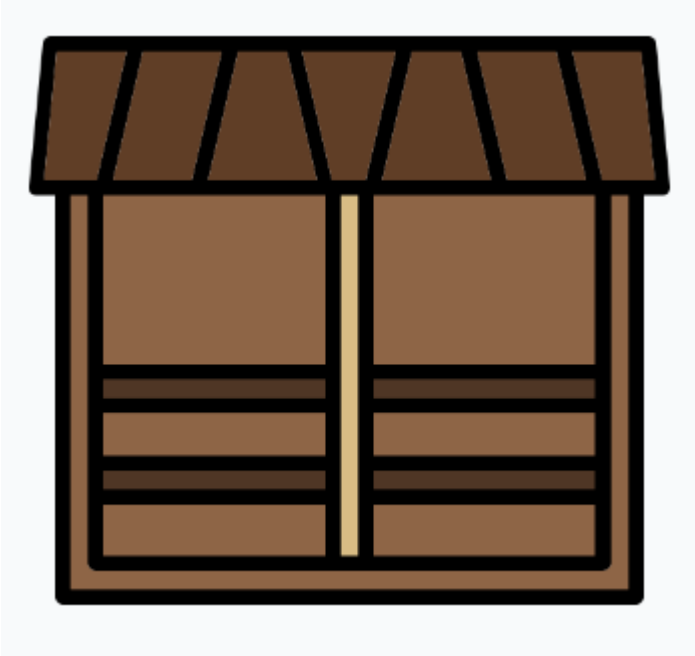

Il y a 5 chevaux en tout. Combien sont dans l'écurie ?

0 + _____ = 5

CM4: Connaitre les compléments à 5

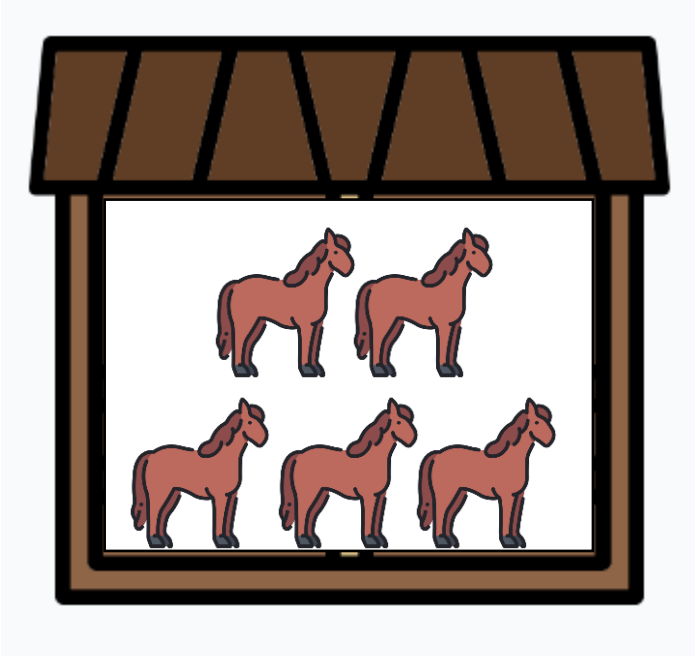

Il y a 5 chevaux en tout. Combien sont dans l'écurie ?

0 + _____ = 5

CM4: Connaitre les compléments à 5

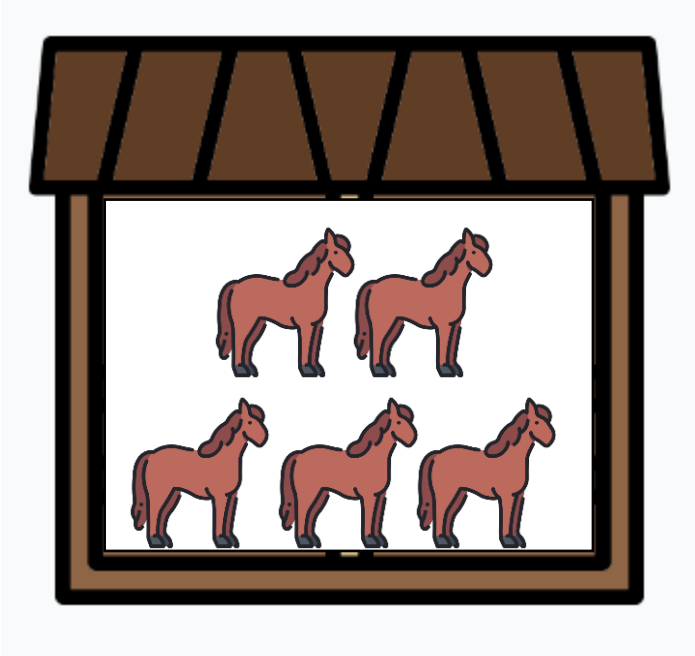

Il y a 5 chevaux en tout. Combien sont dans l'écurie ?

0 + _____ = 5

5

CM4: Connaitre les compléments à 5

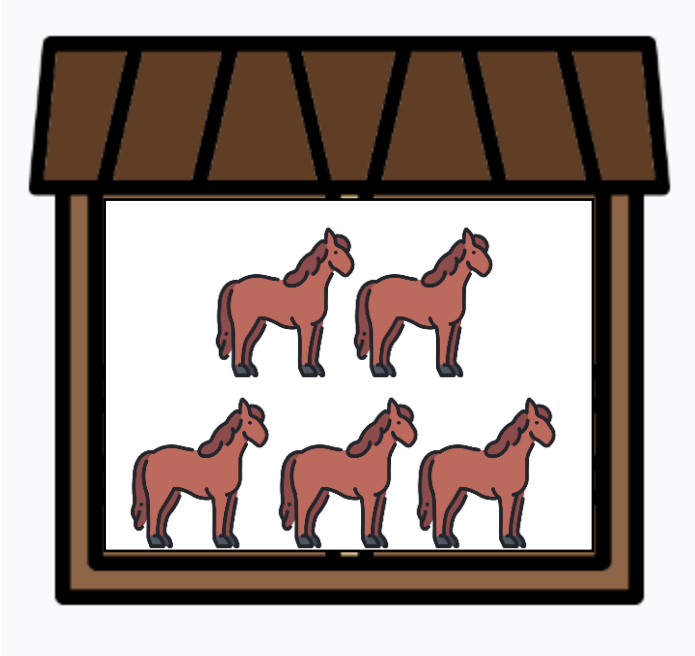

Il y a 5 chevaux en tout. Combien sont dans l'écurie ?

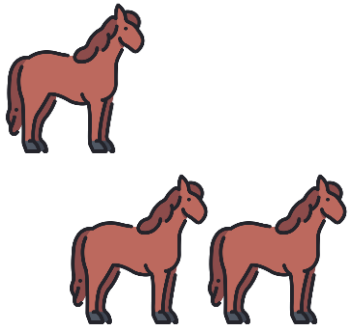

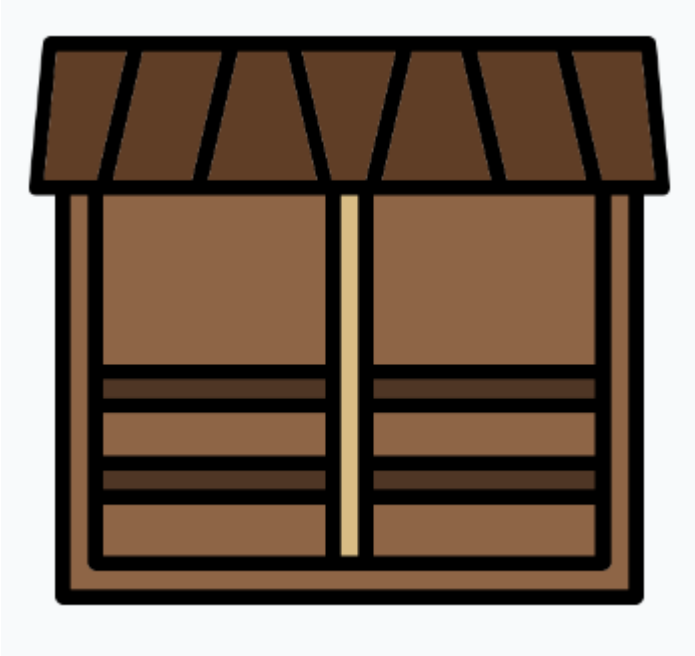

0 + 5 = 5

5

CM4: Connaitre les compléments à 5

Il y a 5 chevaux en tout. Combien sont dans l'écurie ?

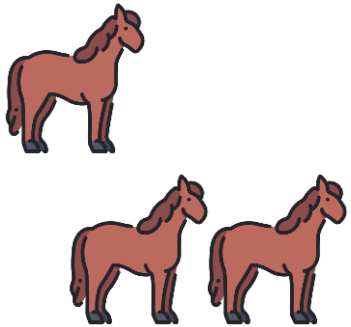

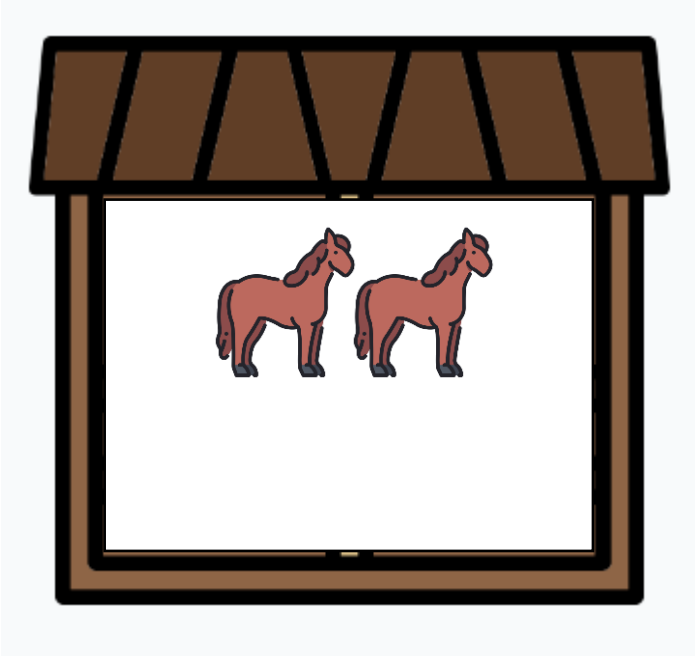

3 + _____ = 5

CM4: Connaitre les compléments à 5

Il y a 5 chevaux en tout. Combien sont dans l'écurie ?

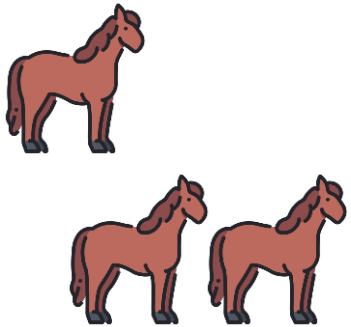

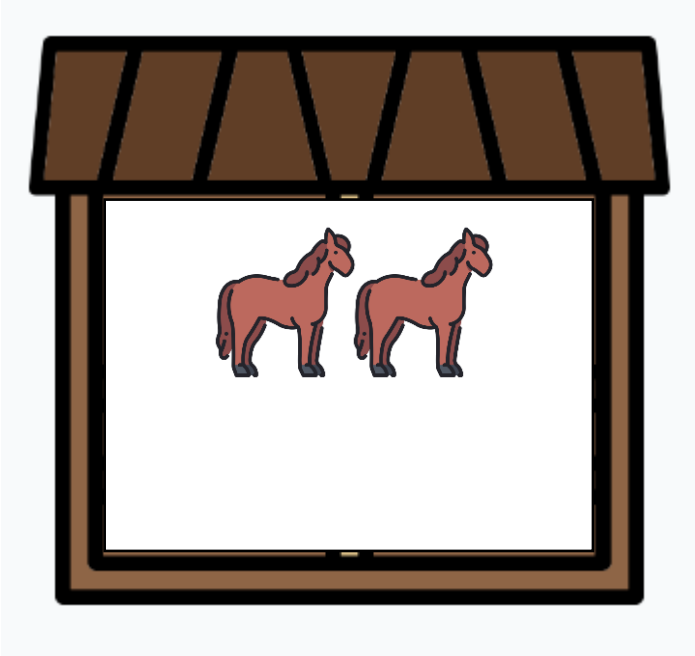

3 + _____ = 5

CM4: Connaitre les compléments à 5

Il y a 5 chevaux en tout. Combien sont dans l'écurie ?

3 + _____ = 5

2

CM4: Connaitre les compléments à 5

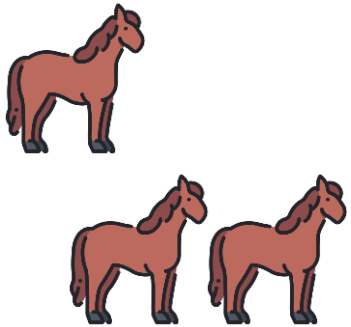

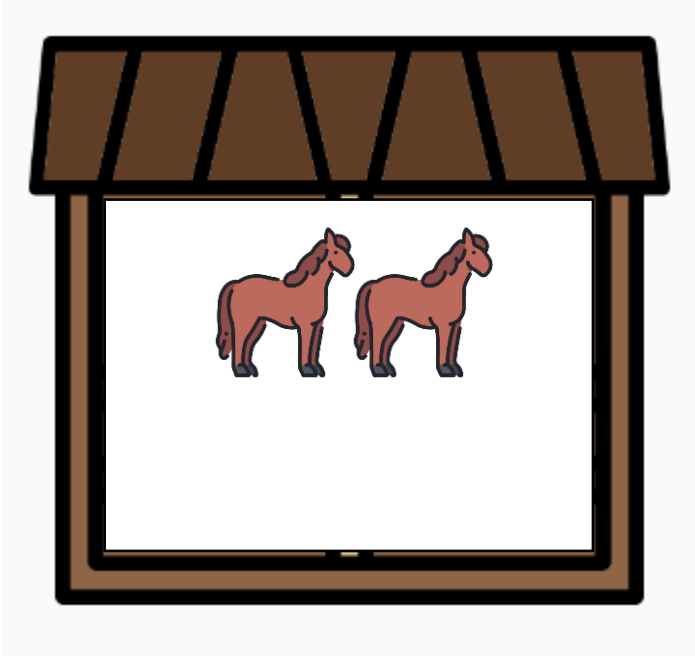

Il y a 5 chevaux en tout. Combien sont dans l'écurie ?

3 + 2 = 5

2

CM4: Connaitre les compléments à 5

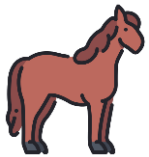

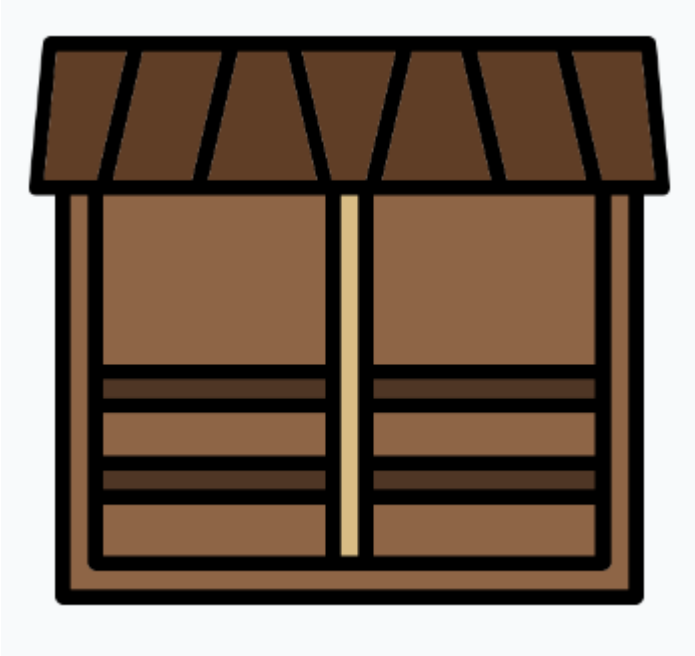

Il y a 5 chevaux en tout. Combien sont dans l'écurie ?

1 + _____ = 5

CM4: Connaitre les compléments à 5

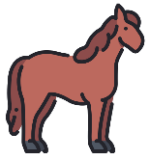

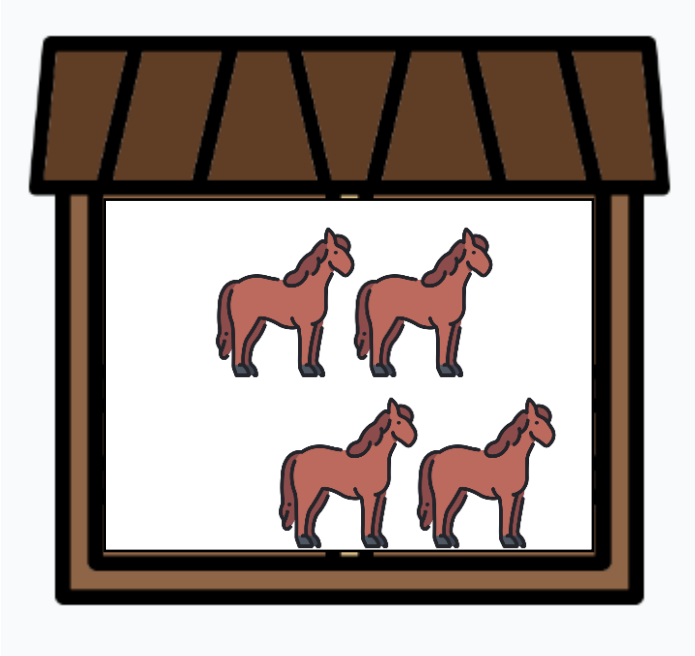

Il y a 5 chevaux en tout. Combien sont dans l'écurie ?

1 + _____ = 5

CM4: Connaitre les compléments à 5

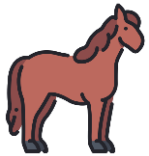

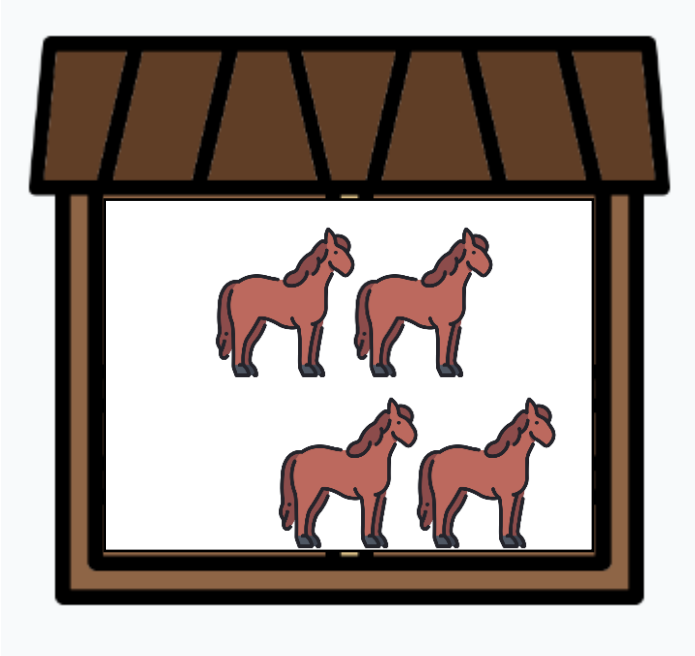

Il y a 5 chevaux en tout. Combien sont dans l'écurie ?

1 + _____ = 5

4

CM4: Connaitre les compléments à 5

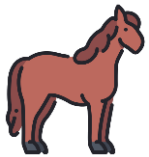

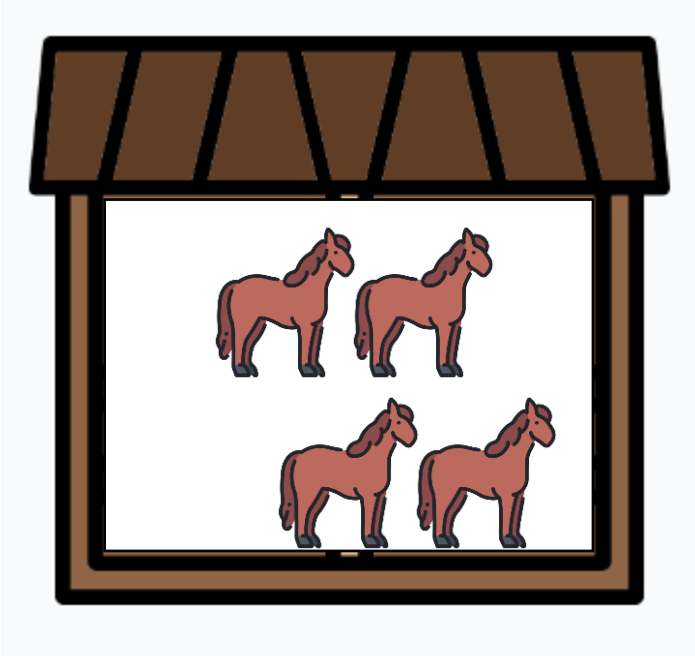

Il y a 5 chevaux en tout. Combien sont dans l'écurie ?

1 + 4 = 5

4