CM3: Connaitre les compléments à 10

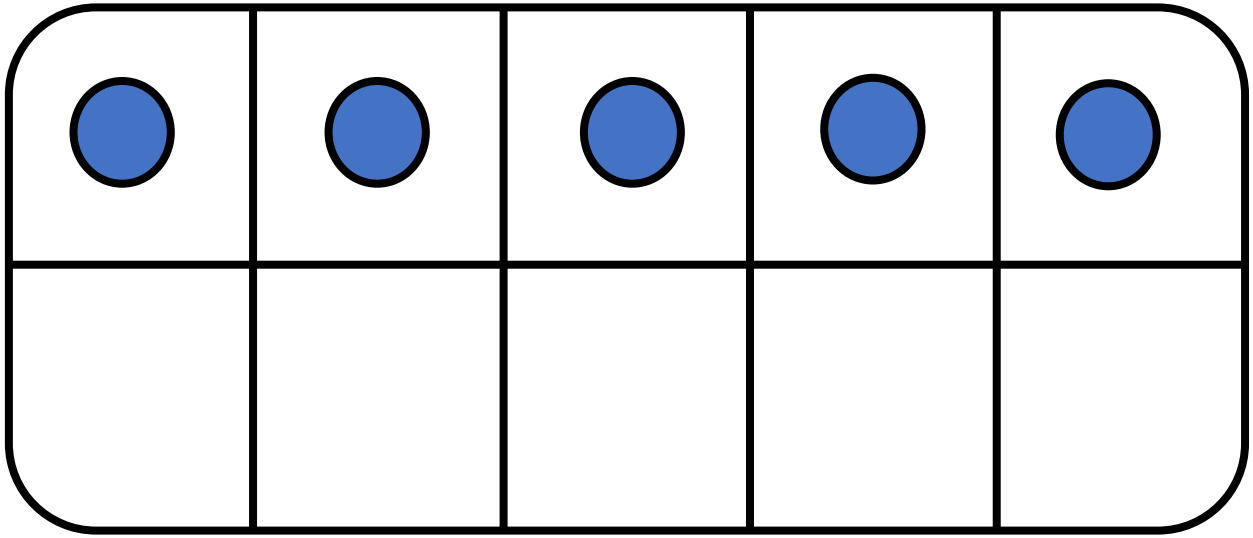

Combien manque-t-il pour faire 10 ?

5 + _____ = 10

CM3: Connaitre les compléments à 10

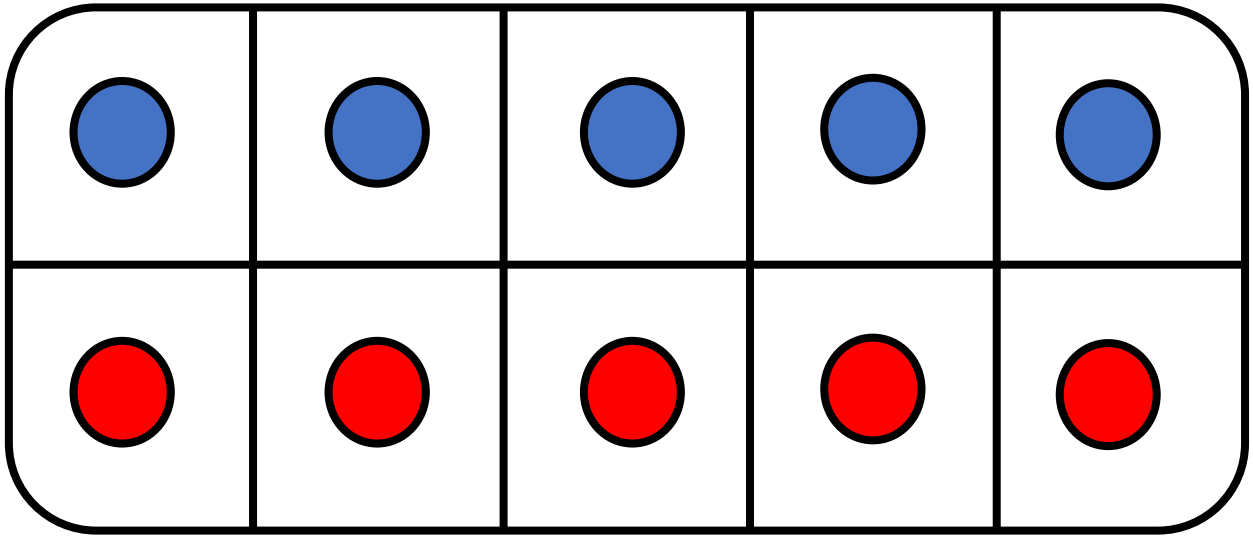

Combien manque-t-il pour faire 10 ?

5 + _____ = 10

CM3: Connaitre les compléments à 10

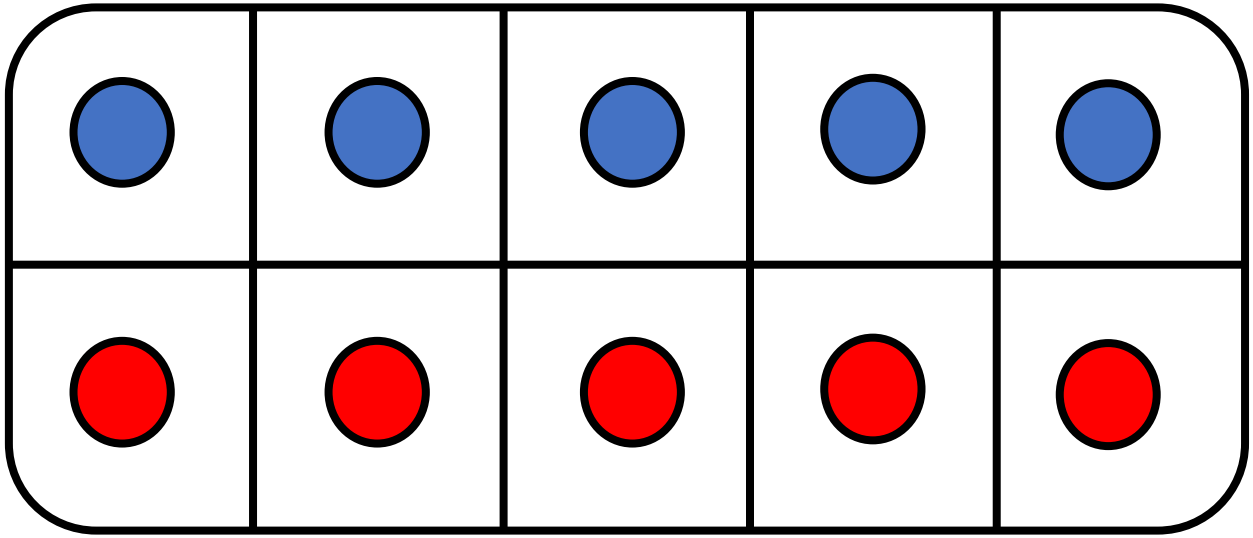

Combien manque-t-il pour faire 10 ?

5 + _____ = 10

5

CM3: Connaitre les compléments à 10

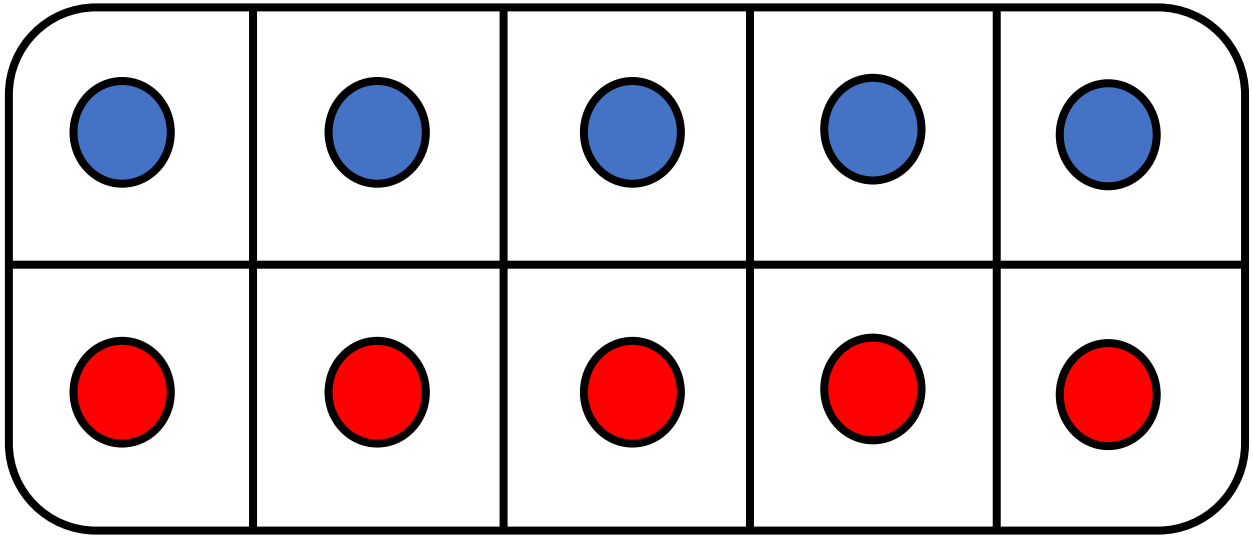

Combien manque-t-il pour faire 10 ?

5 + 5 = 10

5

CM3: Connaitre les compléments à 10

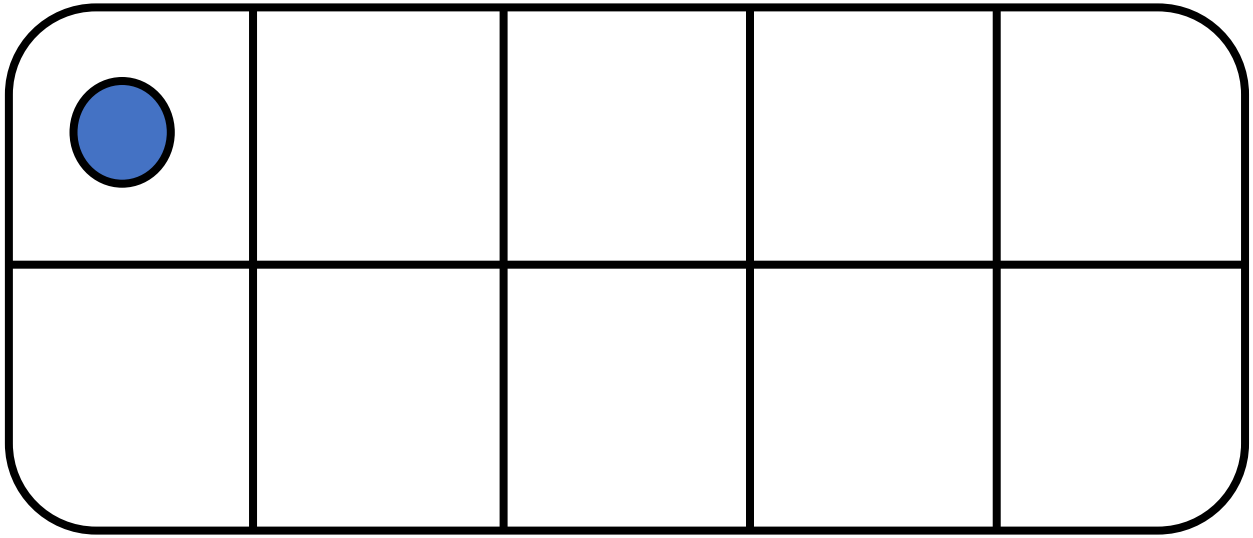

Combien manque-t-il pour faire 10 ?

1 + _____ = 10

CM3: Connaitre les compléments à 10

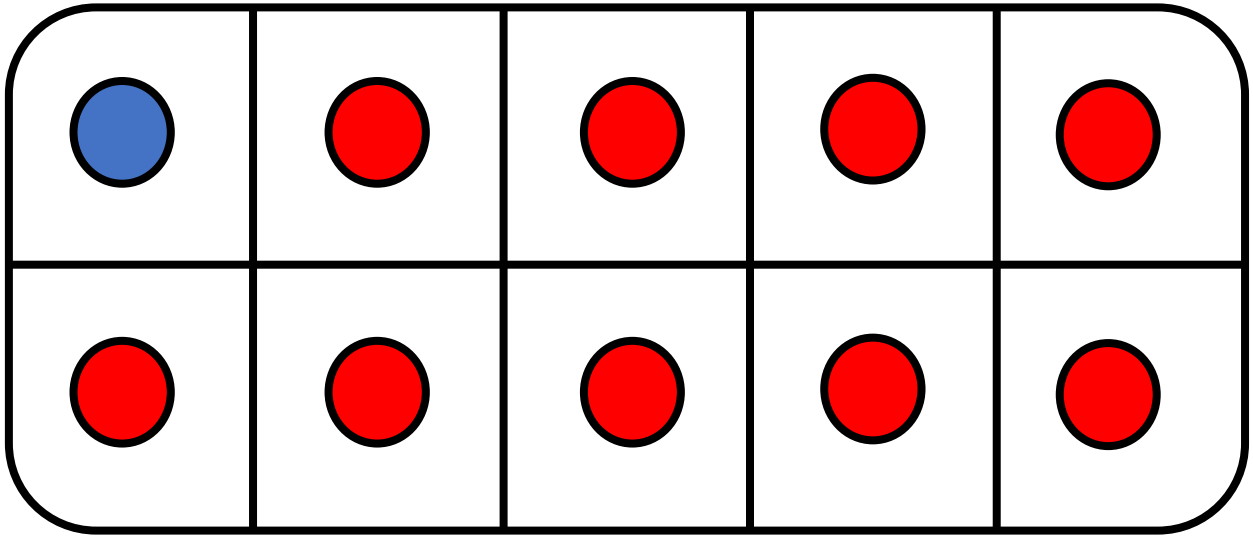

Combien manque-t-il pour faire 10 ?

1 + _____ = 10

CM3: Connaitre les compléments à 10

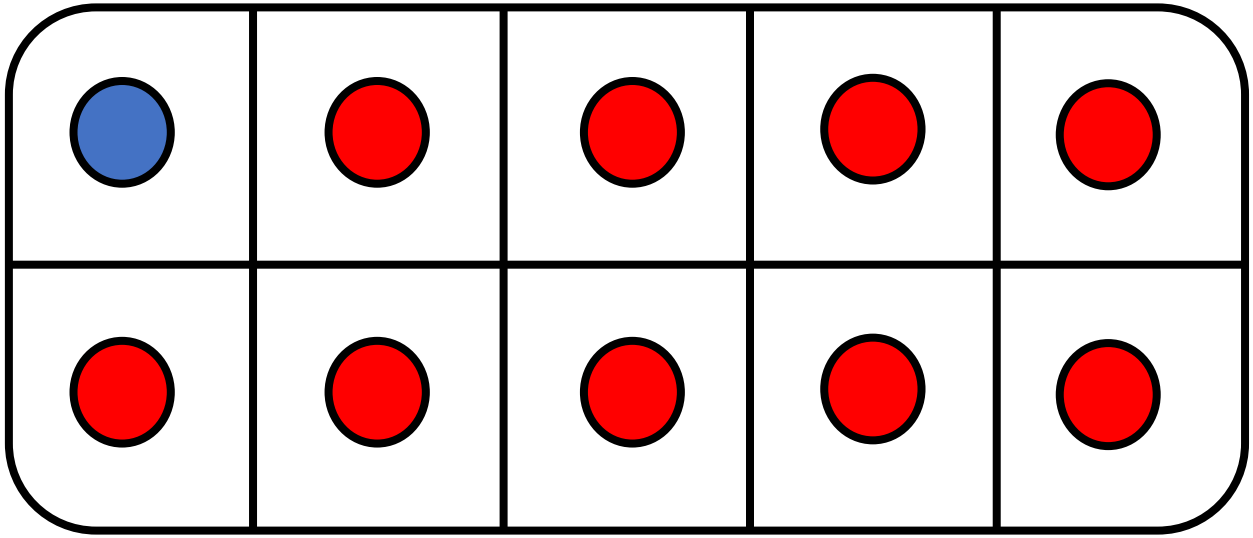

Combien manque-t-il pour faire 10 ?

1 + _____ = 10

9

CM3: Connaitre les compléments à 10

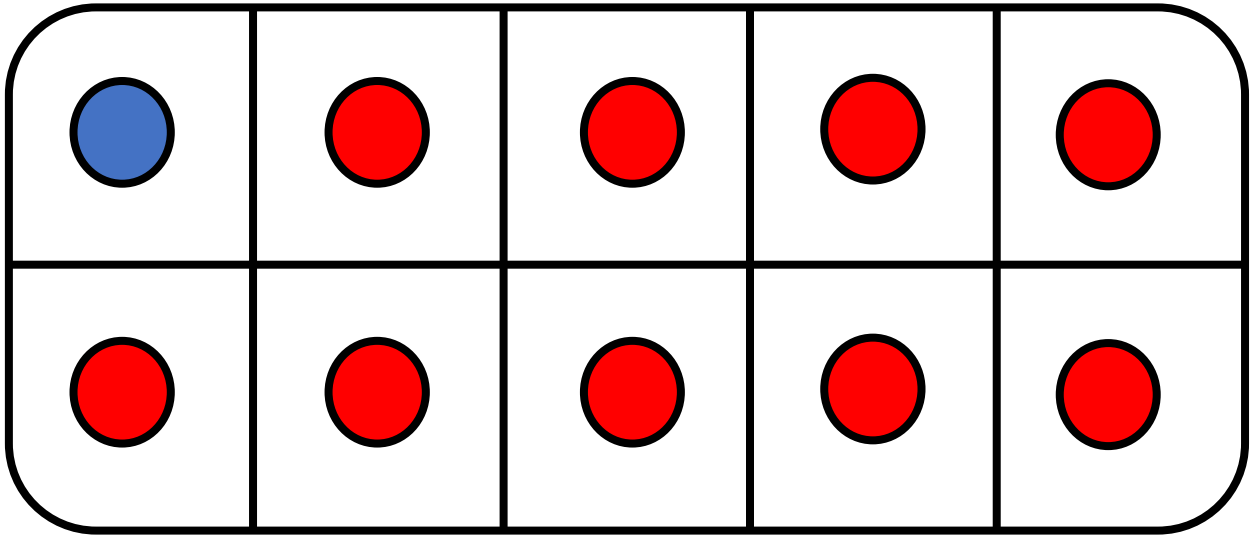

Combien manque-t-il pour faire 10 ?

1 + 9 = 10

9

CM3: Connaitre les compléments à 10

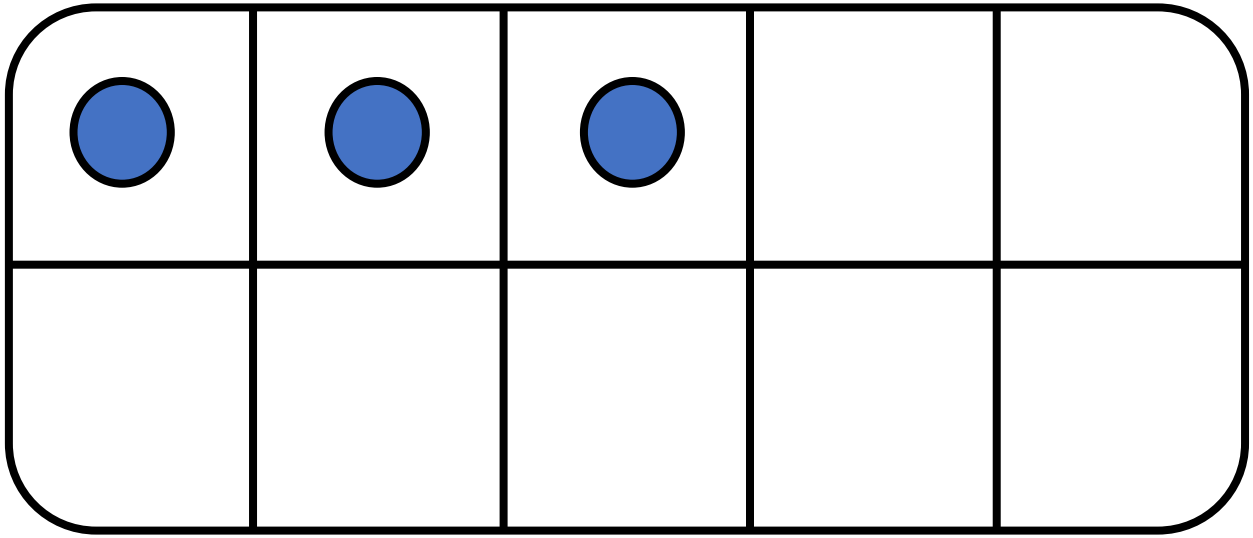

Combien manque-t-il pour faire 10 ?

3 + _____ = 10

CM3: Connaitre les compléments à 10

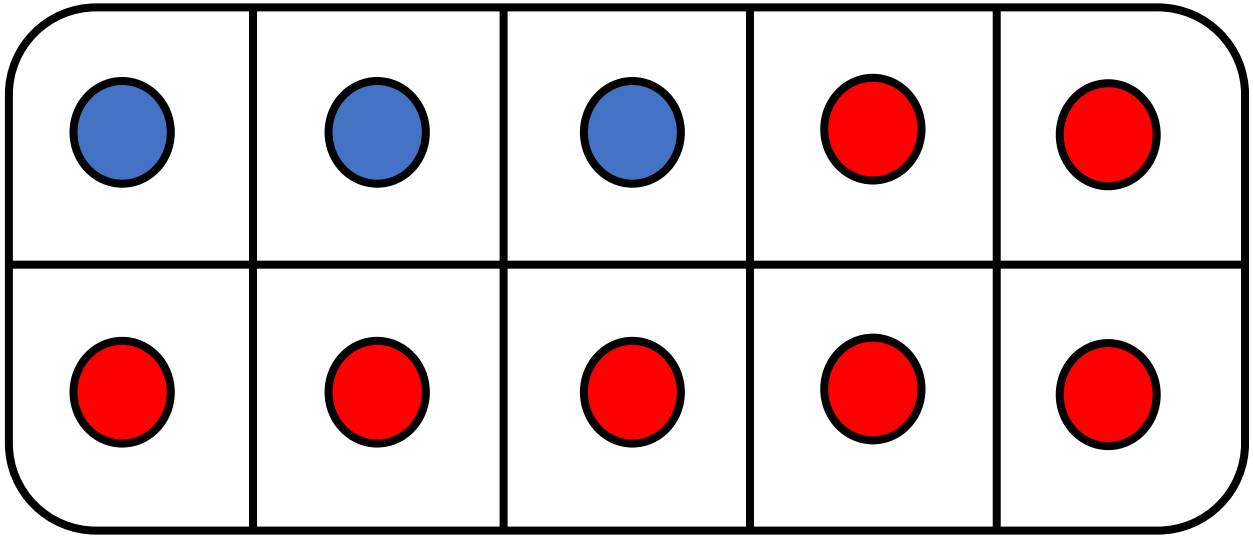

Combien manque-t-il pour faire 10 ?

3 + _____ = 10

CM3: Connaitre les compléments à 10

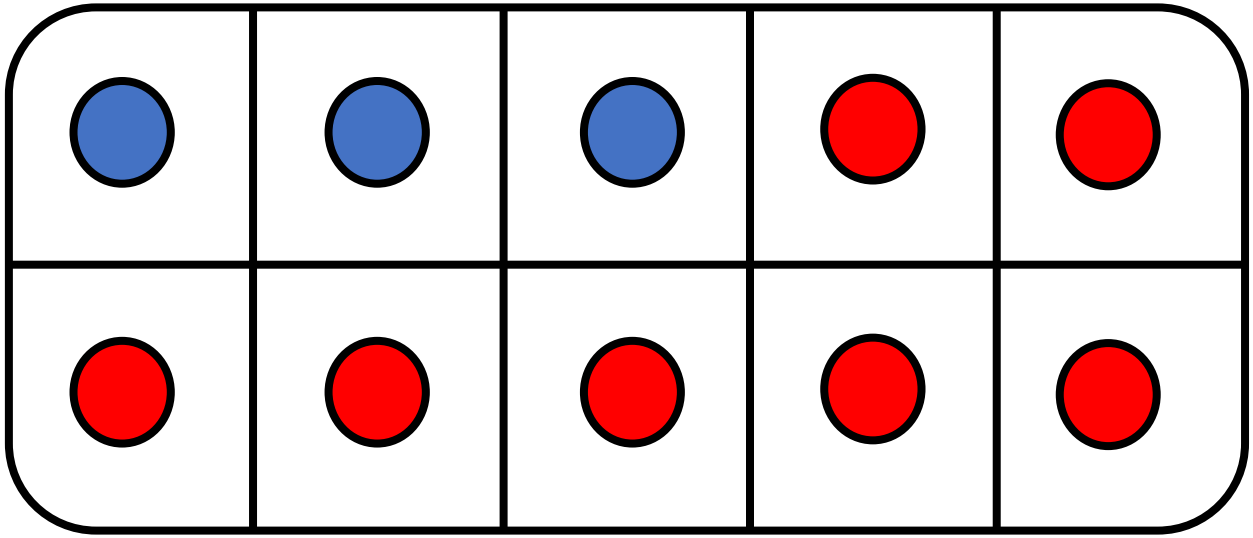

Combien manque-t-il pour faire 10 ?

3 + _____ = 10

7

CM3: Connaitre les compléments à 10

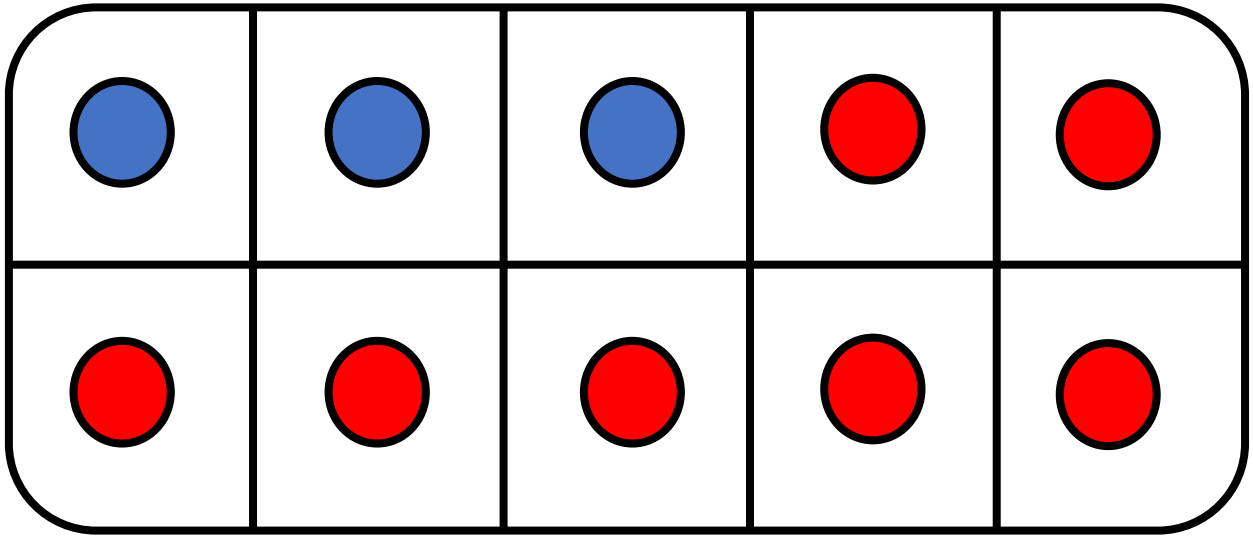

Combien manque-t-il pour faire 10 ?

3 + 7 = 10

7

CM3: Connaitre les compléments à 10

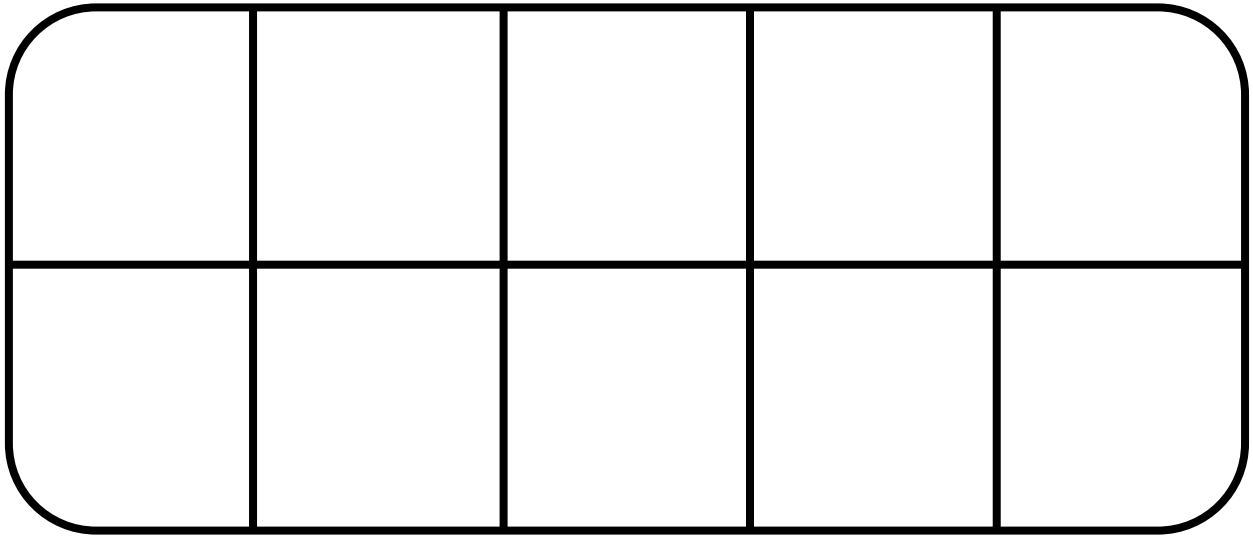

Combien manque-t-il pour faire 10 ?

0 + _____ = 10

CM3: Connaitre les compléments à 10

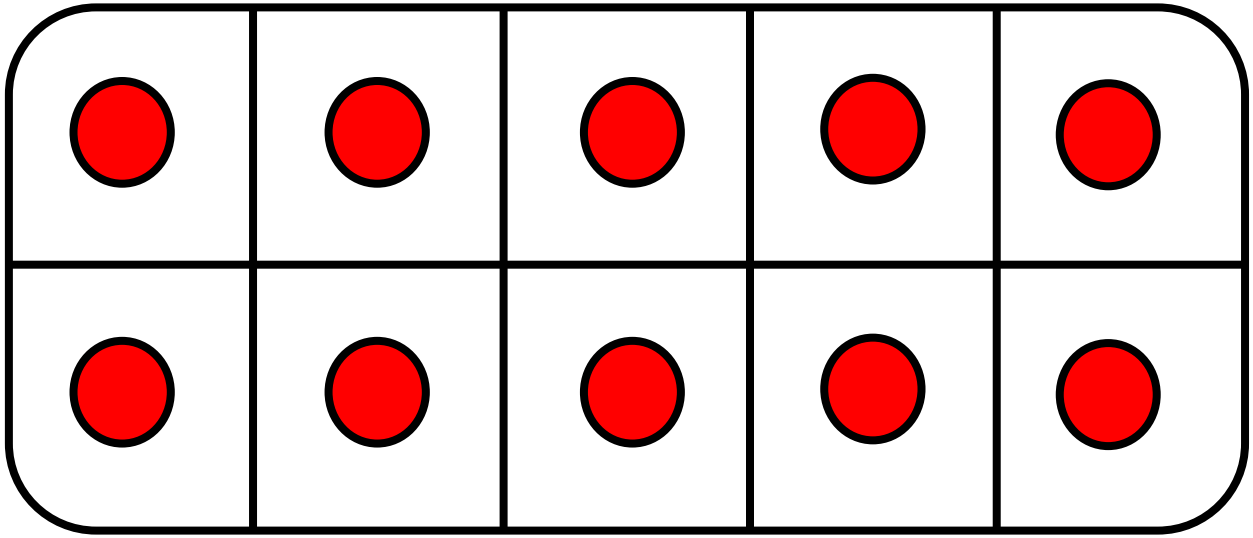

Combien manque-t-il pour faire 10 ?

0 + _____ = 10

CM3: Connaitre les compléments à 10

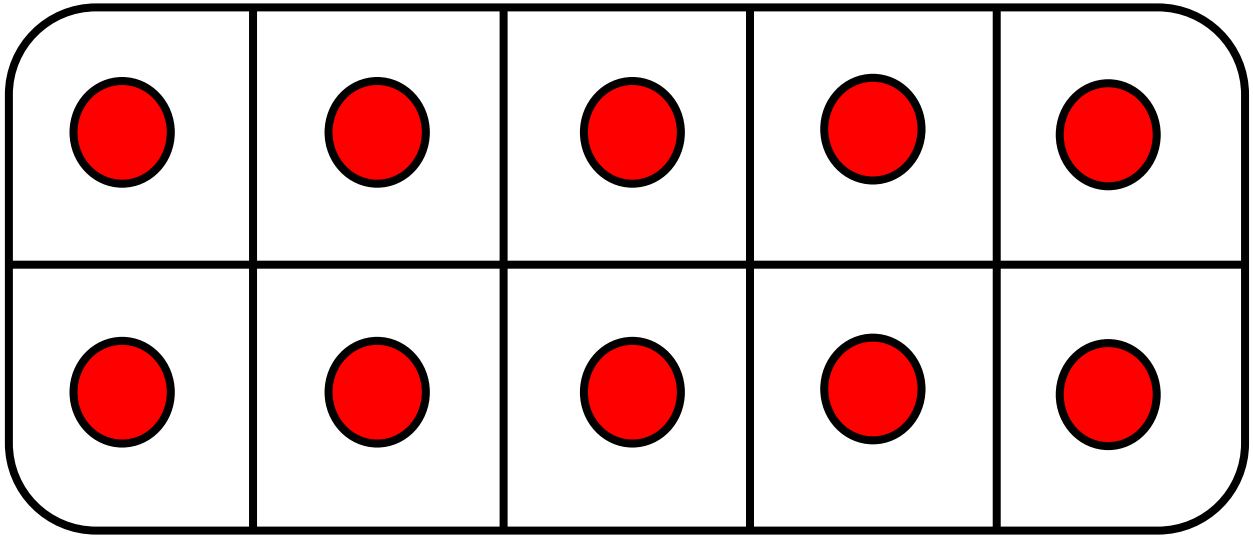

Combien manque-t-il pour faire 10 ?

0 + _____ = 10

10

CM3: Connaitre les compléments à 10

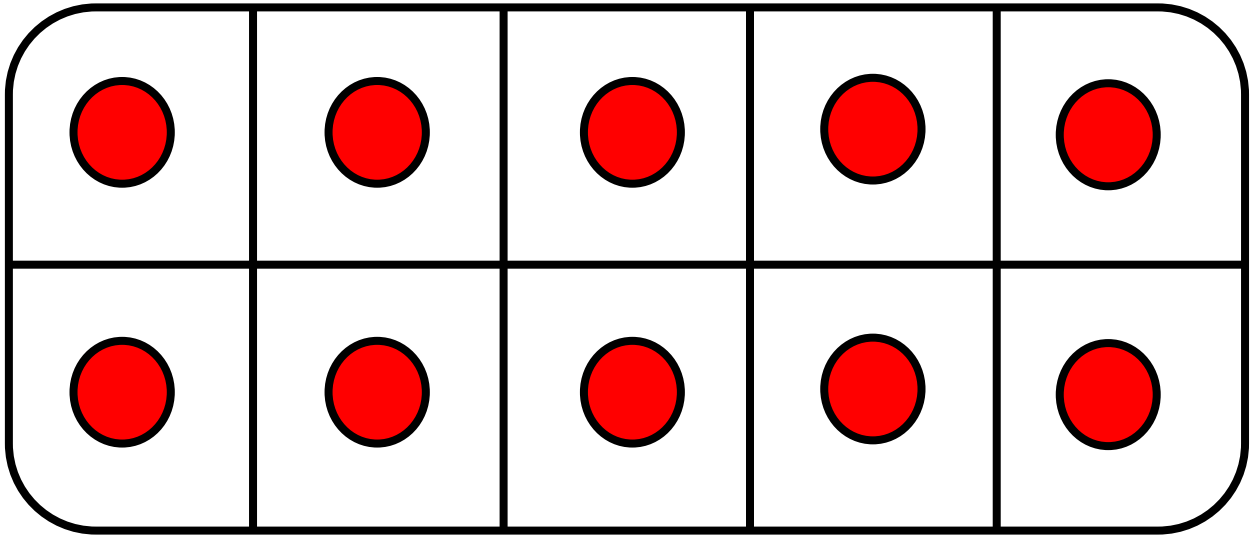

Combien manque-t-il pour faire 10 ?

0 + 10 = 10

10

CM3: Connaitre les compléments à 10

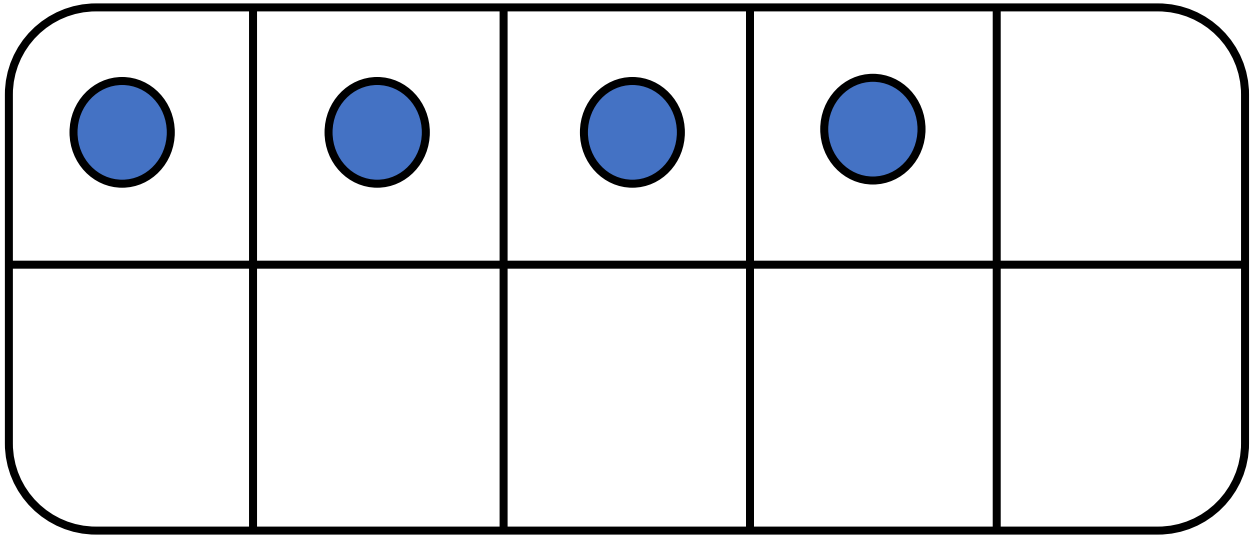

Combien manque-t-il pour faire 10 ?

4 + _____ = 10

CM3: Connaitre les compléments à 10

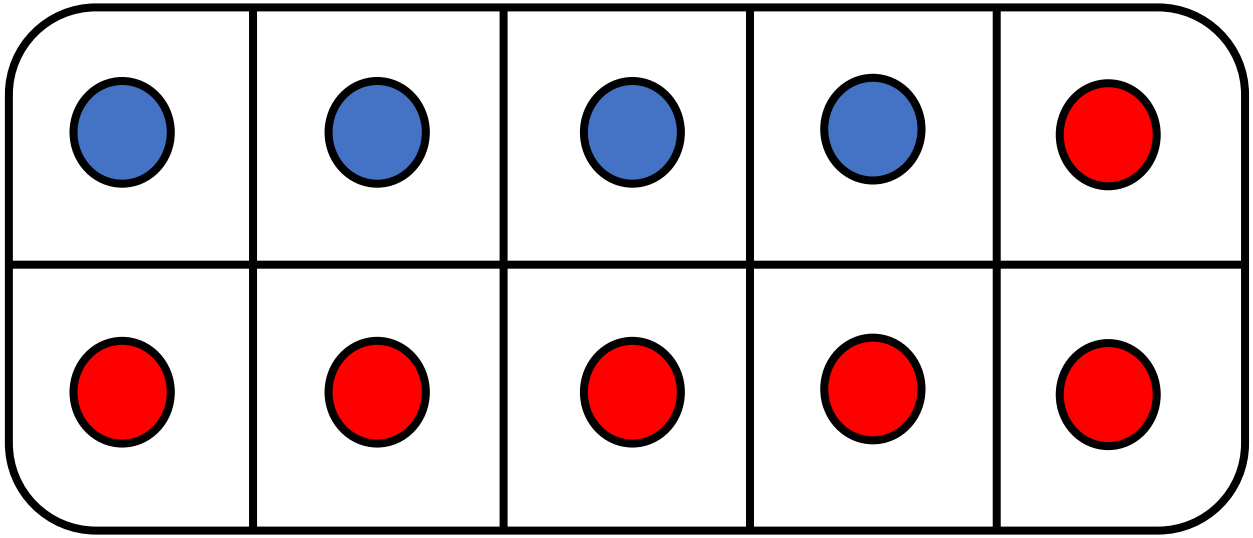

Combien manque-t-il pour faire 10 ?

4 + _____ = 10

CM3: Connaitre les compléments à 10

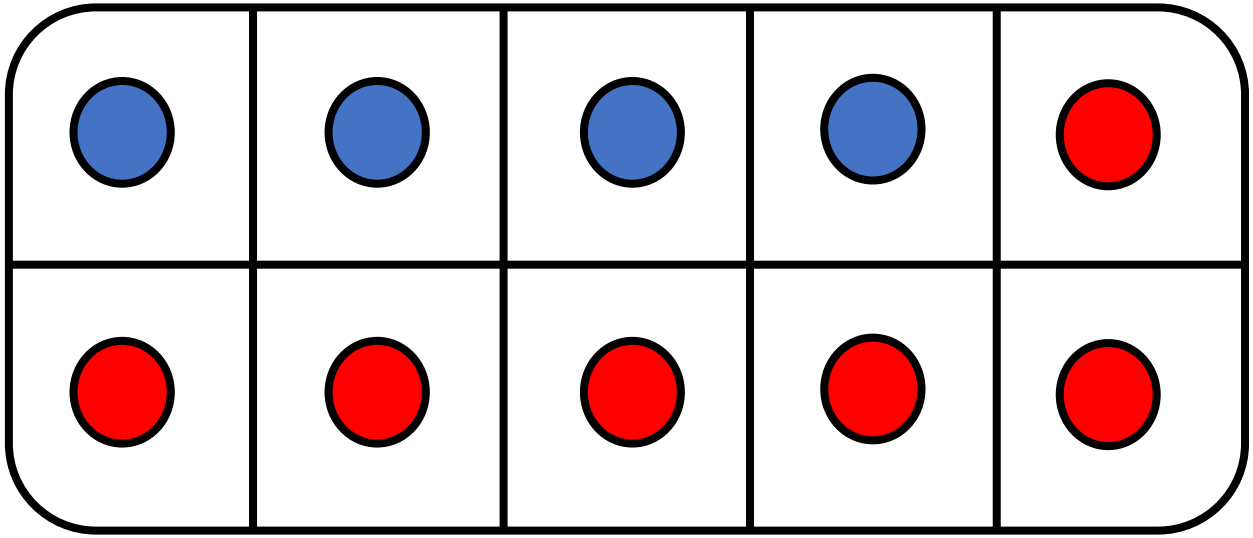

Combien manque-t-il pour faire 10 ?

4 + _____ = 10

6

CM3: Connaitre les compléments à 10

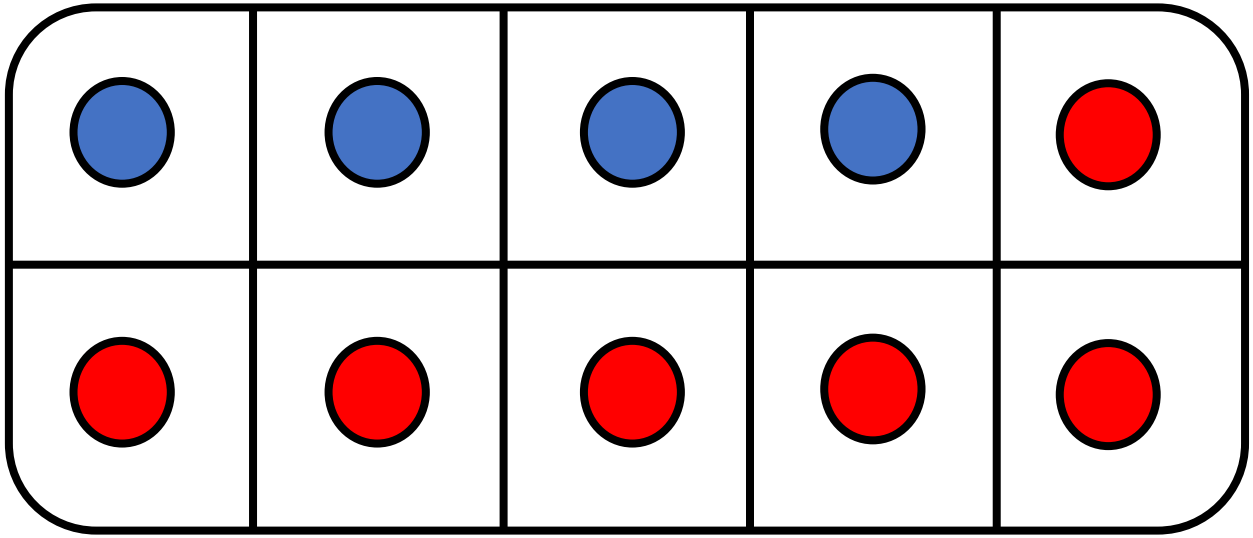

Combien manque-t-il pour faire 10 ?

4 + 6 = 10

6

CM3: Connaitre les compléments à 10

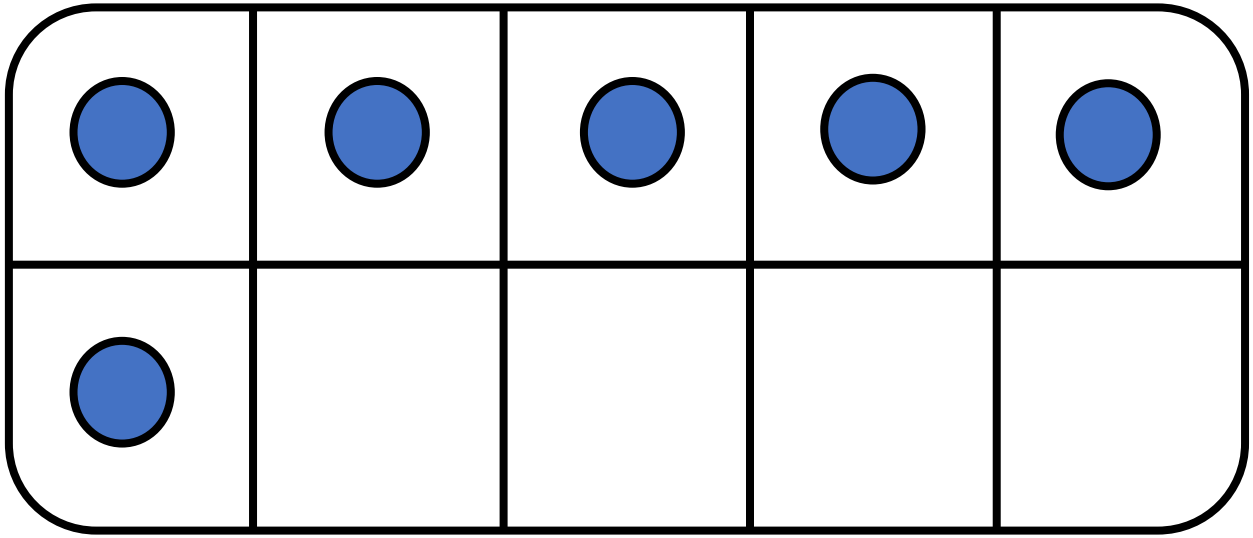

Combien manque-t-il pour faire 10 ?

6 + _____ = 10

CM3: Connaitre les compléments à 10

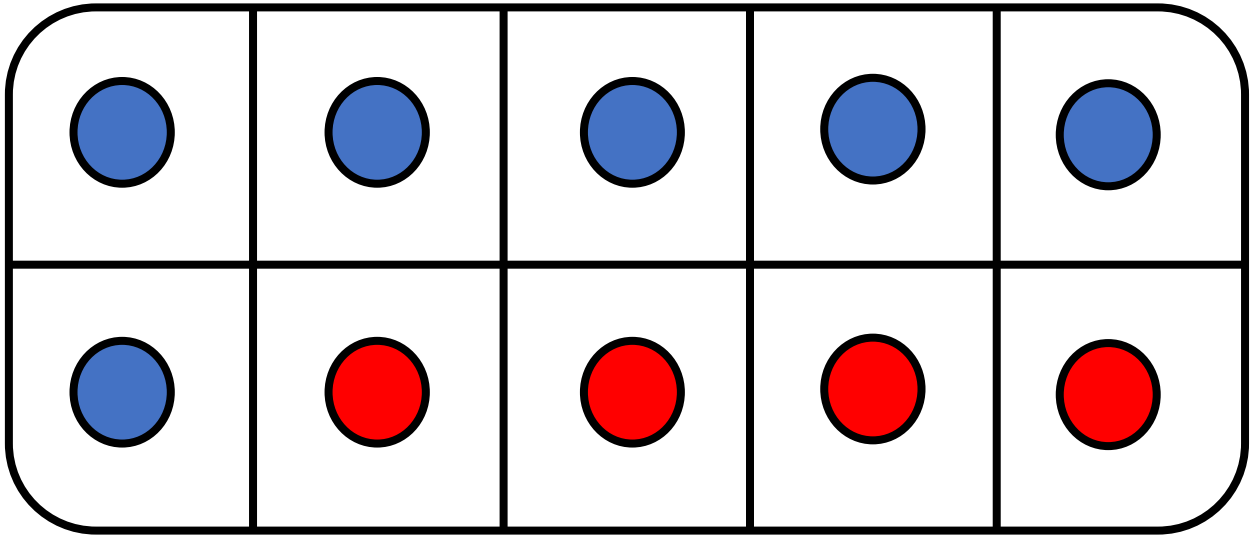

Combien manque-t-il pour faire 10 ?

6 + _____ = 10

CM3: Connaitre les compléments à 10

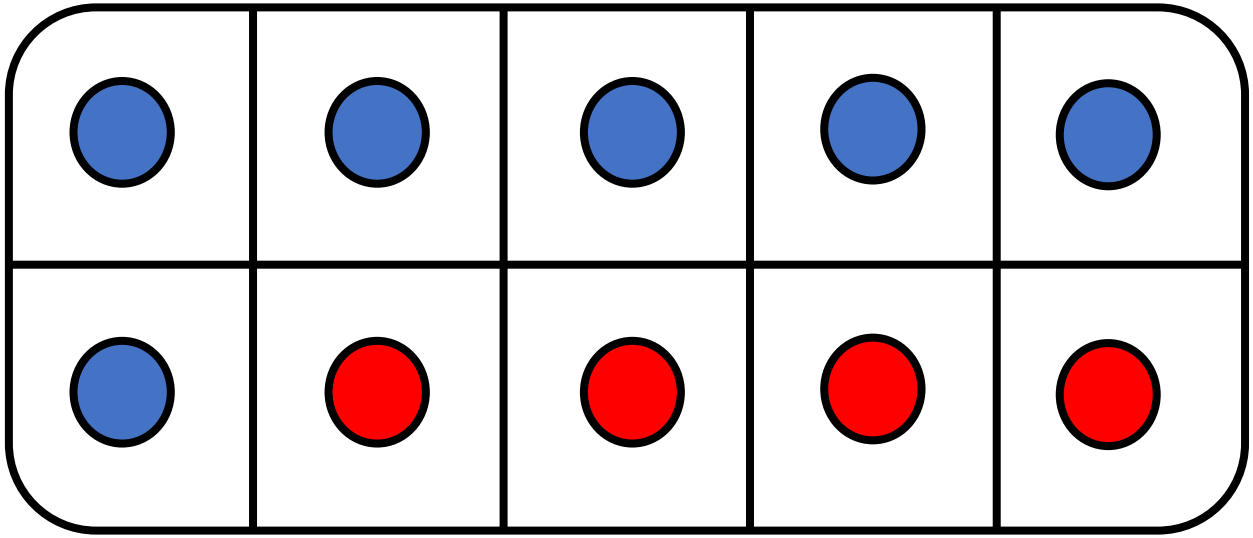

Combien manque-t-il pour faire 10 ?

6 + _____ = 10

4

CM3: Connaitre les compléments à 10

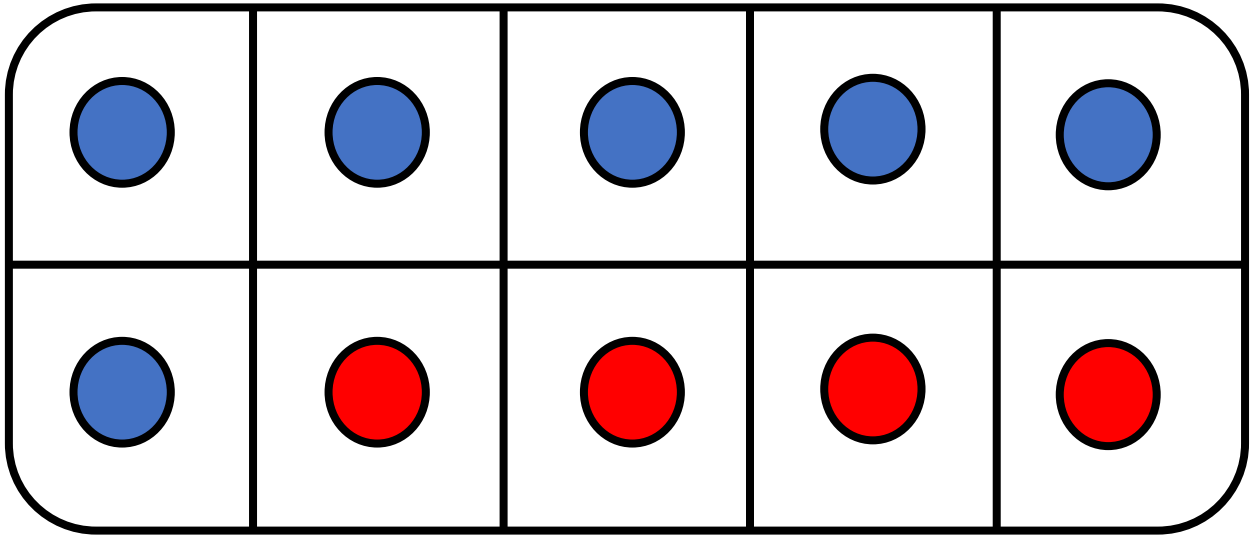

Combien manque-t-il pour faire 10 ?

6 + 4 = 10

4

CM3: Connaitre les compléments à 10

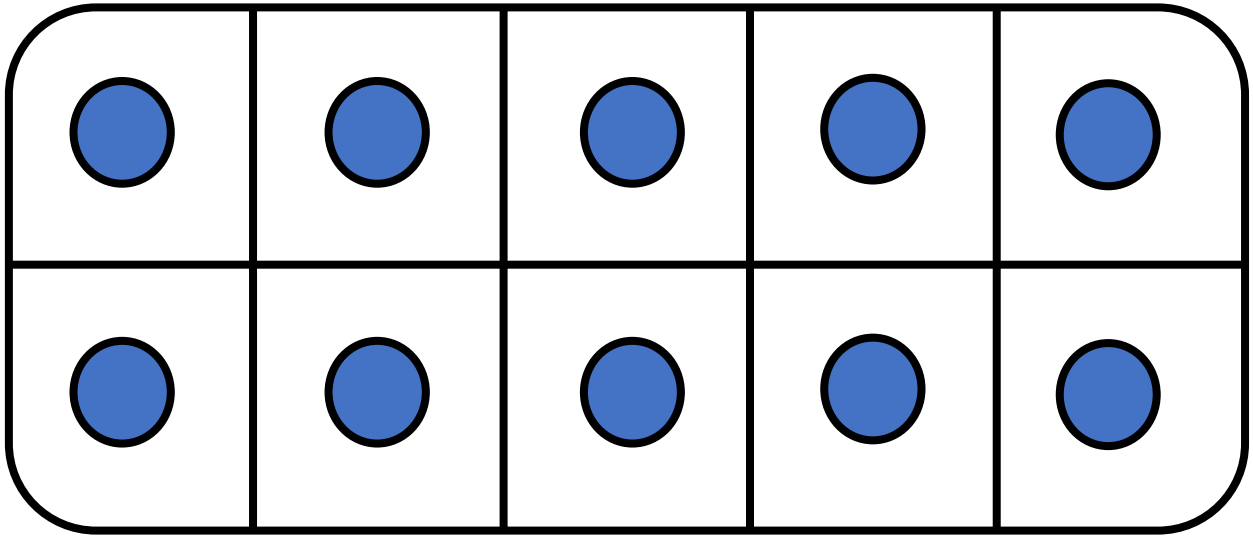

Combien manque-t-il pour faire 10 ?

10 + _____ = 10

CM3: Connaitre les compléments à 10

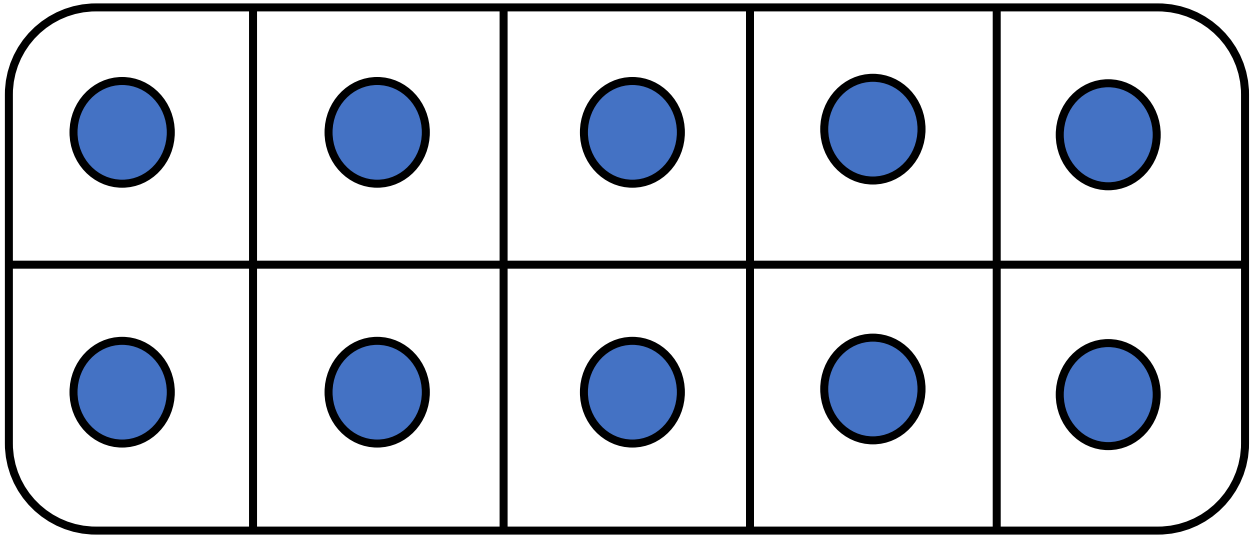

Combien manque-t-il pour faire 10 ?

10 + _____ = 10

0

CM3: Connaitre les compléments à 10

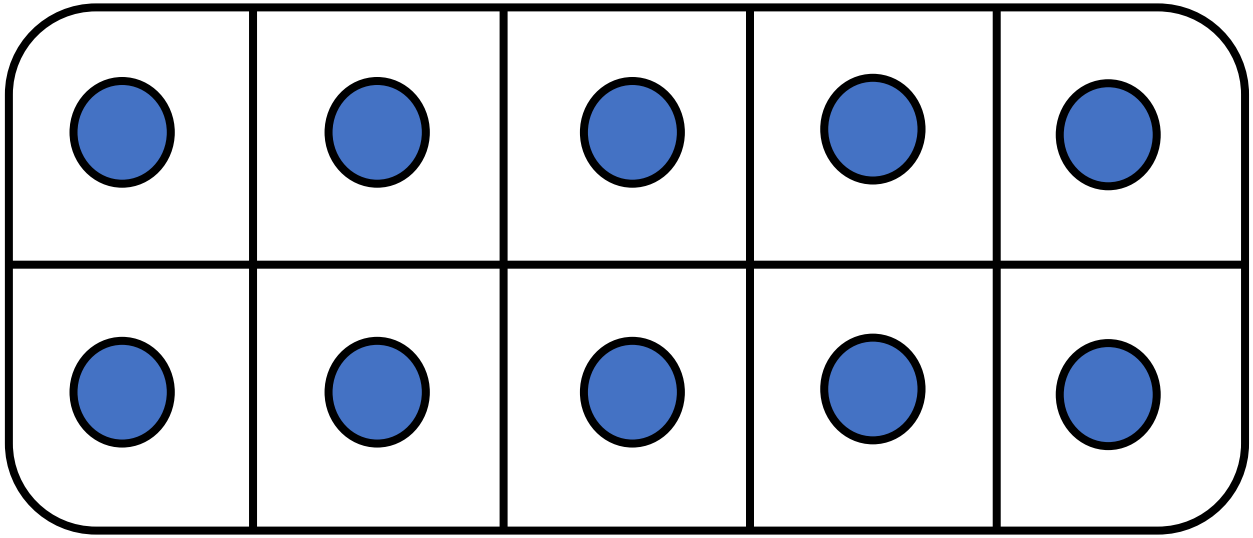

Combien manque-t-il pour faire 10 ?

10 + 0 = 10

0

CM3: Connaitre les compléments à 10

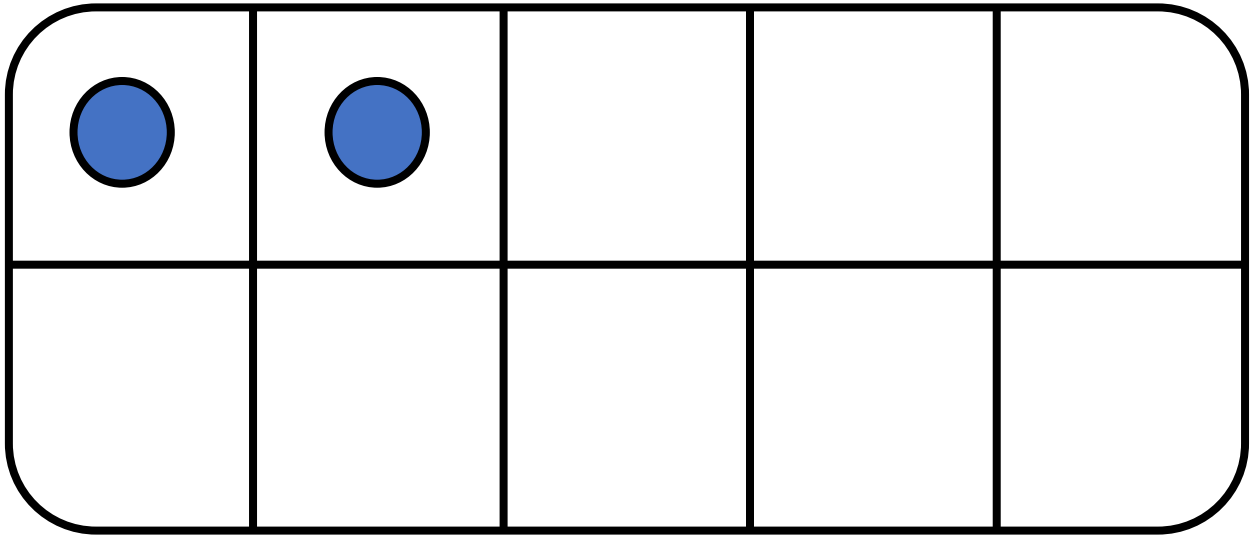

Combien manque-t-il pour faire 10 ?

2 + _____ = 10

CM3: Connaitre les compléments à 10

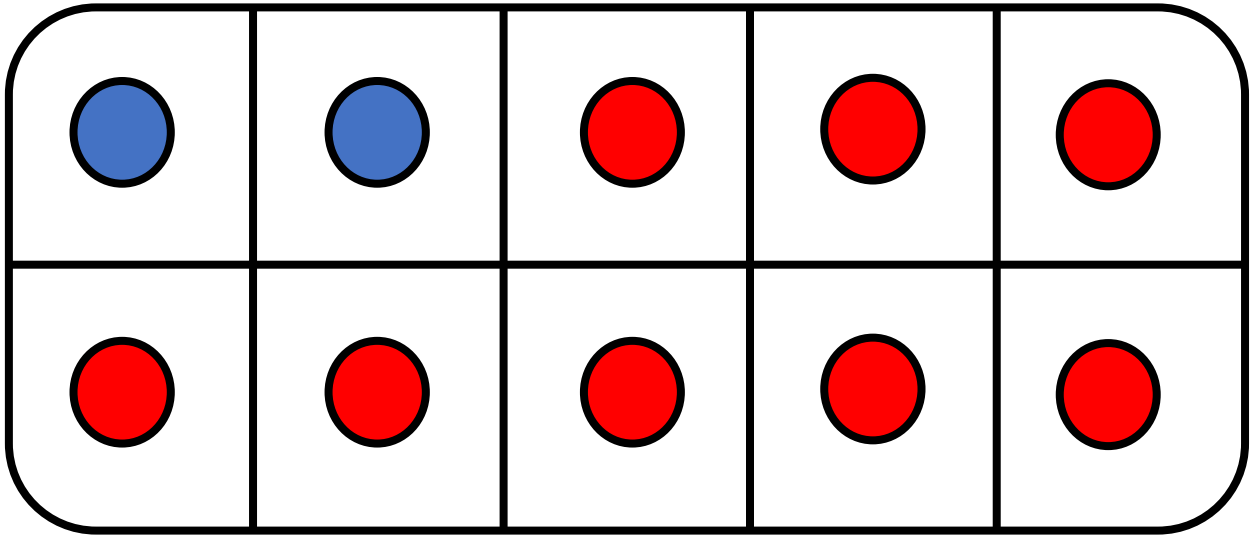

Combien manque-t-il pour faire 10 ?

2 + _____ = 10

CM3: Connaitre les compléments à 10

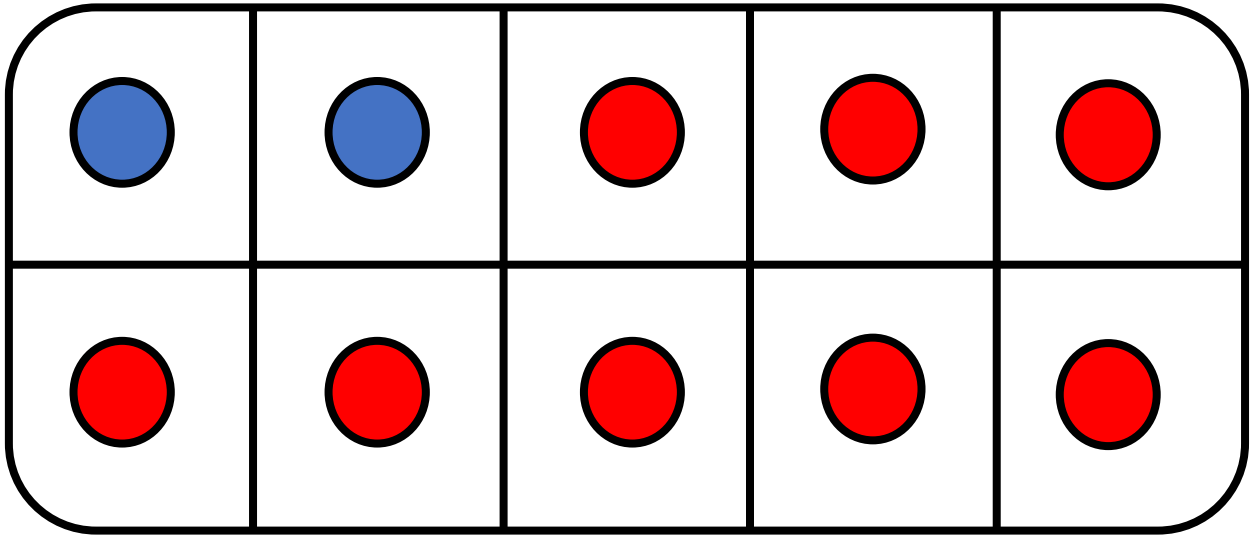

Combien manque-t-il pour faire 10 ?

2 + _____ = 10

8

CM3: Connaitre les compléments à 10

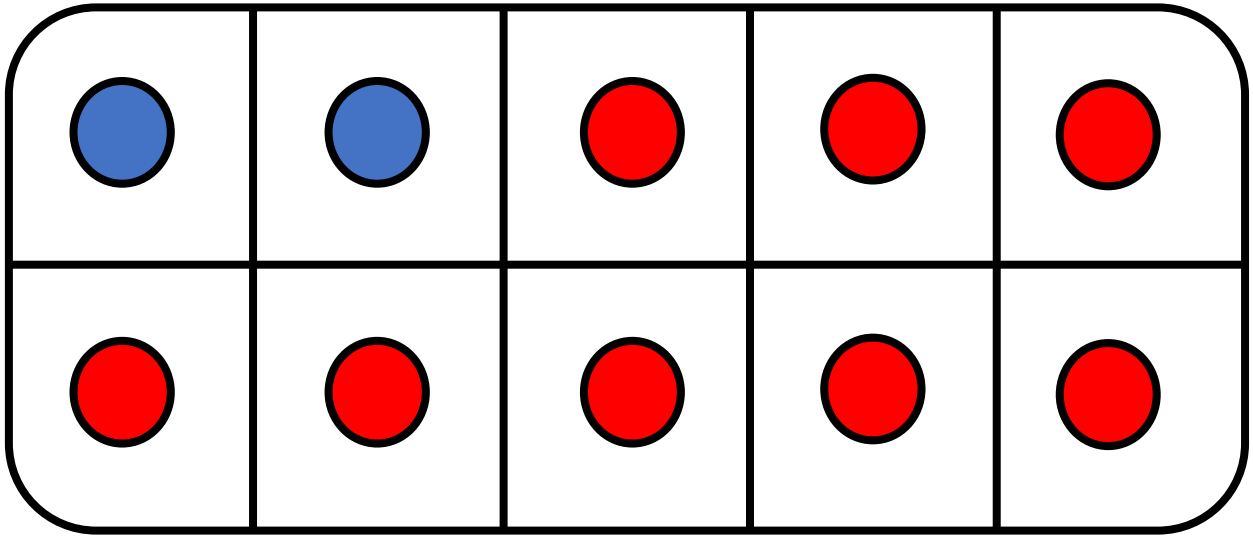

Combien manque-t-il pour faire 10 ?

2 + 8 = 10

8

CM3: Connaitre les compléments à 10

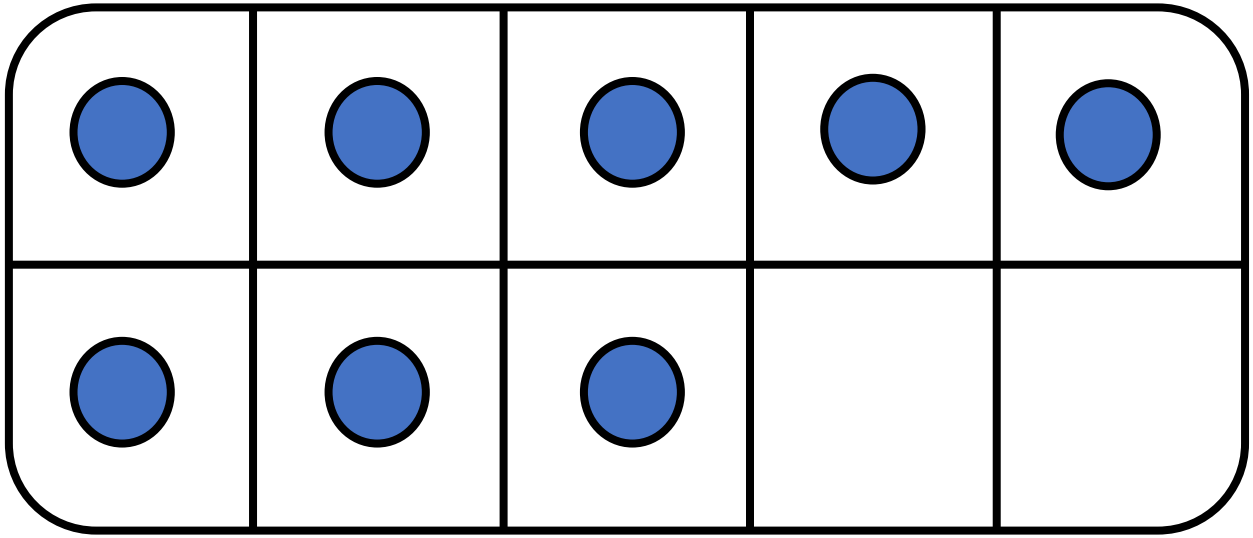

Combien manque-t-il pour faire 10 ?

8 + _____ = 10

CM3: Connaitre les compléments à 10

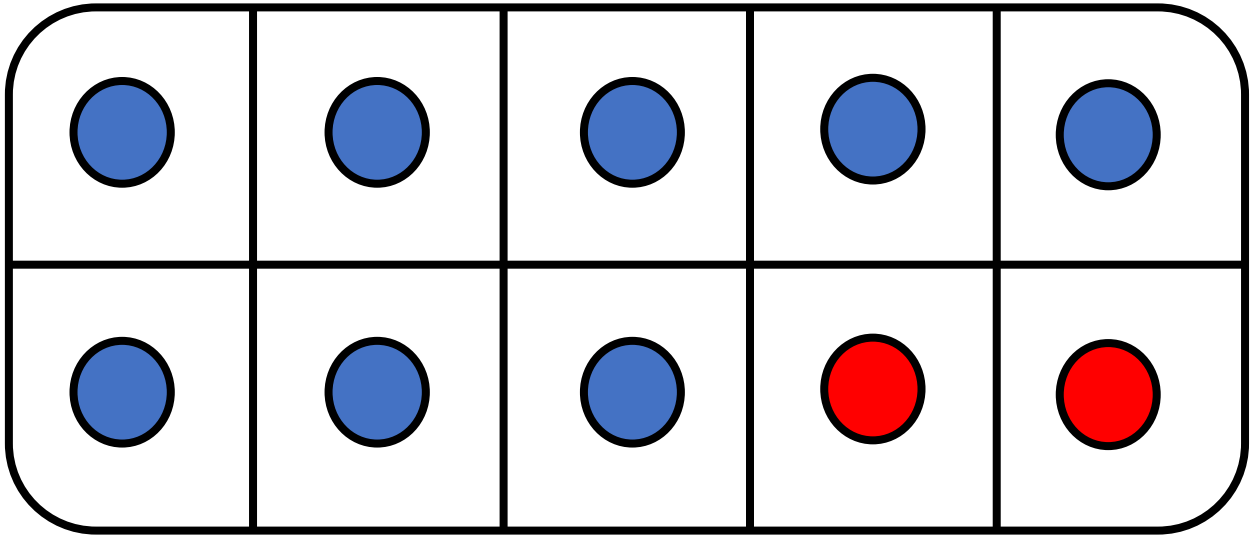

Combien manque-t-il pour faire 10 ?

8 + _____ = 10

CM3: Connaitre les compléments à 10

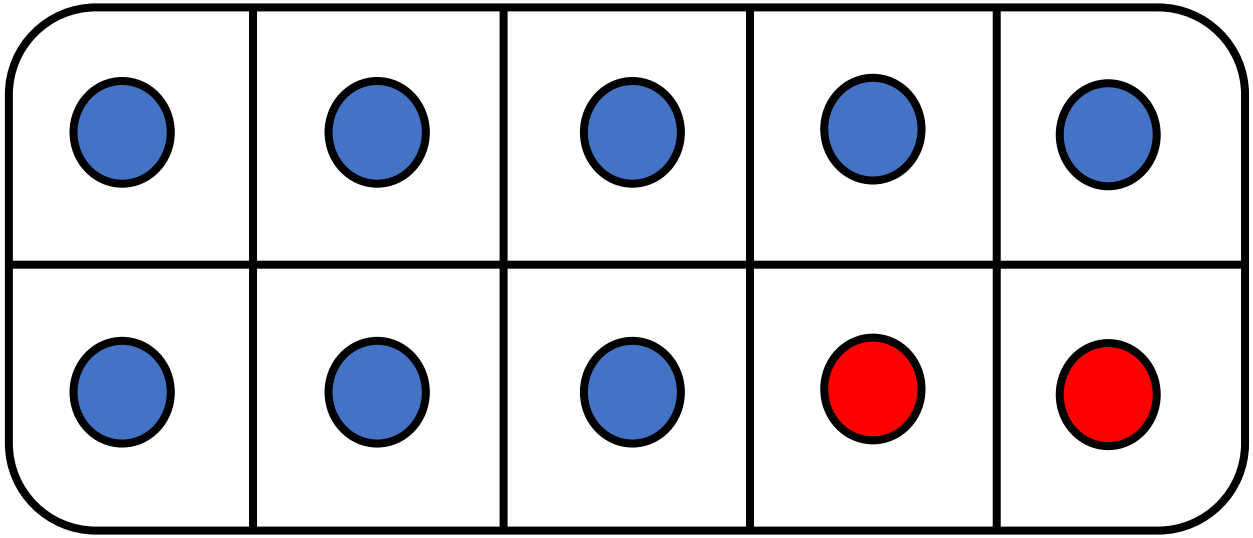

Combien manque-t-il pour faire 10 ?

8 + _____ = 10

2

CM3: Connaitre les compléments à 10

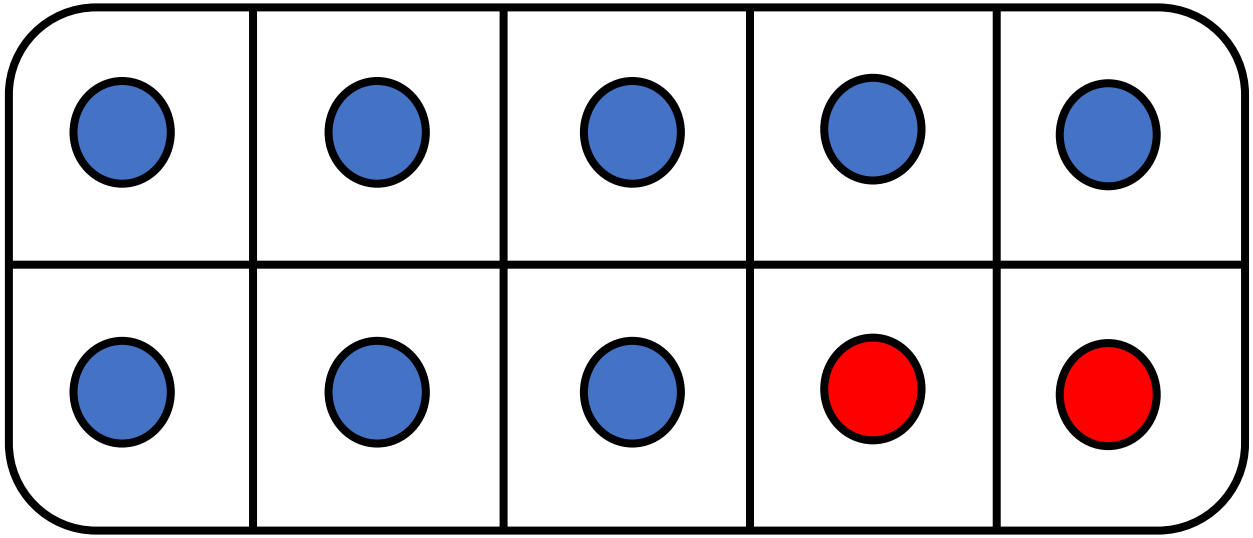

Combien manque-t-il pour faire 10 ?

8 + 2 = 10

2

CM3: Connaitre les compléments à 10

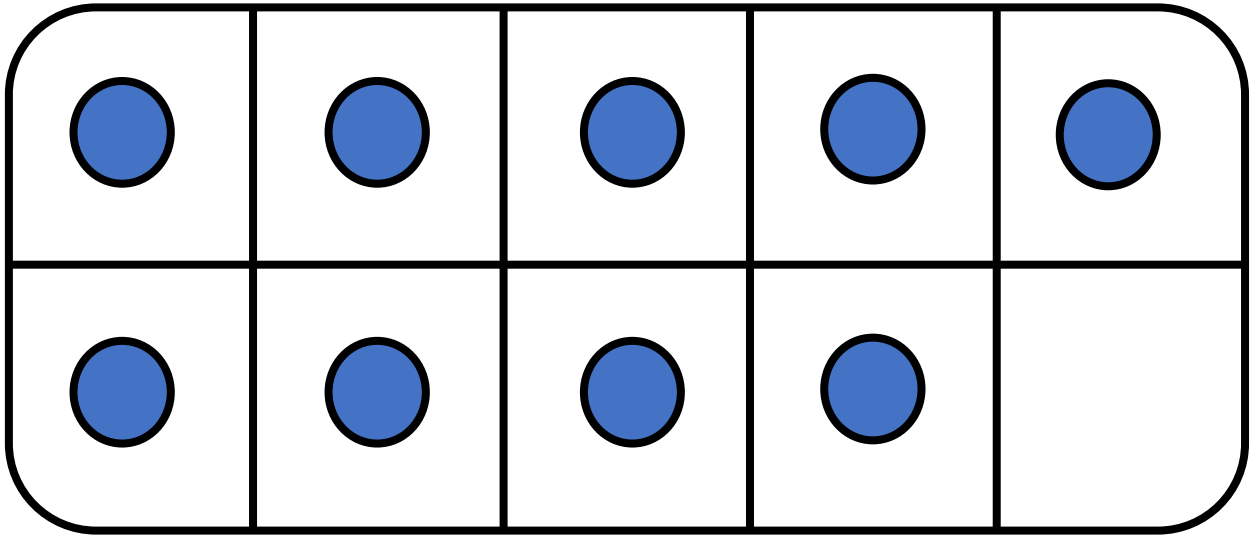

Combien manque-t-il pour faire 10 ?

9 + _____ = 10

CM3: Connaitre les compléments à 10

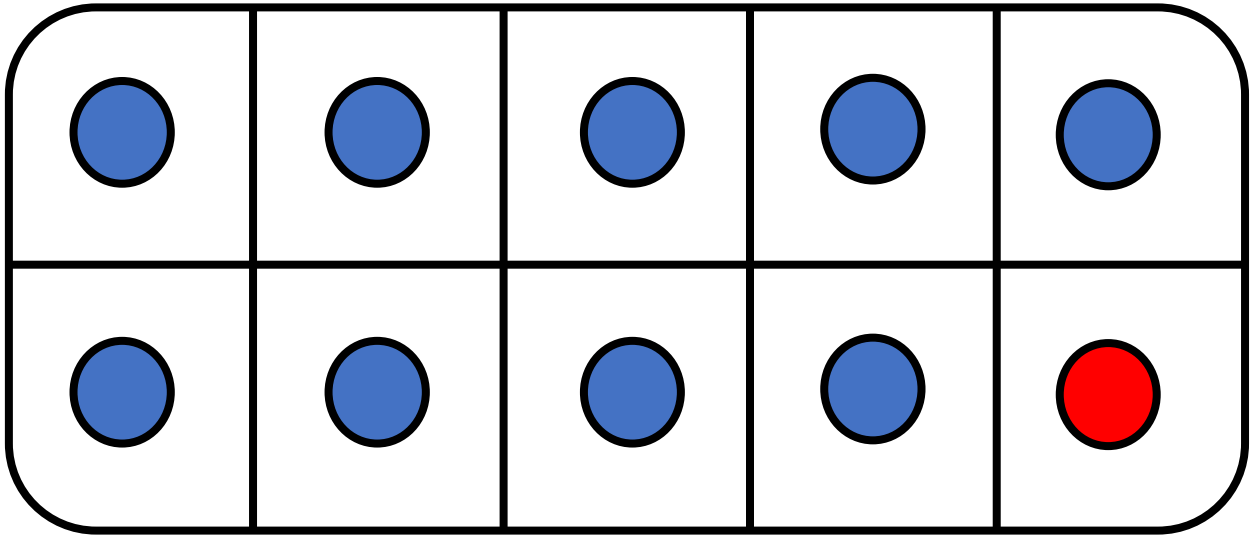

Combien manque-t-il pour faire 10 ?

9 + _____ = 10

CM3: Connaitre les compléments à 10

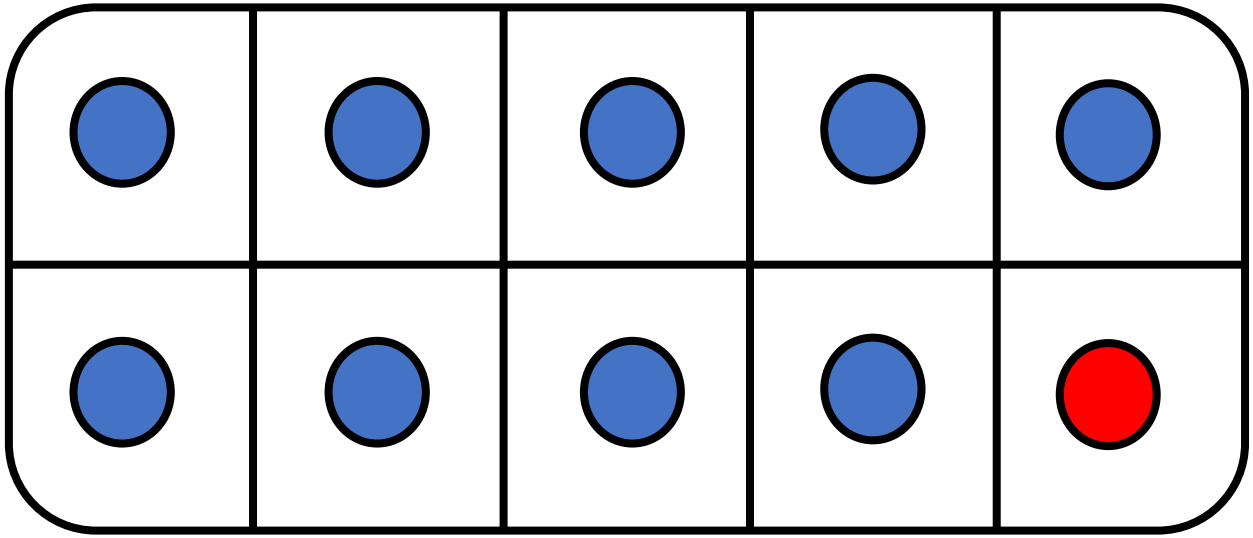

Combien manque-t-il pour faire 10 ?

9 + _____ = 10

1

CM3: Connaitre les compléments à 10

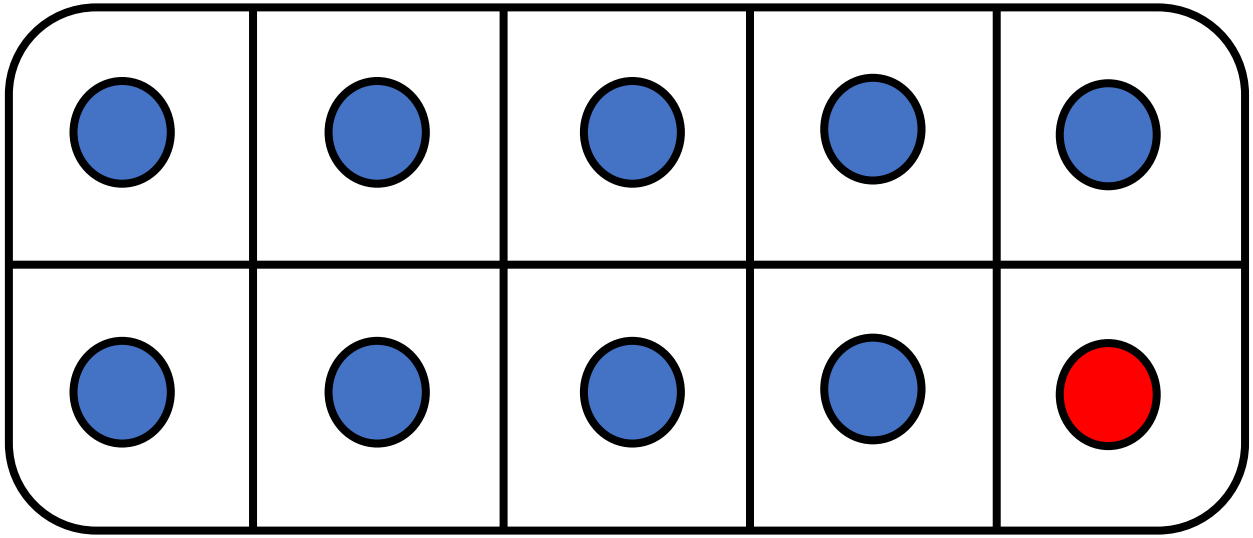

Combien manque-t-il pour faire 10 ?

9 + 1 = 10

1

CM3: Connaitre les compléments à 10

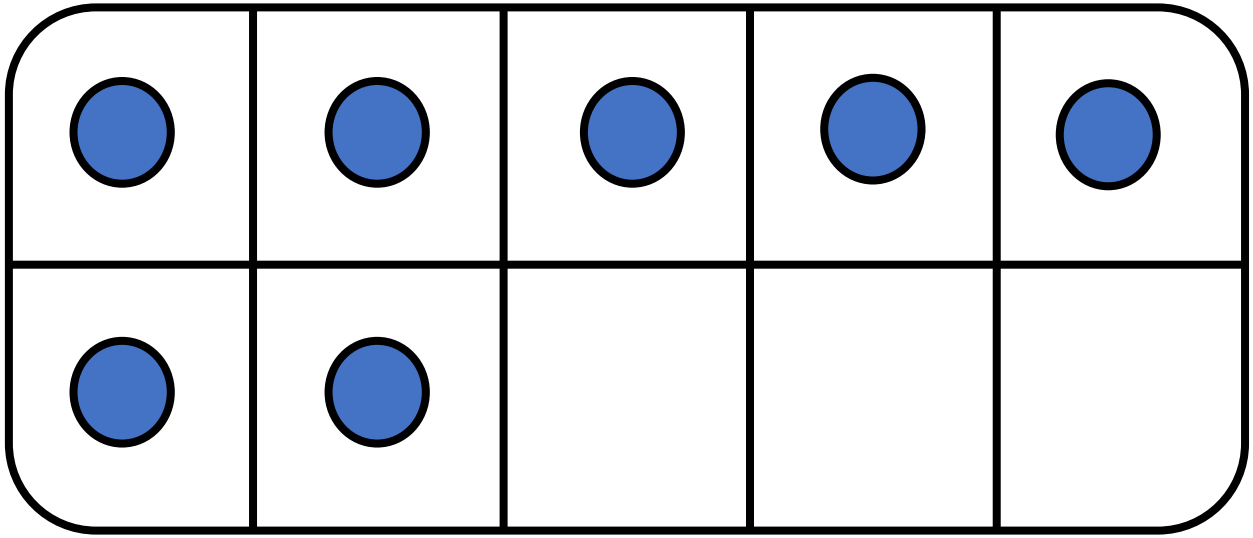

Combien manque-t-il pour faire 10 ?

7 + _____ = 10

CM3: Connaitre les compléments à 10

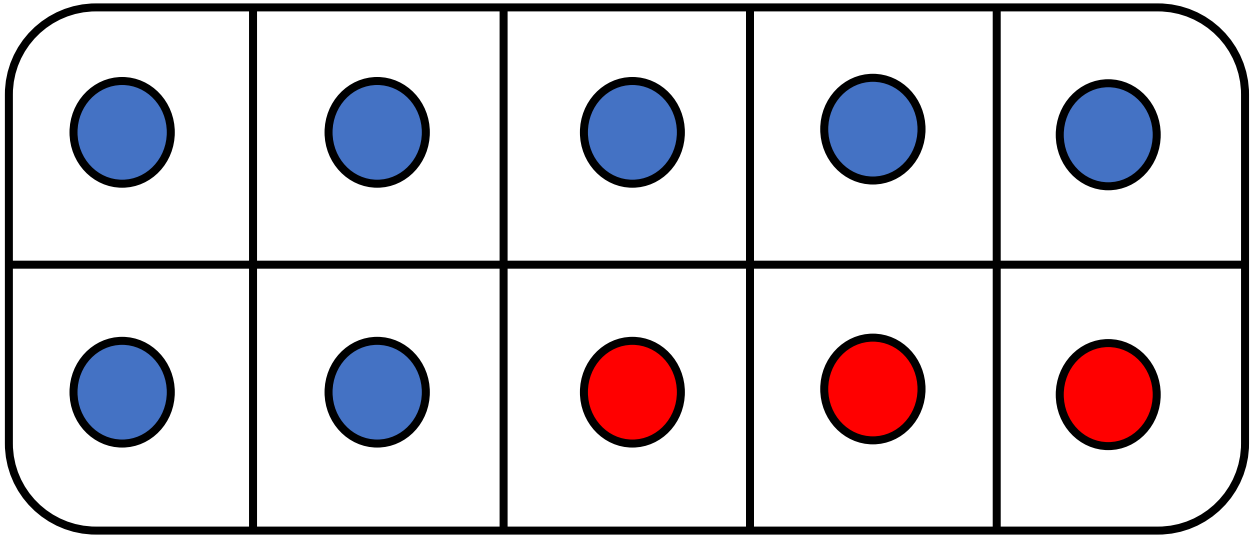

Combien manque-t-il pour faire 10 ?

7 + _____ = 10

CM3: Connaitre les compléments à 10

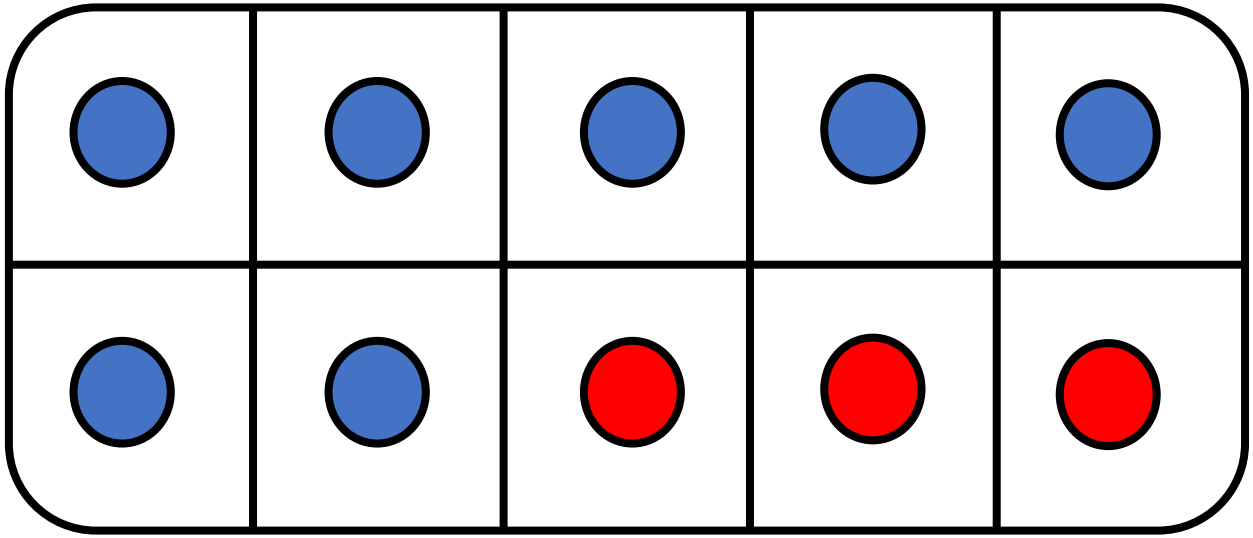

Combien manque-t-il pour faire 10 ?

7 + _____ = 10

3

CM3: Connaitre les compléments à 10

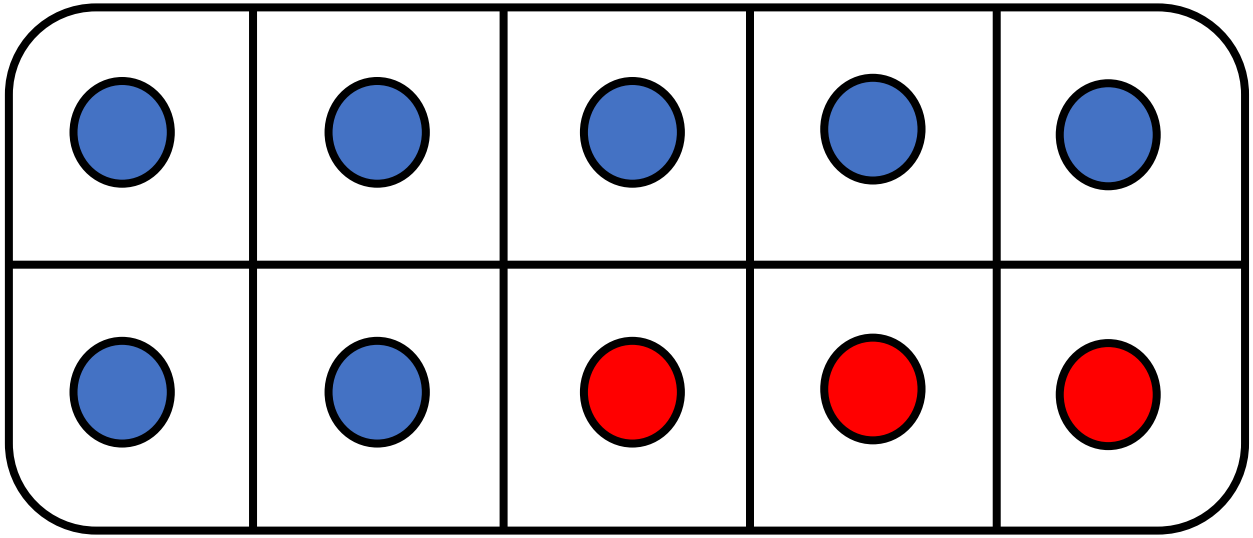

Combien manque-t-il pour faire 10 ?

7 + 3 = 10

3

CM3: Connaitre les compléments à 10

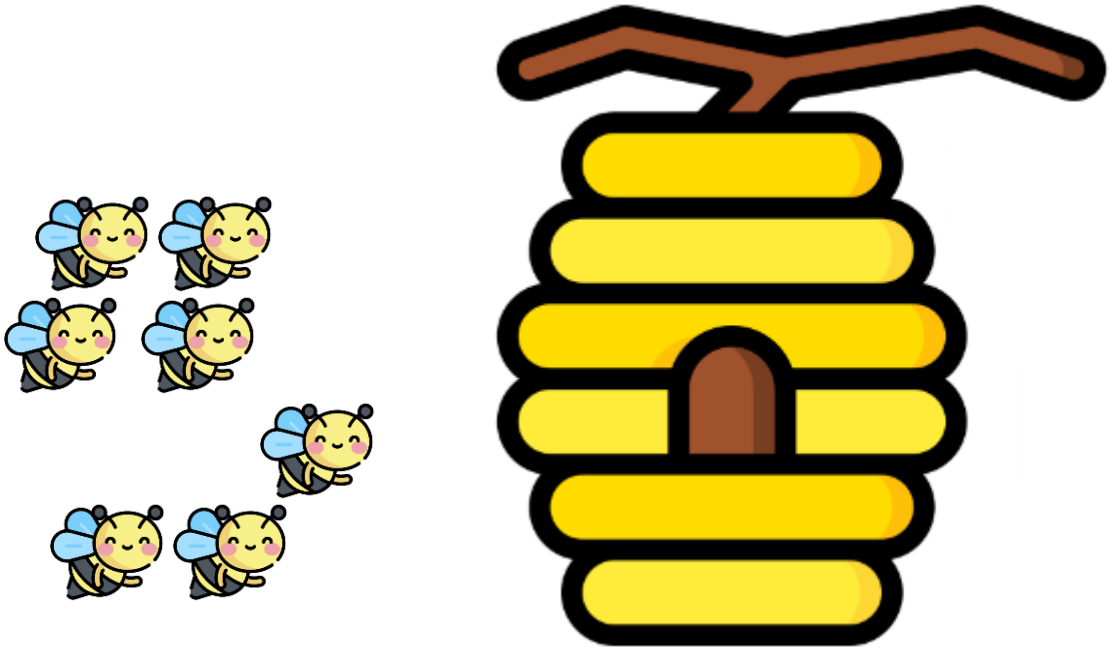

Il y a 10 abeilles en tout. Combien sont dans la ruche ?

7 + _____ = 10

CM3: Connaitre les compléments à 10

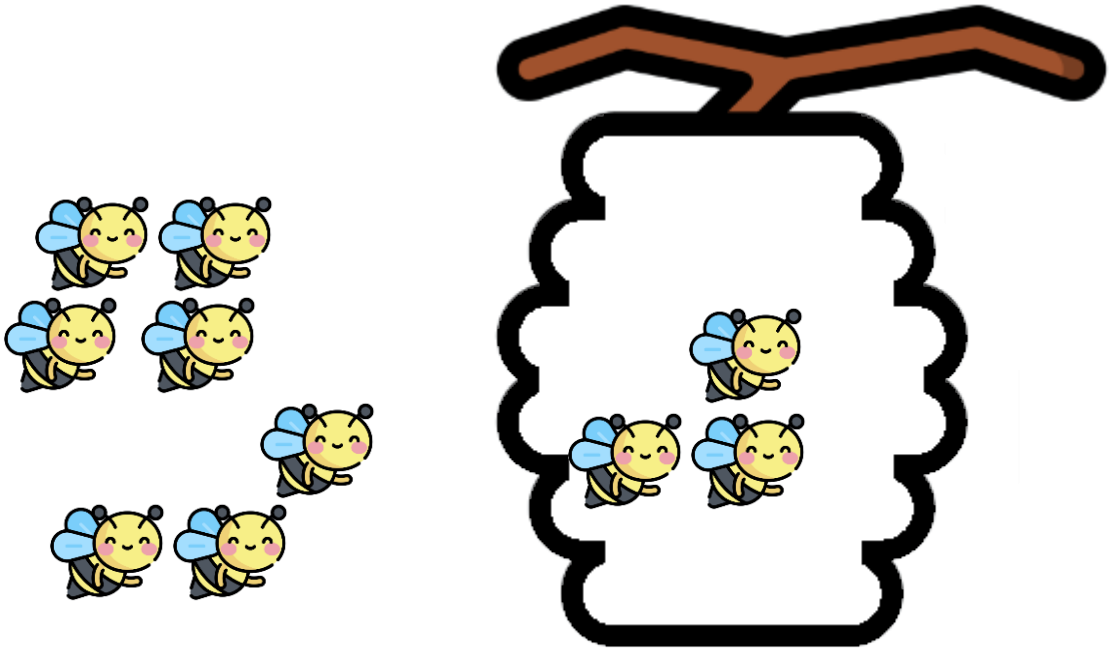

Il y a 10 abeilles en tout. Combien sont dans la ruche ?

7 + _____ = 10

CM3: Connaitre les compléments à 10

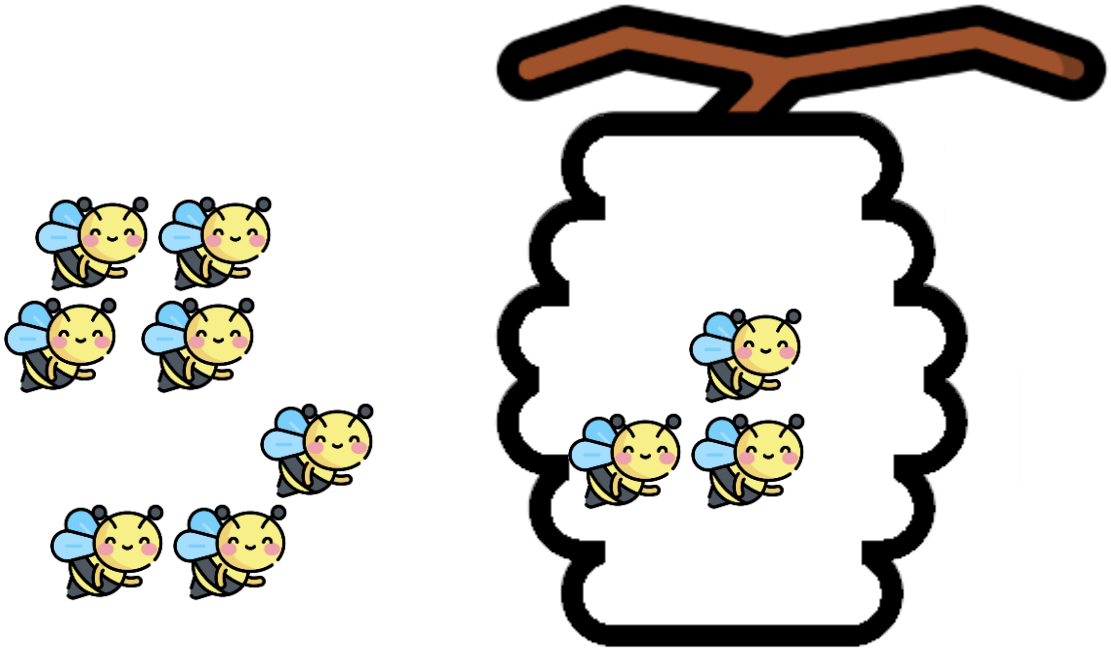

Il y a 10 abeilles en tout. Combien sont dans la ruche ?

7 + _____ = 10

3

CM3: Connaitre les compléments à 10

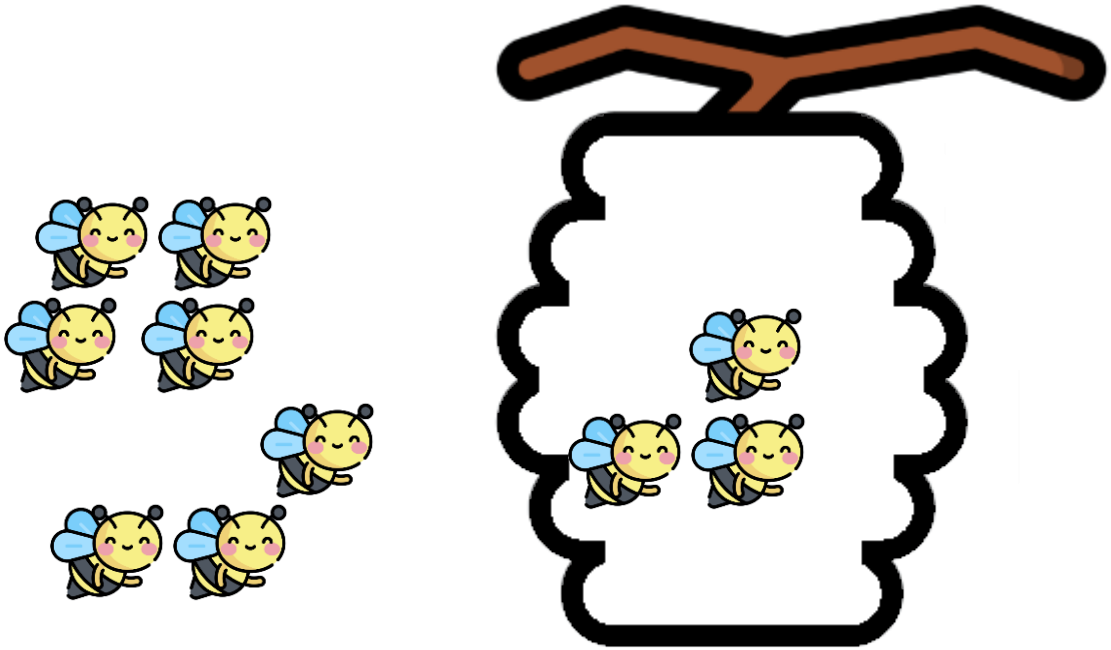

Il y a 10 abeilles en tout. Combien sont dans la ruche ?

7 + 3 = 10

3

CM3: Connaitre les compléments à 10

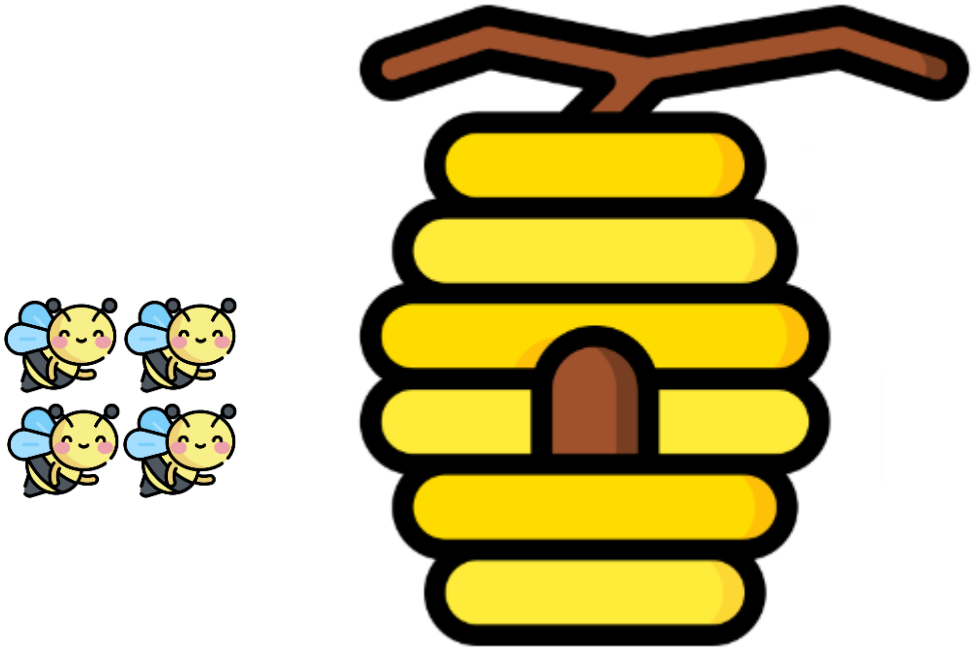

Il y a 10 abeilles en tout. Combien sont dans la ruche ?

4 + _____ = 10

CM3: Connaitre les compléments à 10

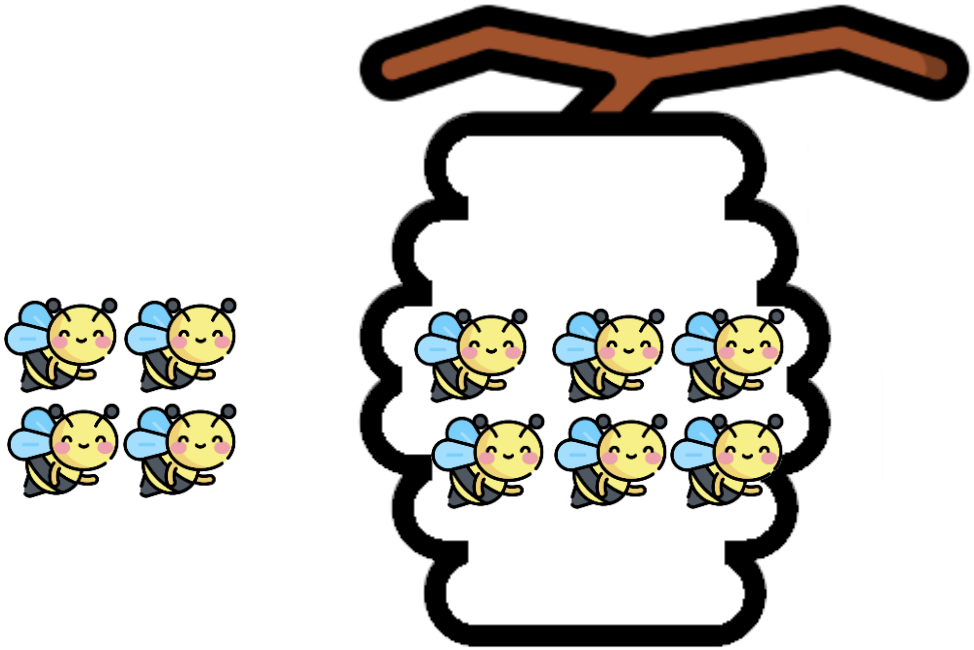

Il y a 10 abeilles en tout. Combien sont dans la ruche ?

4 + _____ = 10

CM3: Connaitre les compléments à 10

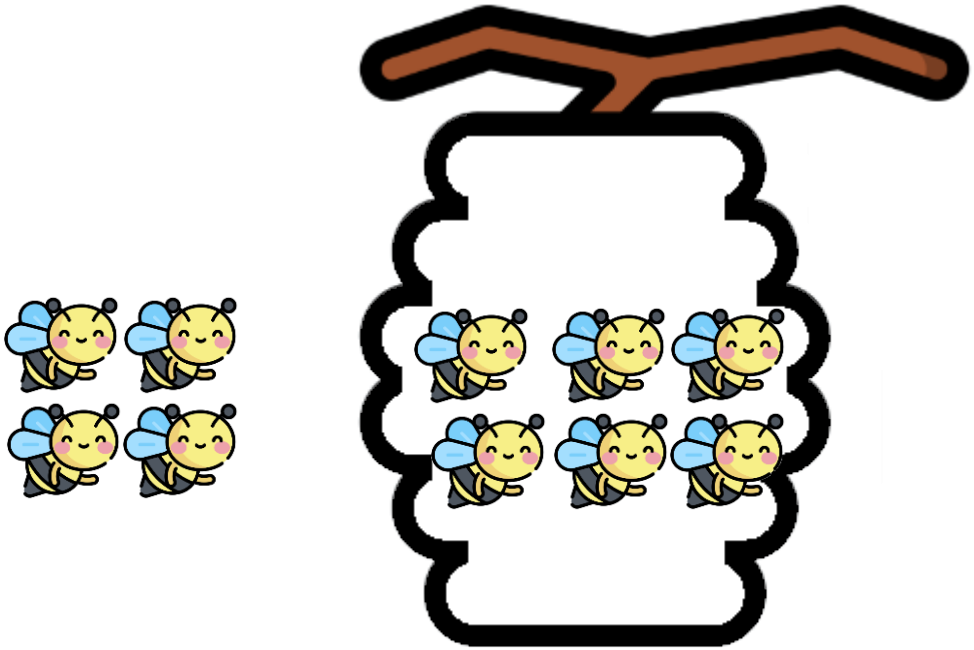

Il y a 10 abeilles en tout. Combien sont dans la ruche ?

4 + _____ = 10

6

CM3: Connaitre les compléments à 10

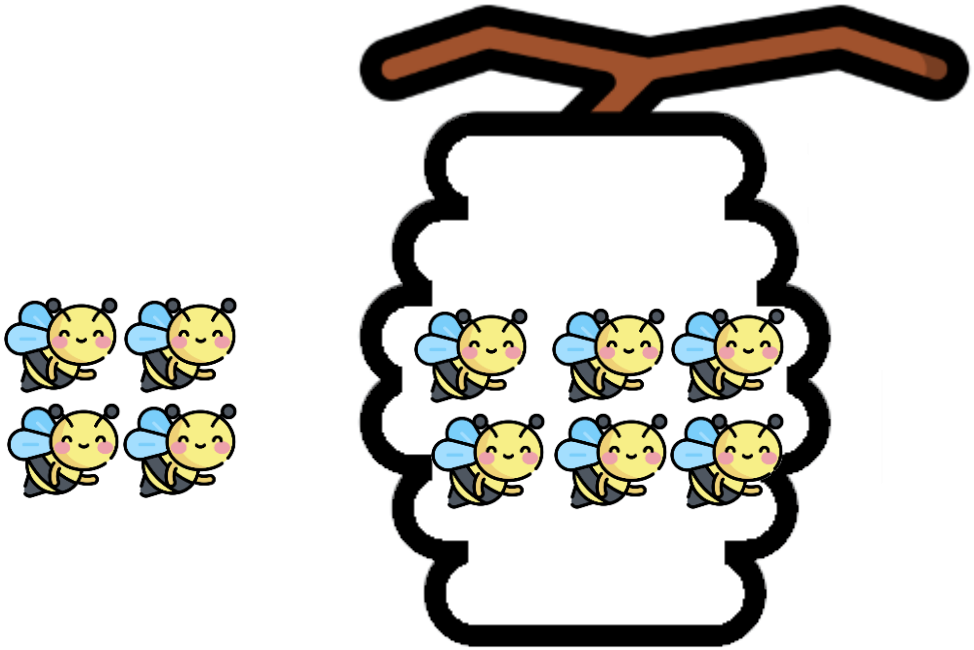

Il y a 10 abeilles en tout. Combien sont dans la ruche ?

4 + 6 = 10

6

CM3: Connaitre les compléments à 10

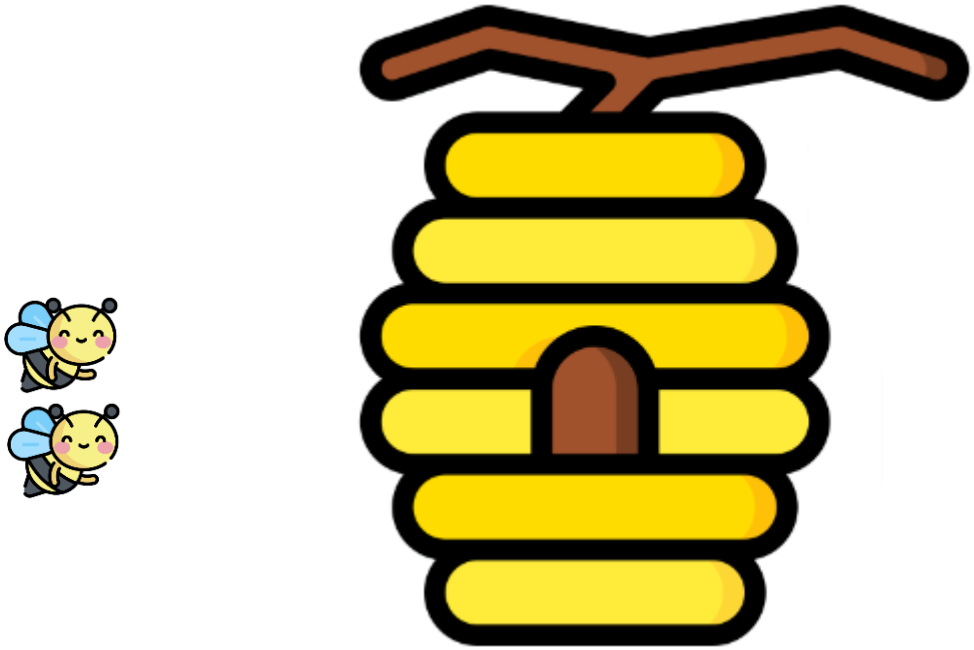

Il y a 10 abeilles en tout. Combien sont dans la ruche ?

2 + _____ = 10

CM3: Connaitre les compléments à 10

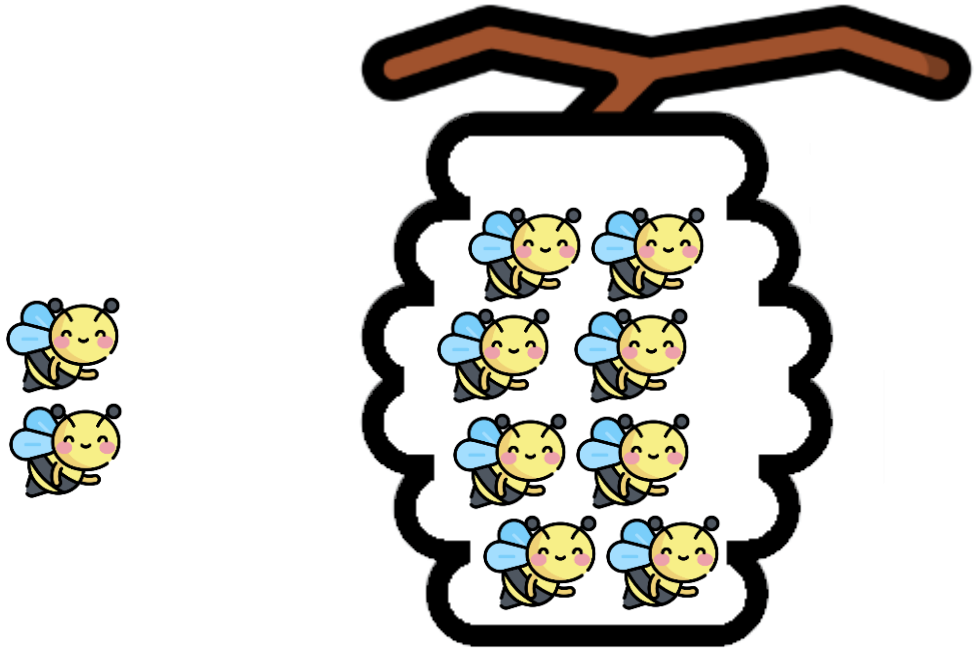

Il y a 10 abeilles en tout. Combien sont dans la ruche ?

2 + _____ = 10

CM3: Connaitre les compléments à 10

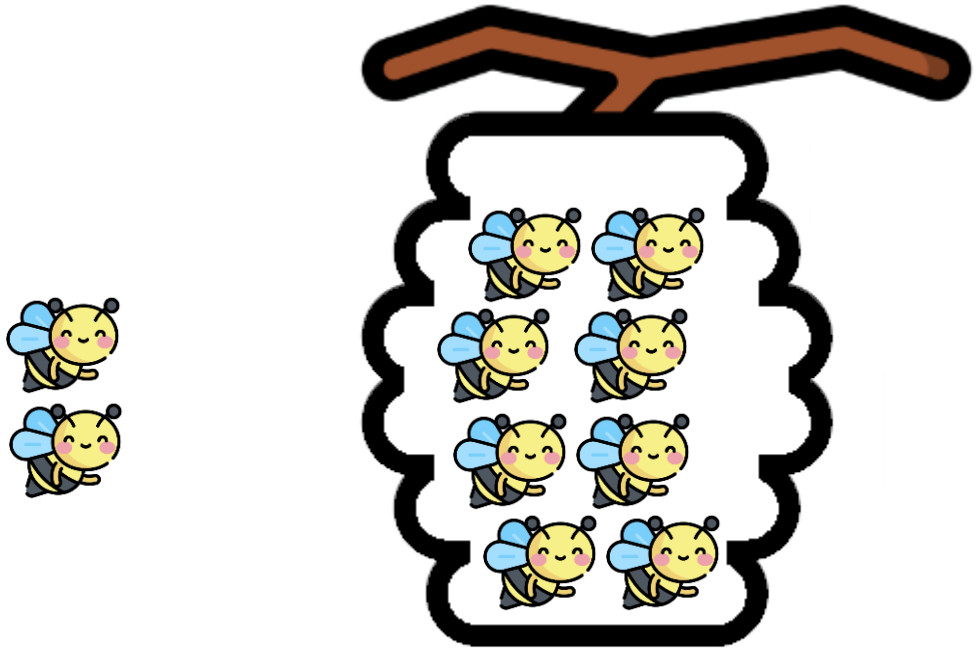

Il y a 10 abeilles en tout. Combien sont dans la ruche ?

2 + _____ = 10

8

CM3: Connaitre les compléments à 10

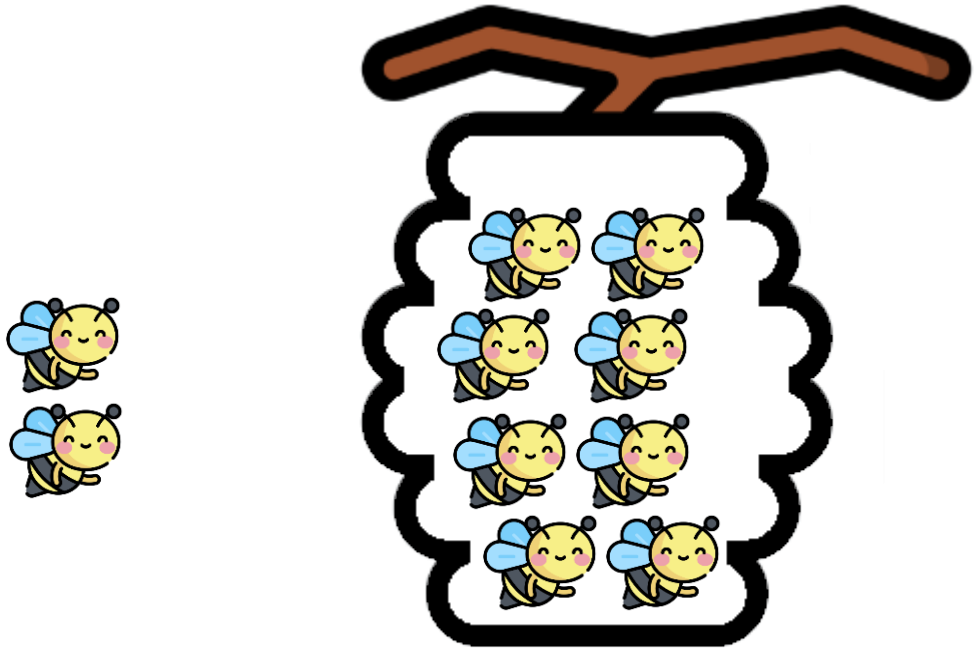

Il y a 10 abeilles en tout. Combien sont dans la ruche ?

2 + 8 = 10

8

CM3: Connaitre les compléments à 10

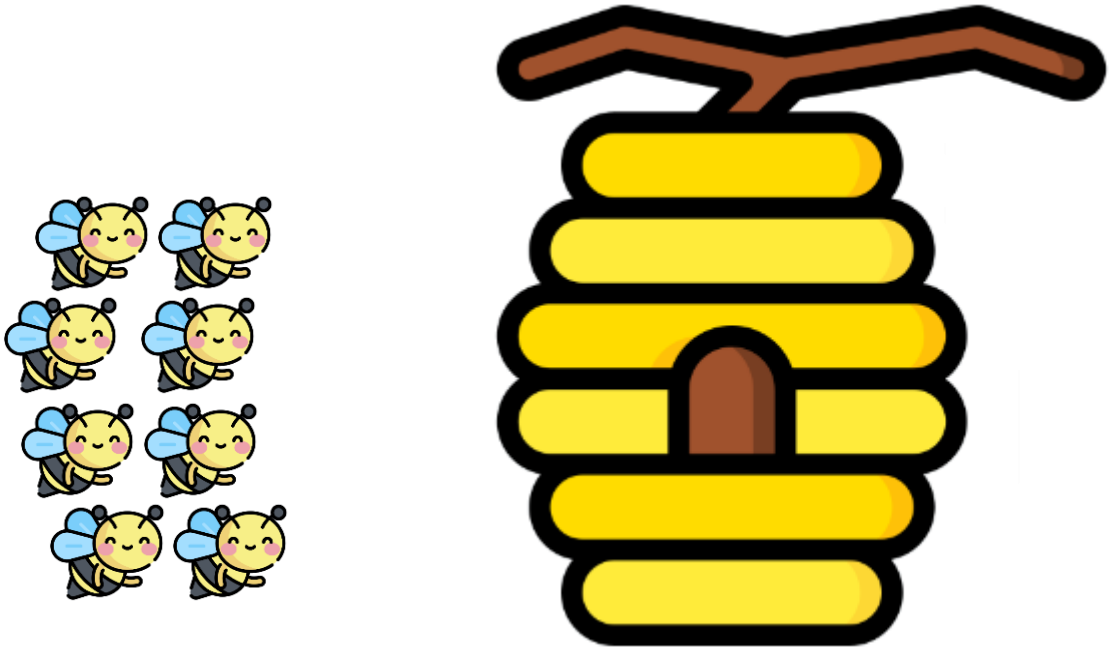

Il y a 10 abeilles en tout. Combien sont dans la ruche ?

8 + _____ = 10

CM3: Connaitre les compléments à 10

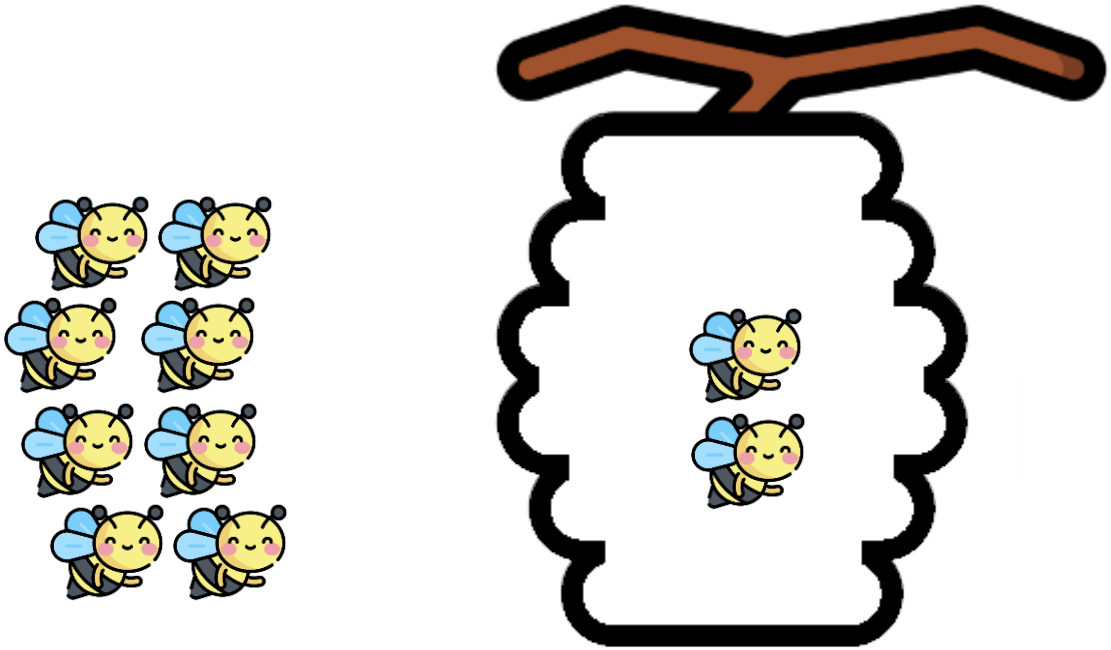

Il y a 10 abeilles en tout. Combien sont dans la ruche ?

8 + _____ = 10

CM3: Connaitre les compléments à 10

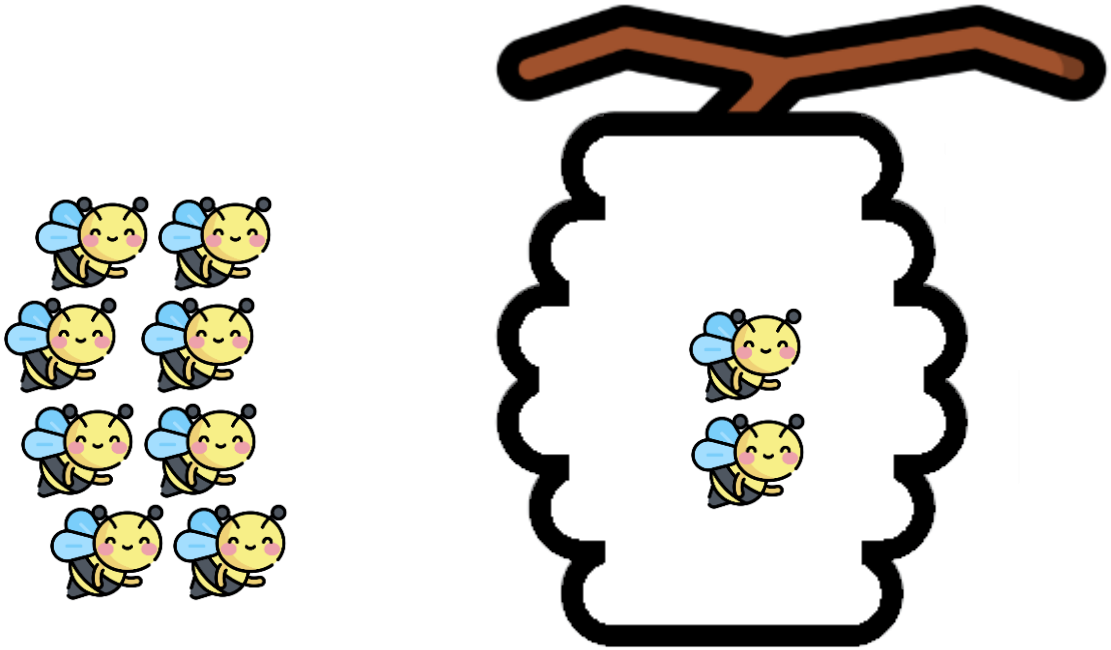

Il y a 10 abeilles en tout. Combien sont dans la ruche ?

8 + _____ = 10

2

CM3: Connaitre les compléments à 10

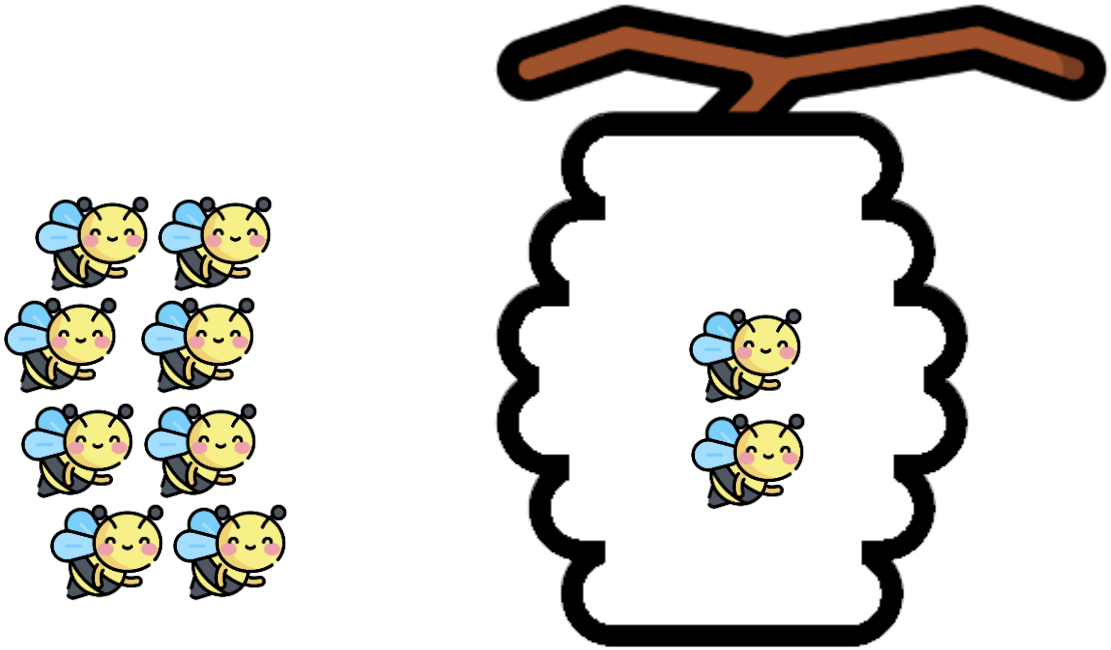

Il y a 10 abeilles en tout. Combien sont dans la ruche ?

8 + 2 = 10

2

CM3: Connaitre les compléments à 10

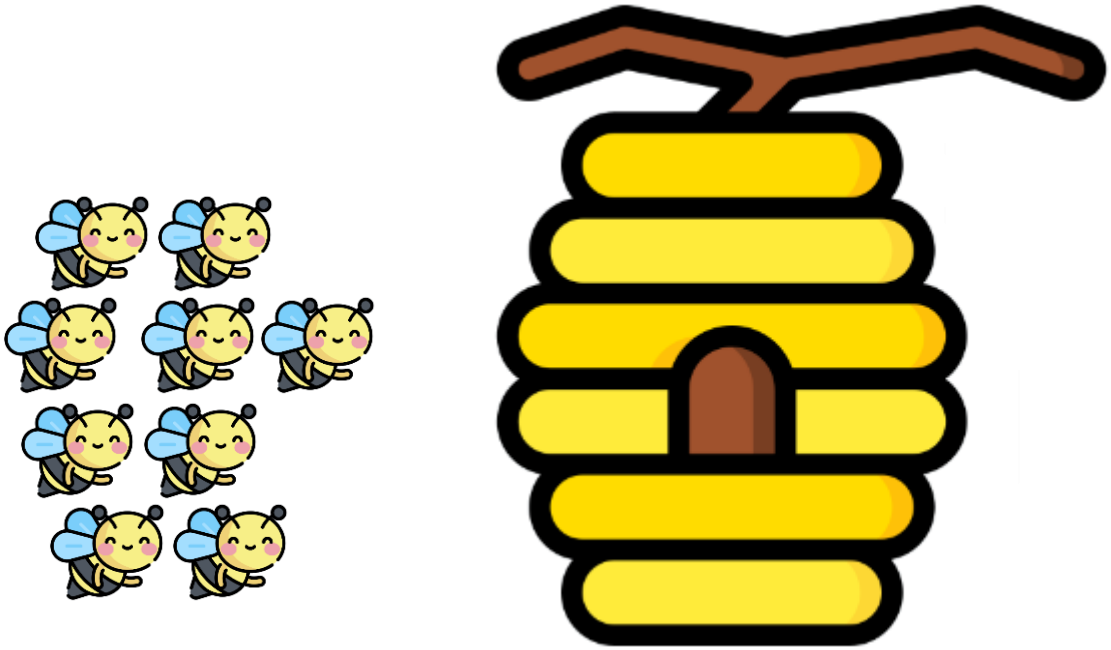

Il y a 10 abeilles en tout. Combien sont dans la ruche ?

9 + _____ = 10

CM3: Connaitre les compléments à 10

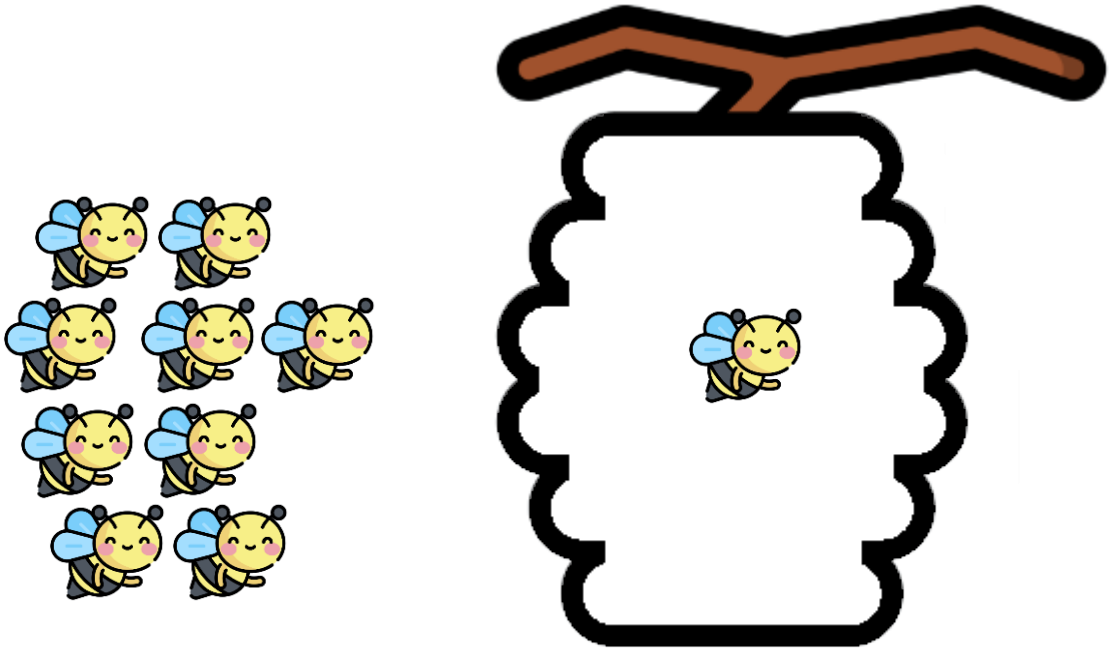

Il y a 10 abeilles en tout. Combien sont dans la ruche ?

9 + _____ = 10

CM3: Connaitre les compléments à 10

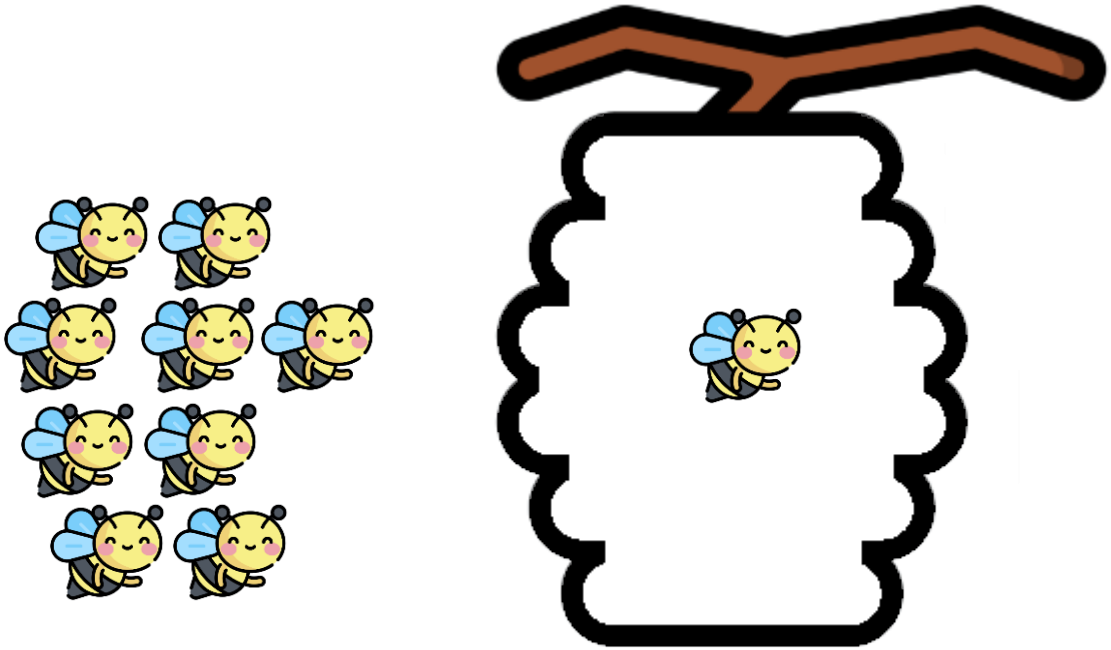

Il y a 10 abeilles en tout. Combien sont dans la ruche ?

9 + _____ = 10

1

CM3: Connaitre les compléments à 10

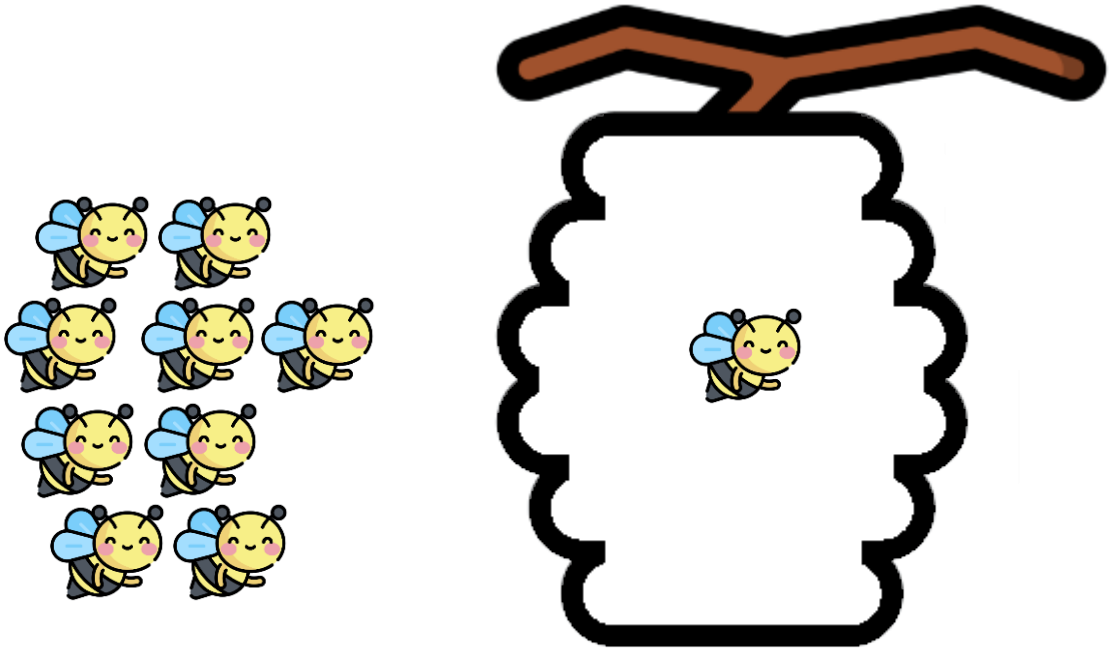

Il y a 10 abeilles en tout. Combien sont dans la ruche ?

9 + 1 = 10

1

CM3: Connaitre les compléments à 10

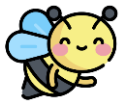

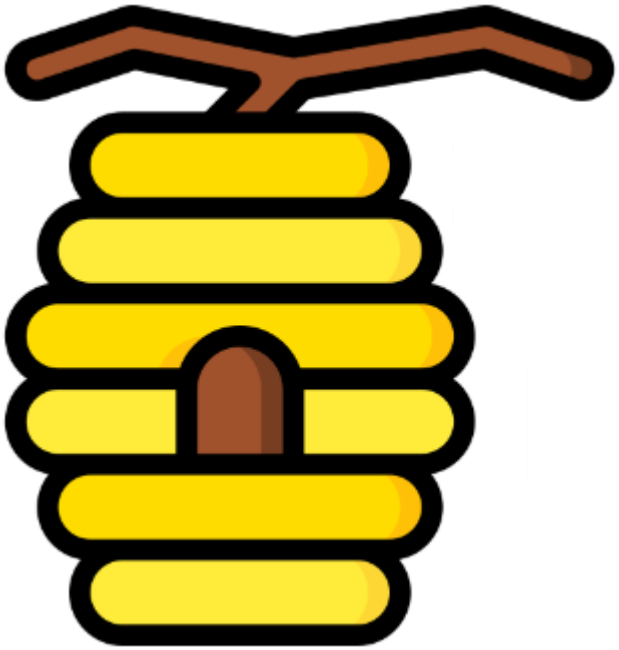

Il y a 10 abeilles en tout. Combien sont dans la ruche ?

1 + _____ = 10

CM3: Connaitre les compléments à 10

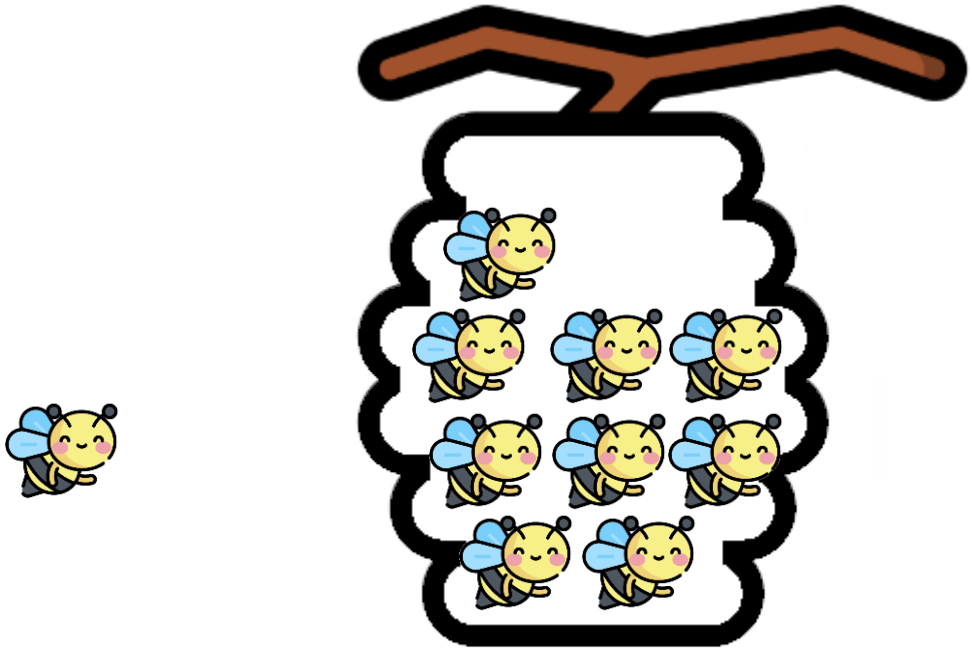

Il y a 10 abeilles en tout. Combien sont dans la ruche ?

1 + _____ = 10

CM3: Connaitre les compléments à 10

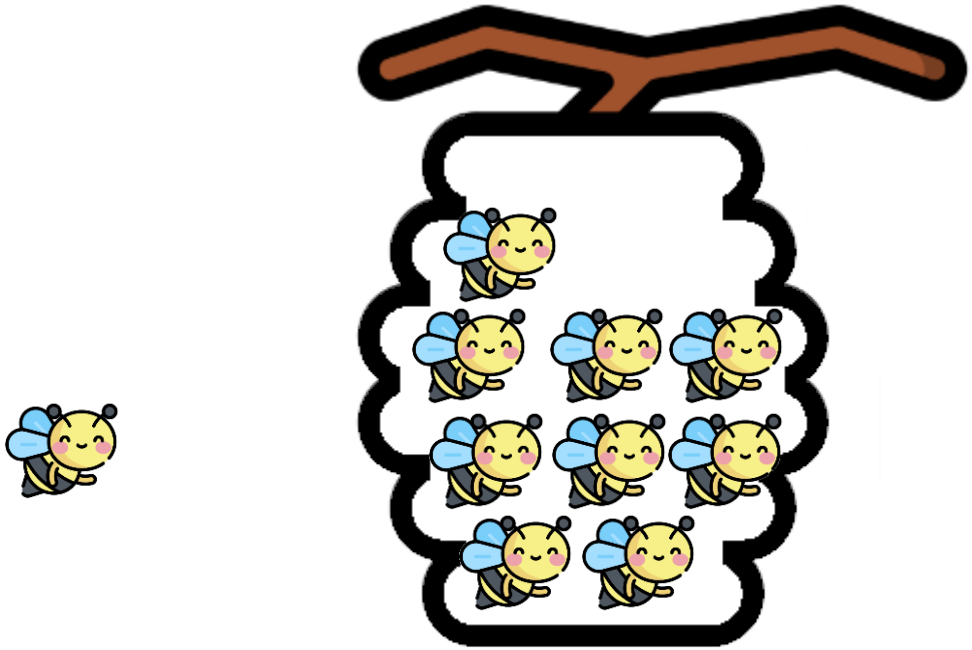

Il y a 10 abeilles en tout. Combien sont dans la ruche ?

1 + _____ = 10

9

CM3: Connaitre les compléments à 10

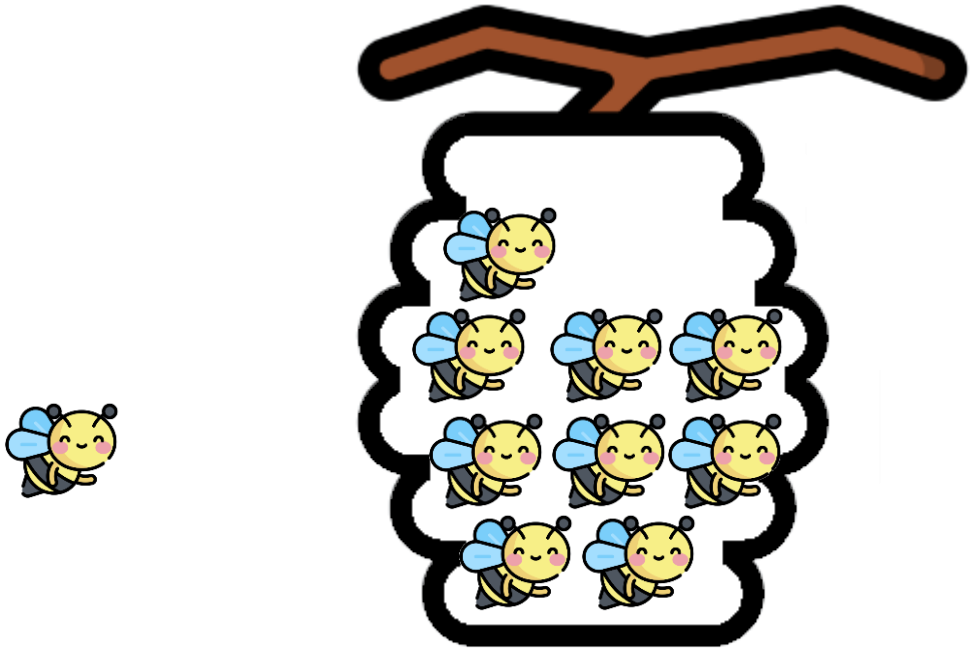

Il y a 10 abeilles en tout. Combien sont dans la ruche ?

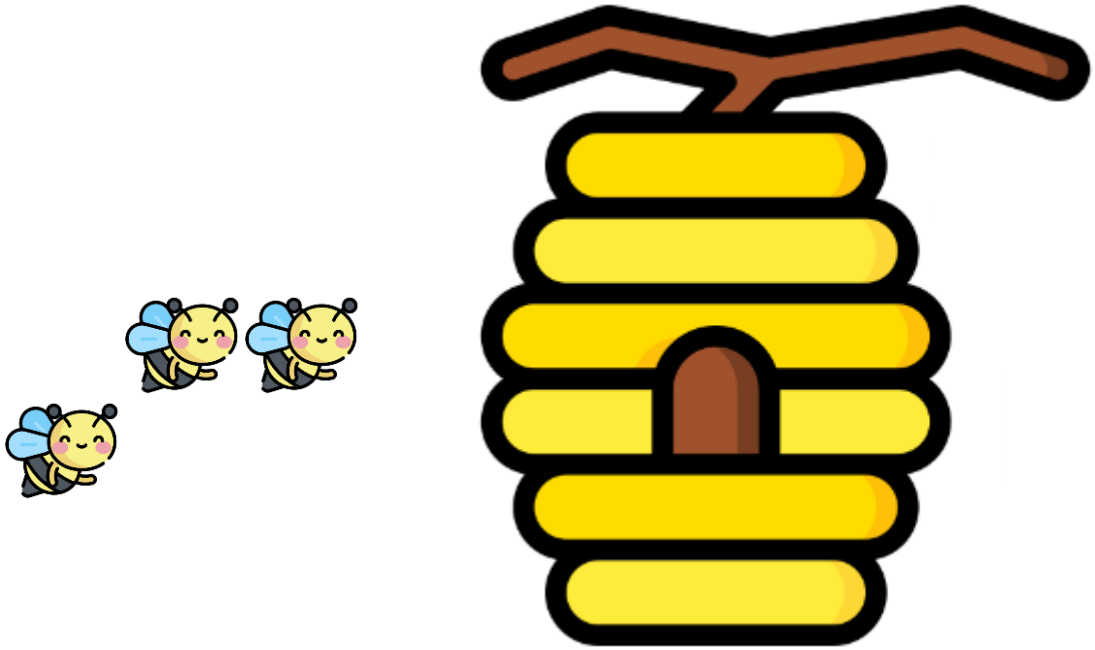

1 + 9 = 10

9

CM3: Connaitre les compléments à 10

Il y a 10 abeilles en tout. Combien sont dans la ruche ?

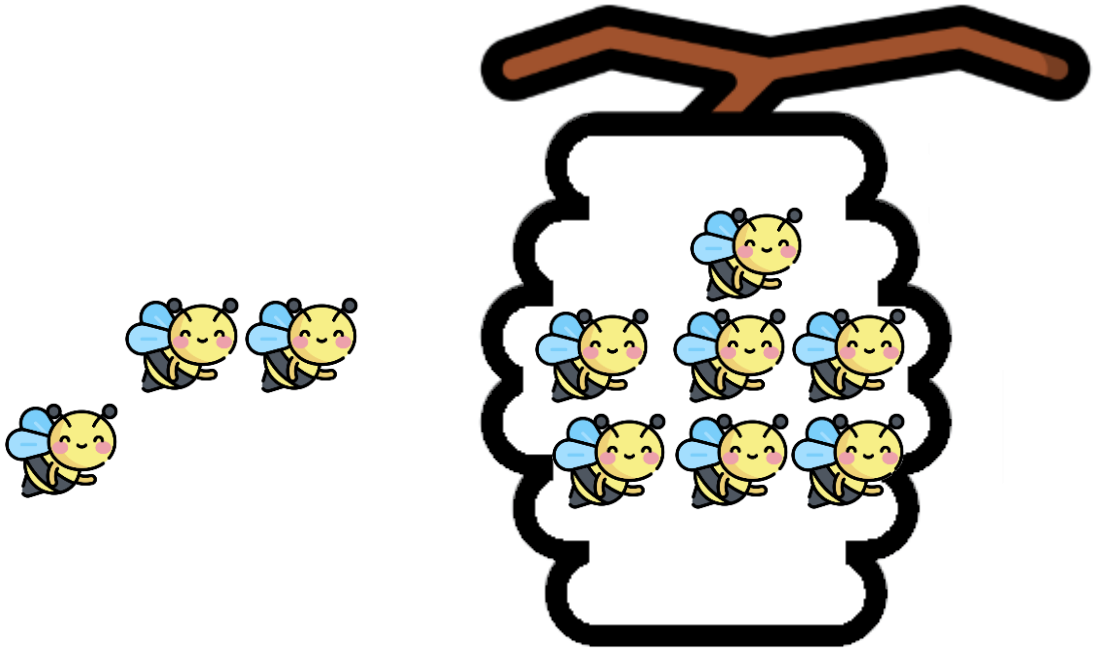

3 + _____ = 10

CM3: Connaitre les compléments à 10

Il y a 10 abeilles en tout. Combien sont dans la ruche ?

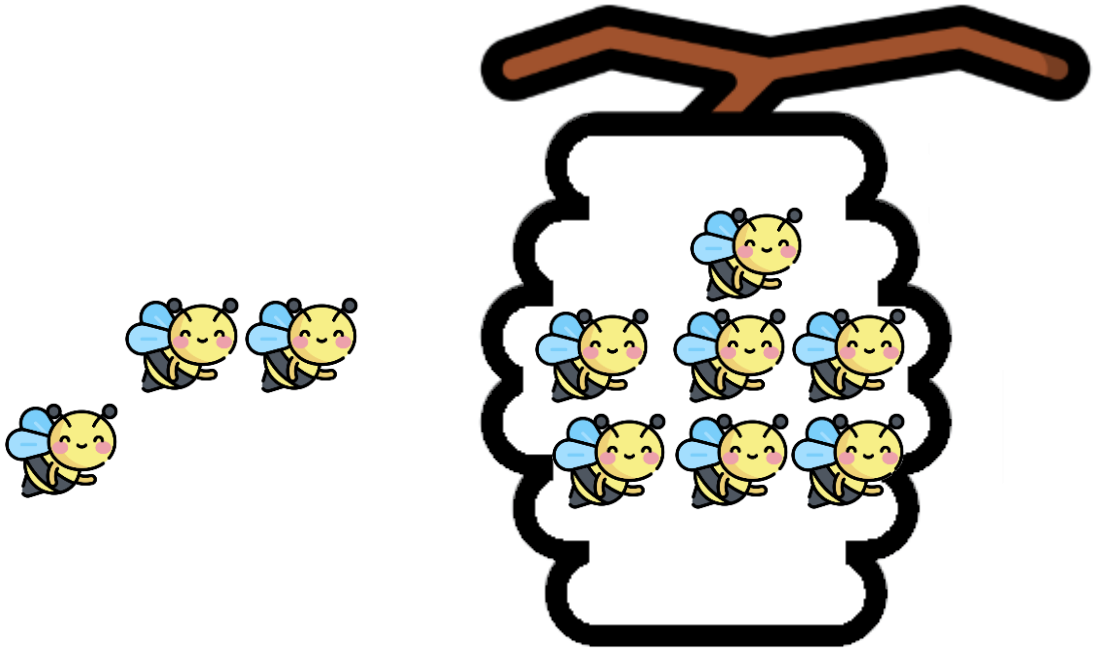

3 + _____ = 10

CM3: Connaitre les compléments à 10

Il y a 10 abeilles en tout. Combien sont dans la ruche ?

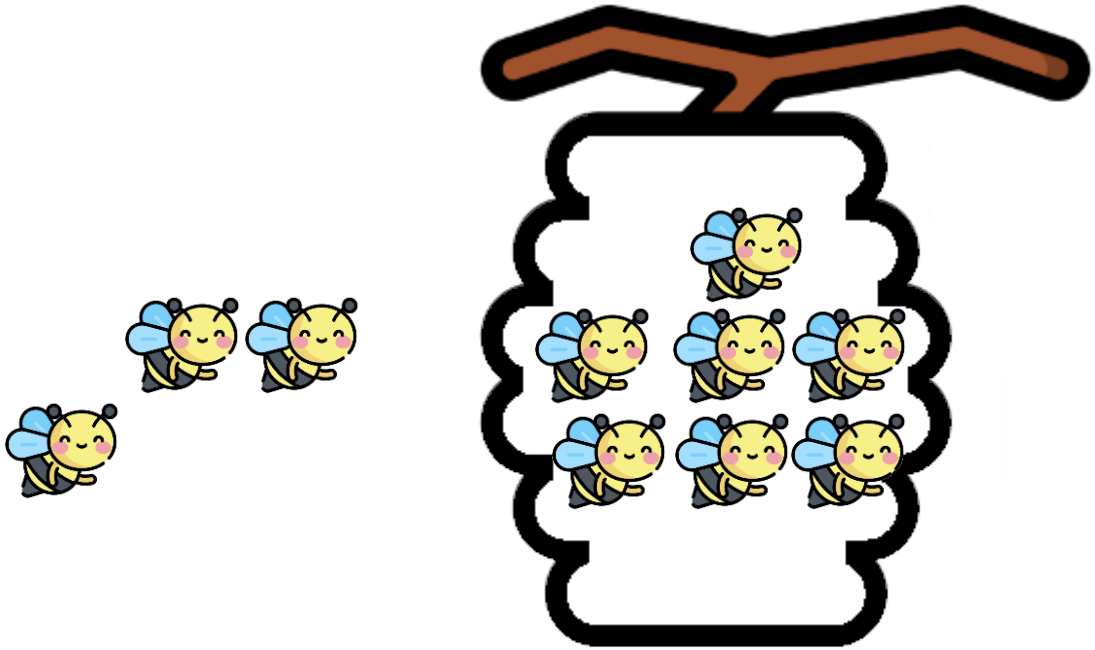

3 + _____ = 10

7

CM3: Connaitre les compléments à 10

Il y a 10 abeilles en tout. Combien sont dans la ruche ?

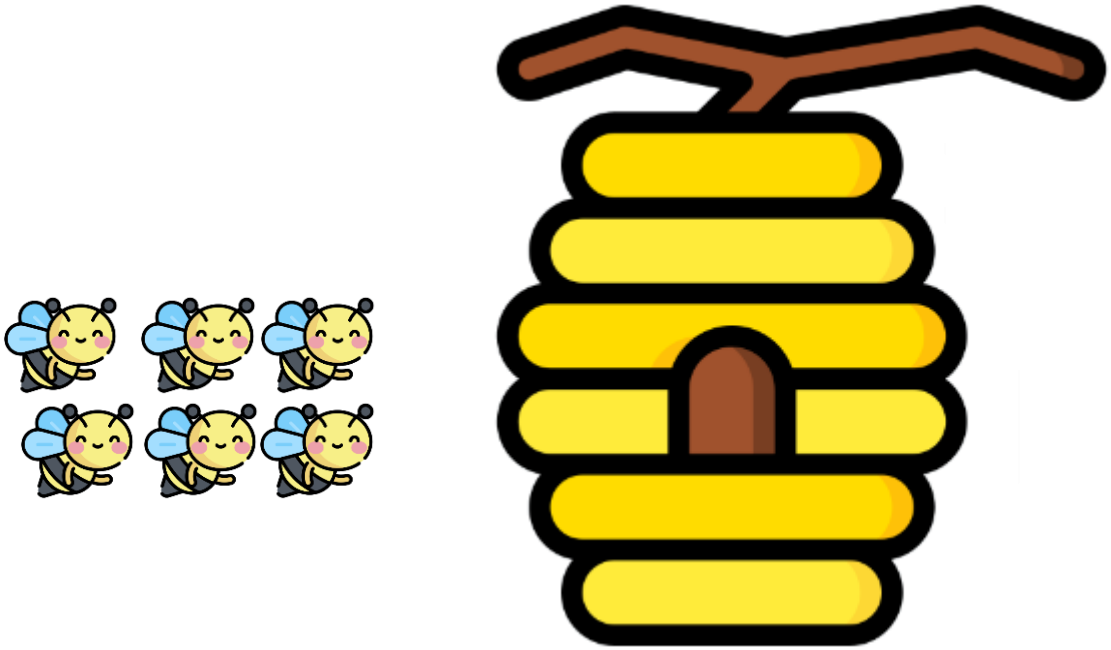

3 + 7 = 10

7

CM3: Connaitre les compléments à 10

Il y a 10 abeilles en tout. Combien sont dans la ruche ?

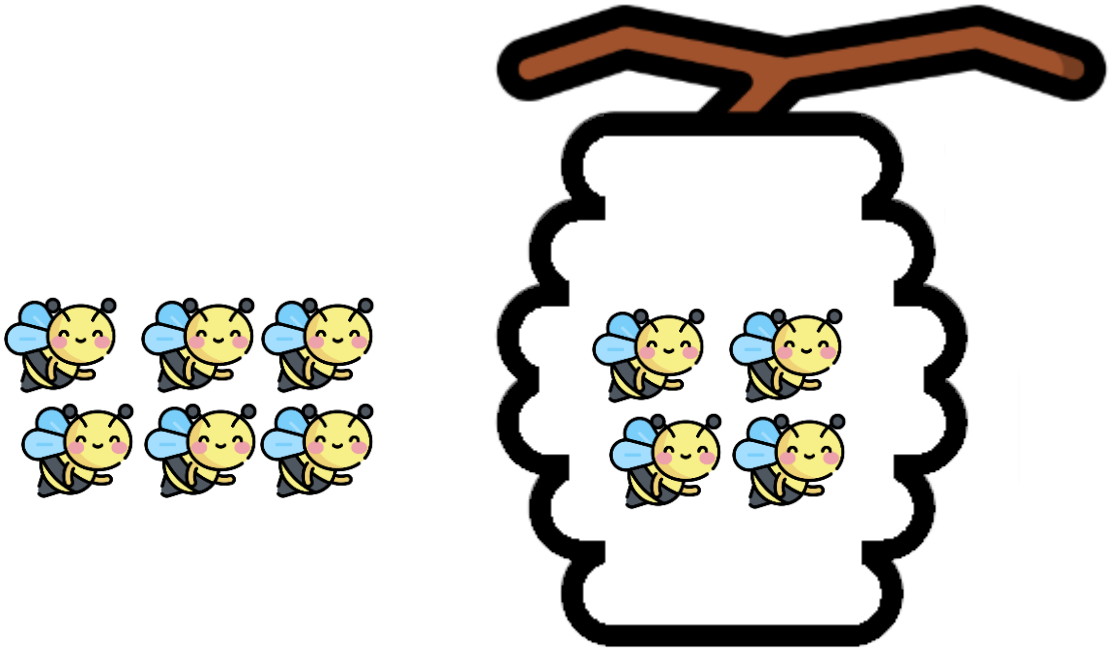

6 + _____ = 10

CM3: Connaitre les compléments à 10

Il y a 10 abeilles en tout. Combien sont dans la ruche ?

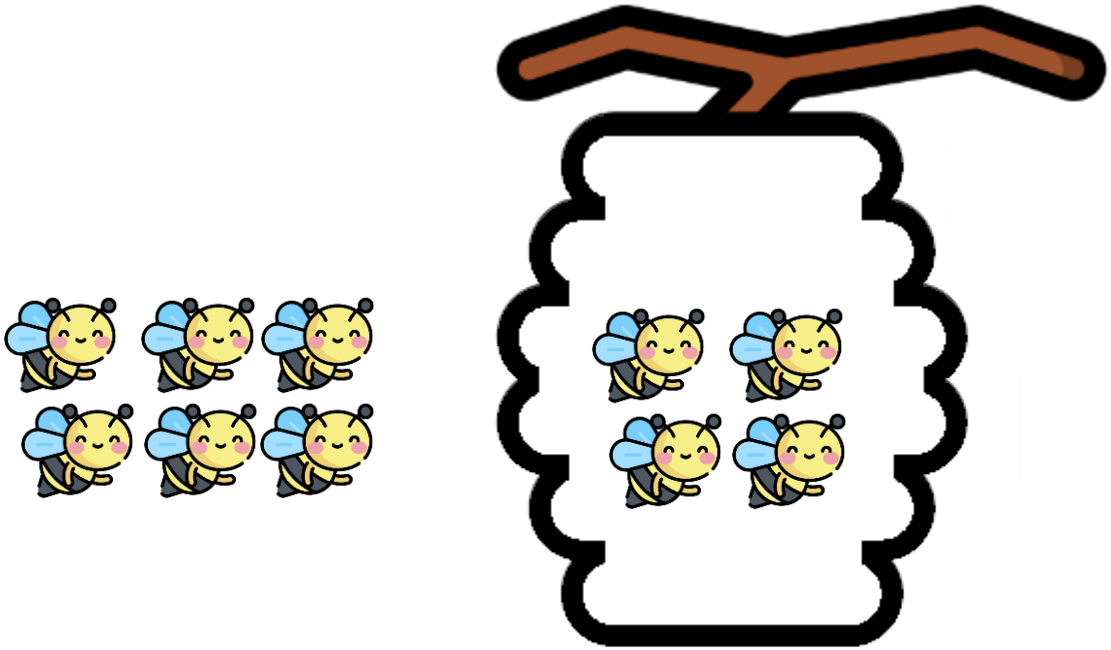

6 + _____ = 10

CM3: Connaitre les compléments à 10

Il y a 10 abeilles en tout. Combien sont dans la ruche ?

6 + _____ = 10

4

CM3: Connaitre les compléments à 10

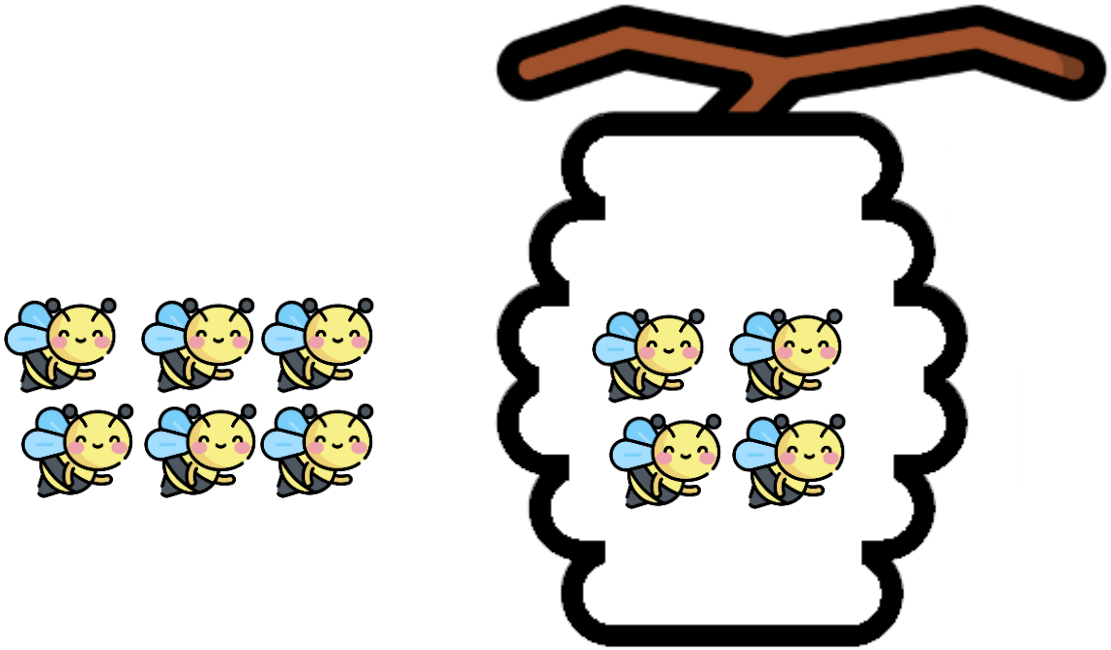

Il y a 10 abeilles en tout. Combien sont dans la ruche ?

6 + 4 = 10

4

CM3: Connaitre les compléments à 10

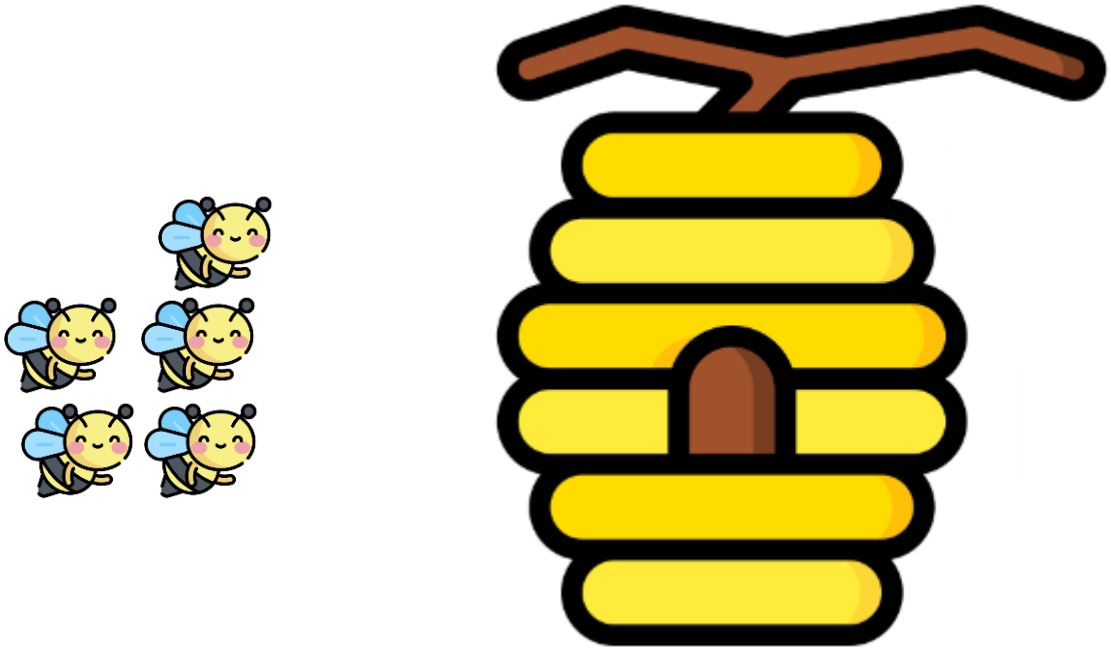

Il y a 10 abeilles en tout. Combien sont dans la ruche ?

5 + _____ = 10

CM3: Connaitre les compléments à 10

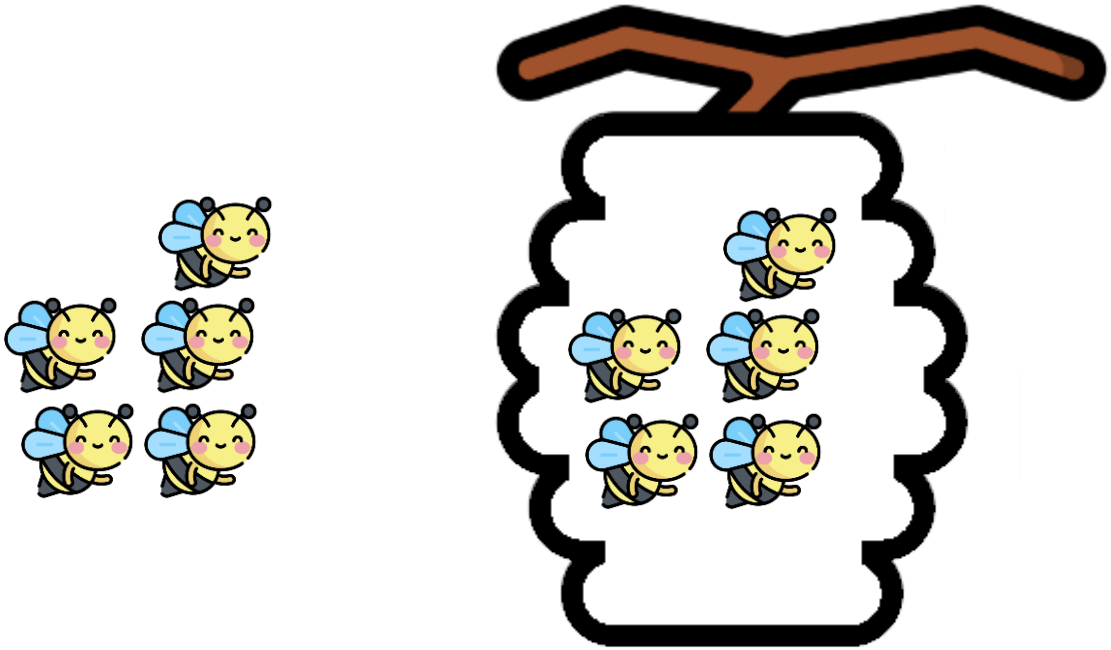

Il y a 10 abeilles en tout. Combien sont dans la ruche ?

5 + _____ = 10

CM3: Connaitre les compléments à 10

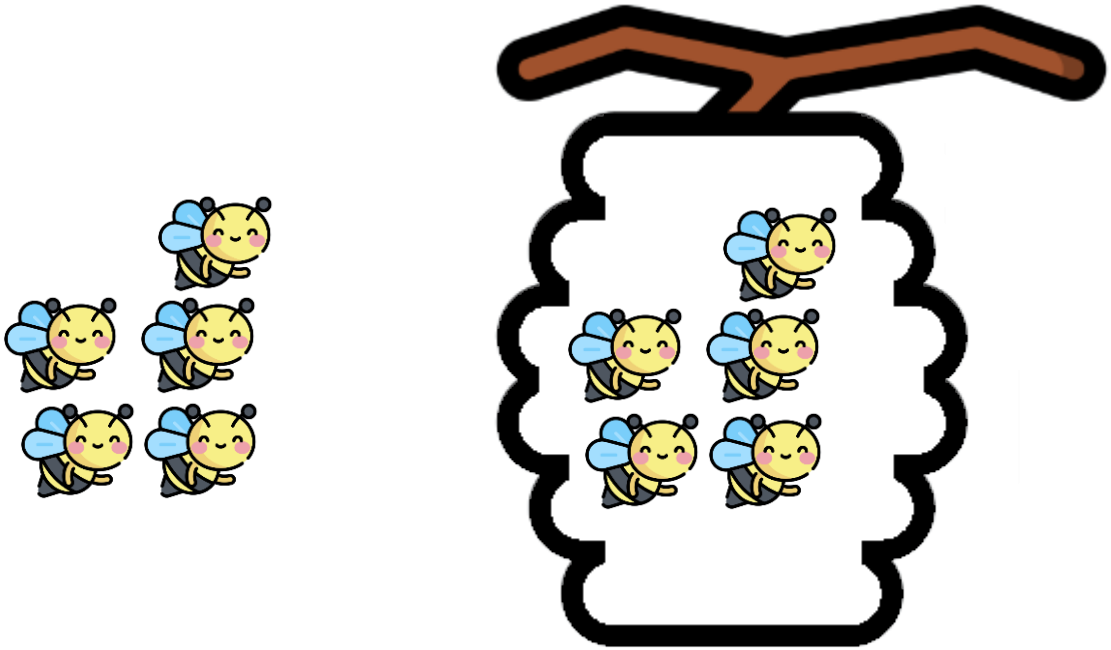

Il y a 10 abeilles en tout. Combien sont dans la ruche ?

5 + _____ = 10

5

CM3: Connaitre les compléments à 10

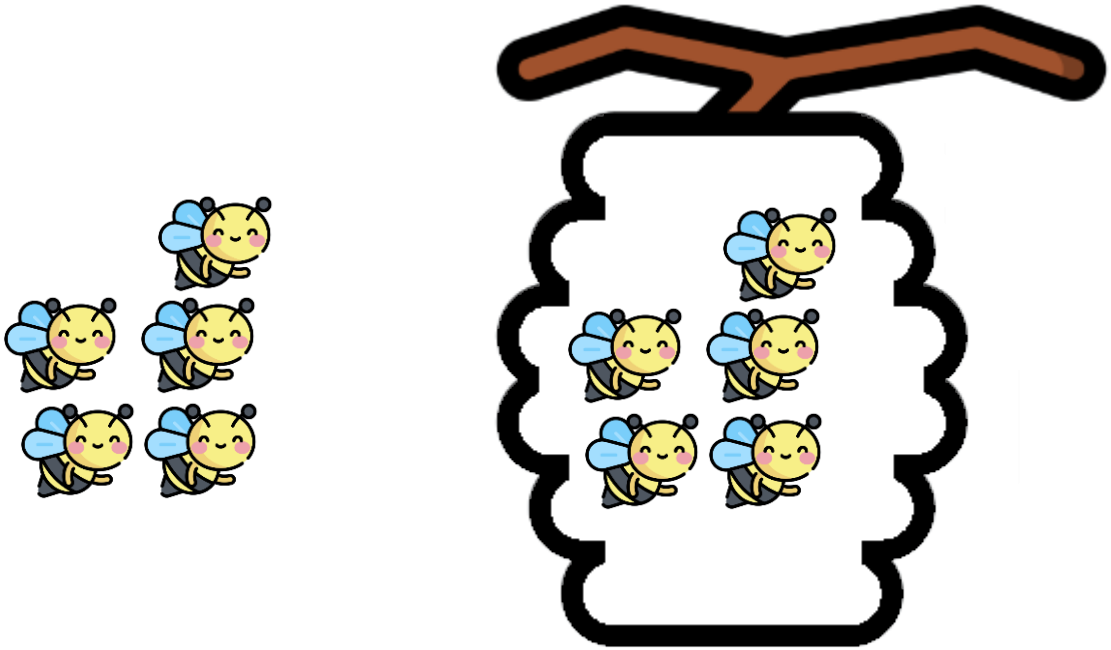

Il y a 10 abeilles en tout. Combien sont dans la ruche ?

5 + 5 = 10

5

CM3: Connaitre les compléments à 10

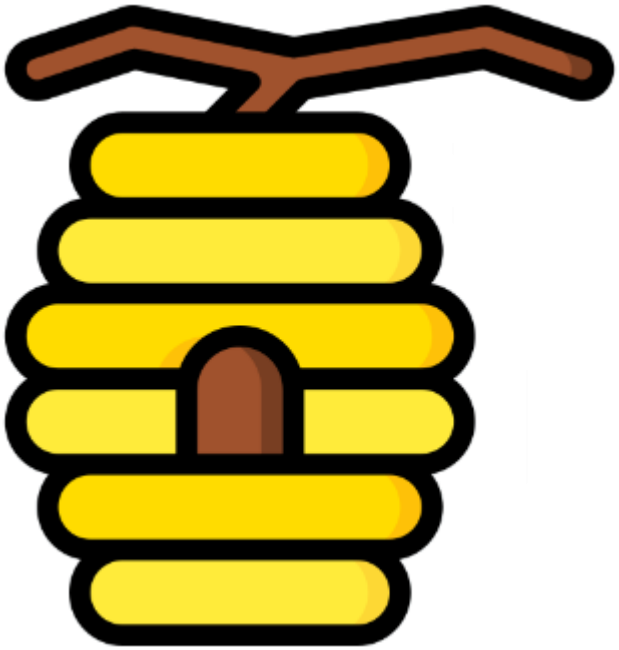

Il y a 10 abeilles en tout. Combien sont dans la ruche ?

0 + _____ = 10

CM3: Connaitre les compléments à 10

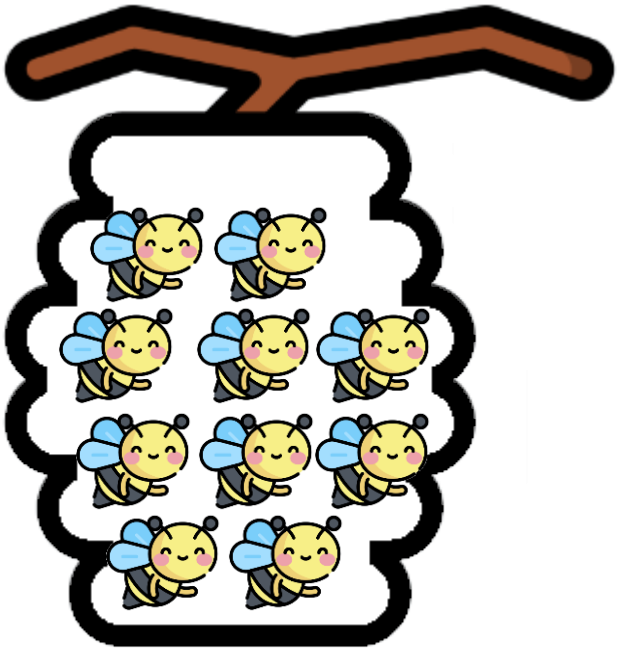

Il y a 10 abeilles en tout. Combien sont dans la ruche ?

0 + _____ = 10

CM3: Connaitre les compléments à 10

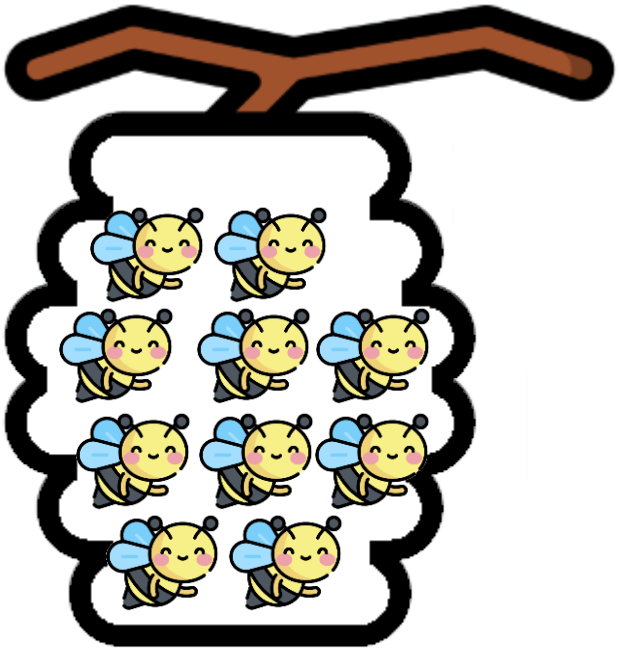

Il y a 10 abeilles en tout. Combien sont dans la ruche ?

0 + _____ = 10

10

CM3: Connaitre les compléments à 10

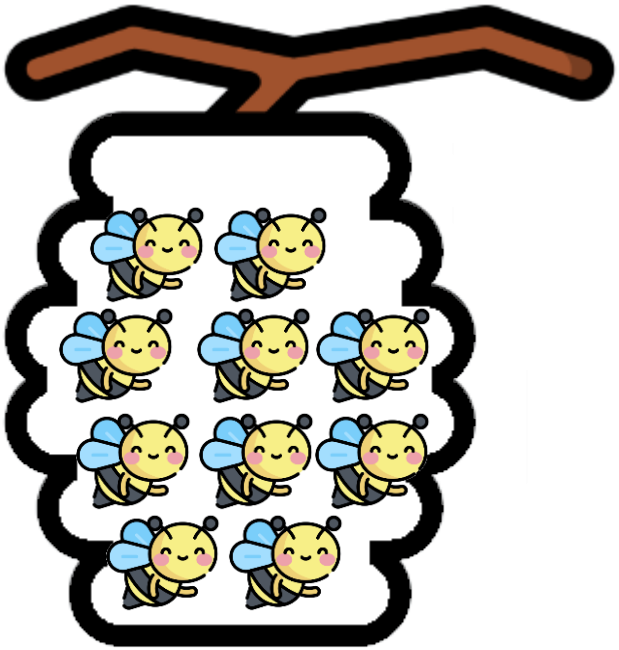

Il y a 10 abeilles en tout. Combien sont dans la ruche ?

0 + 10 = 10

10